CONVERSIÓN DE UNIDADES (MASA)

Nombre completo _____grupo. ___ N.L___.

Instrucciones: Selecciona la respuesta correcta según corresponda, dando click en la flecha que se localiza dentro del rectángulo.

	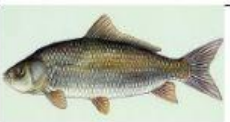	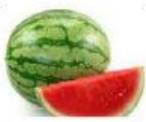	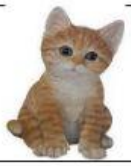	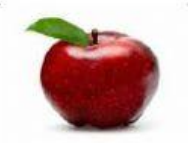
En kg		4		
En Dag			120	
En g	550			
En dg				1500

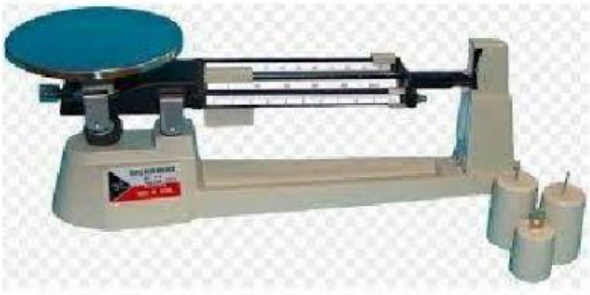

LIVEWORKSHEETS