Docente: Odet Mercedes

CONTEO DE SEGMENTOS

Para saber cuántos segmentos en total tiene una figura, se siguen los sientes pasos:

1-

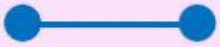

Contar los segmentos que tienen 2 bolitas:

2-

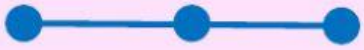

Contar los segmentos que tienen 3 bolitas:

3-

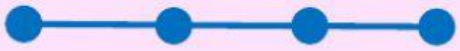

Contar los segmentos que tienen 4 bolitas:

4-

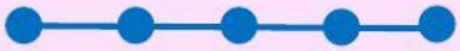

Contar los segmentos que tienen 5 bolitas:

5- Contar los segmentos que tienen 6 bolitas:

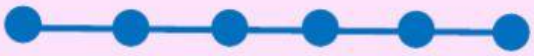

¿Cuántos segmentos tiene la siguiente figura?

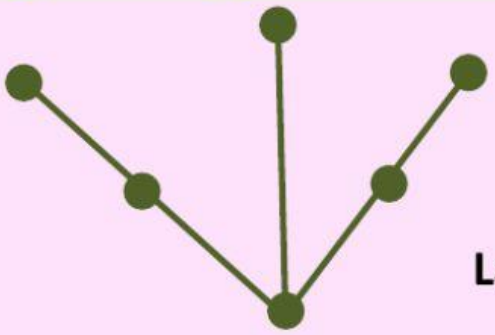

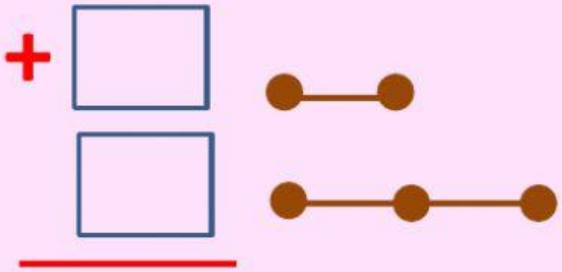

La figura tiene ☐ **segmentos**

LIVEWORKSHEETS

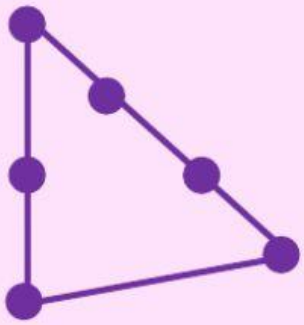

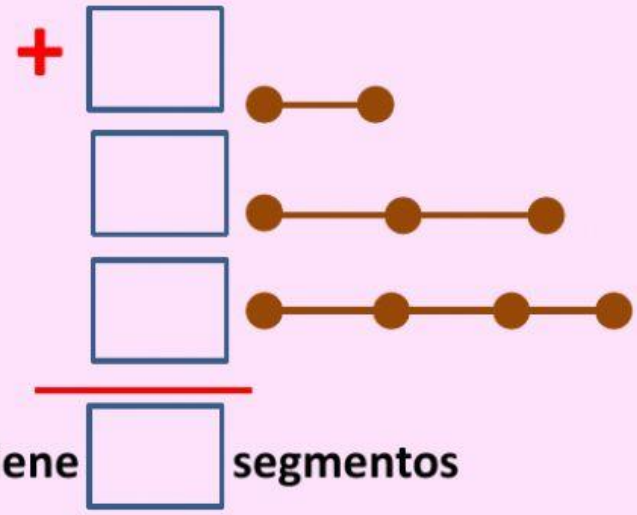

1 ¿Cuántos segmentos tiene la siguiente figura?

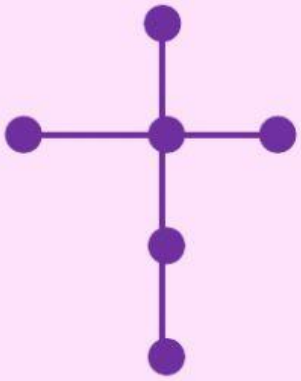

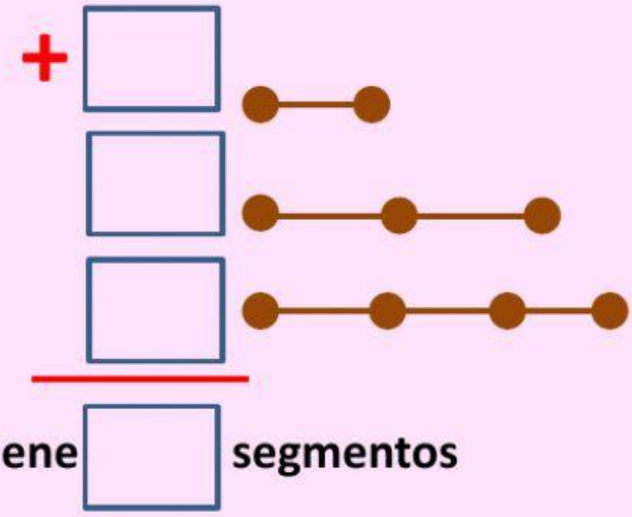

2 ¿Cuántos segmentos tiene la siguiente figura?

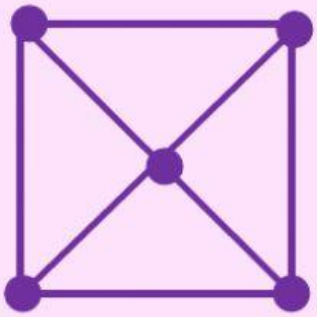

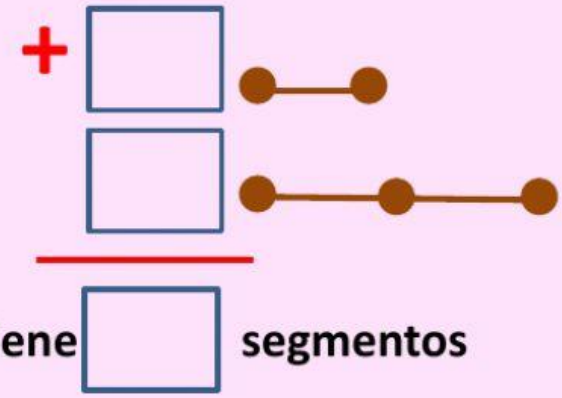

3 ¿Cuántos segmentos tiene la siguiente figura?

LIVEWORKSHEETS

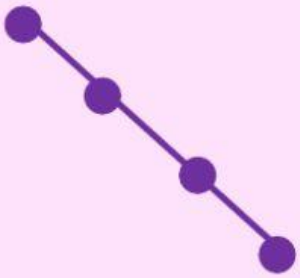

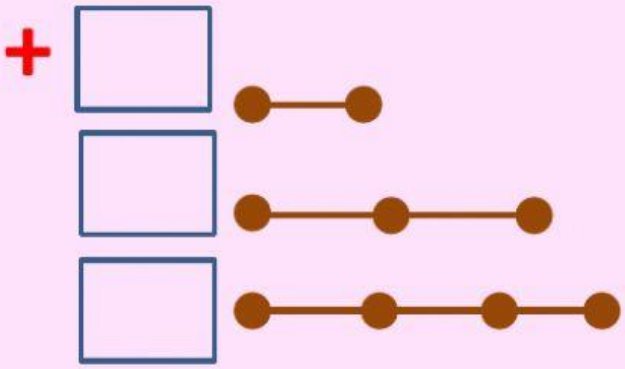

4 ¿Cuántos segmentos tiene la siguiente figura?

La figura tiene ☐ segmentos

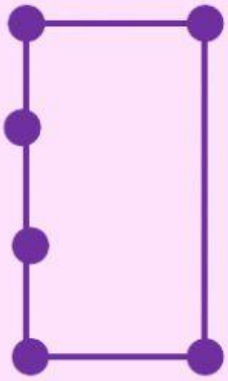

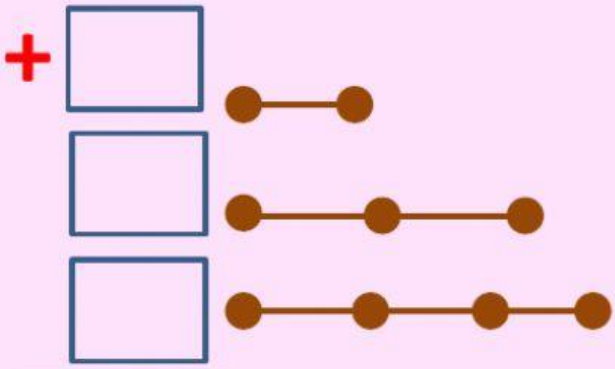

5 ¿Cuántos segmentos tiene la siguiente figura?

La figura tiene ☐ segmentos

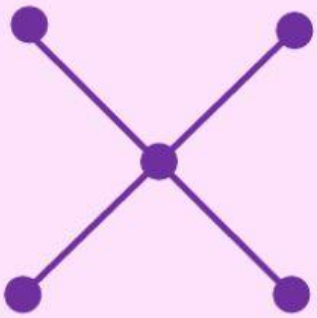

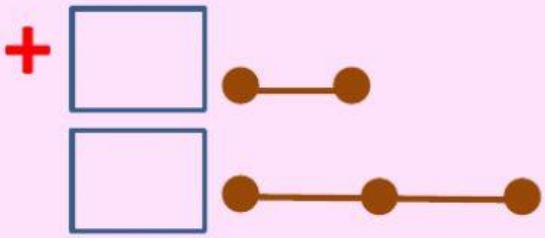

6 ¿Cuántos segmentos tiene la siguiente figura?

La figura tiene ☐ segmentos

LIVEWORKSHEETS

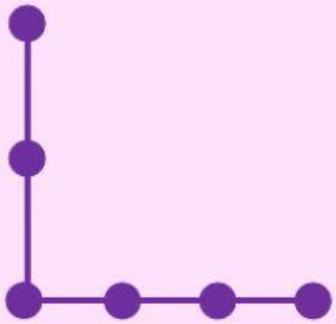

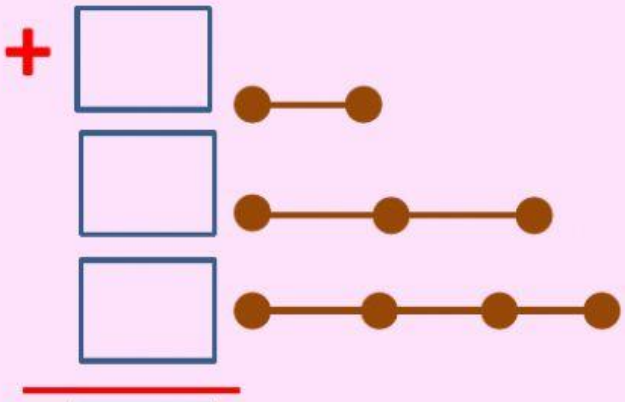

7 ¿Cuántos segmentos tiene la siguiente figura?

La figura tiene ☐ segmentos

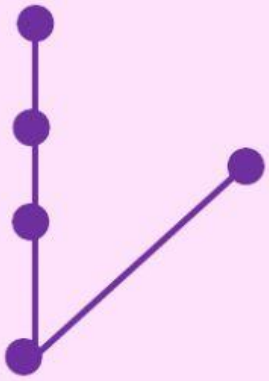

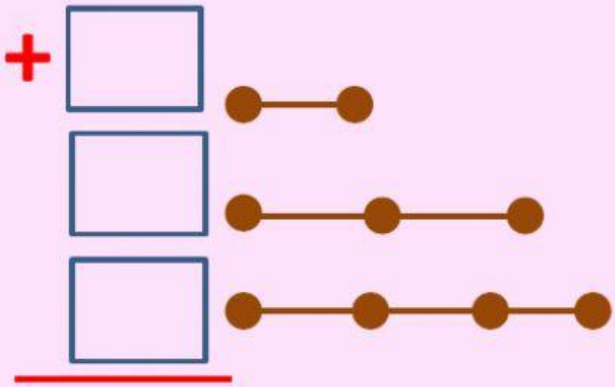

8 ¿Cuántos segmentos tiene la siguiente figura?

La figura tiene ☐ segmentos

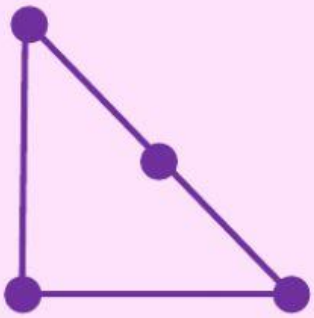

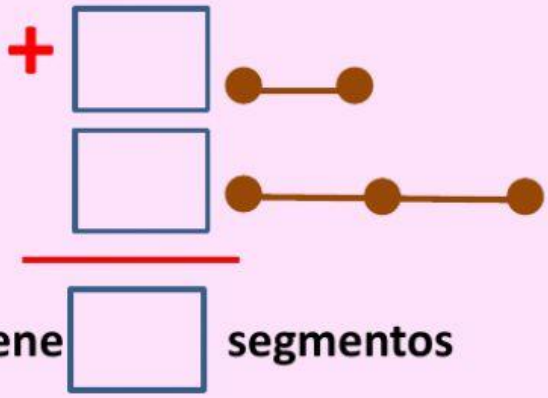

9 ¿Cuántos segmentos tiene la siguiente figura?

La figura tiene ☐ segmentos

LIVEWORKSHEETS