Nombre: _____

Fecha: _____

Materia: Matemáticas

Tema: Números Cardinales Representados con base 10

A. Escribe el número que muestra cada conjunto.

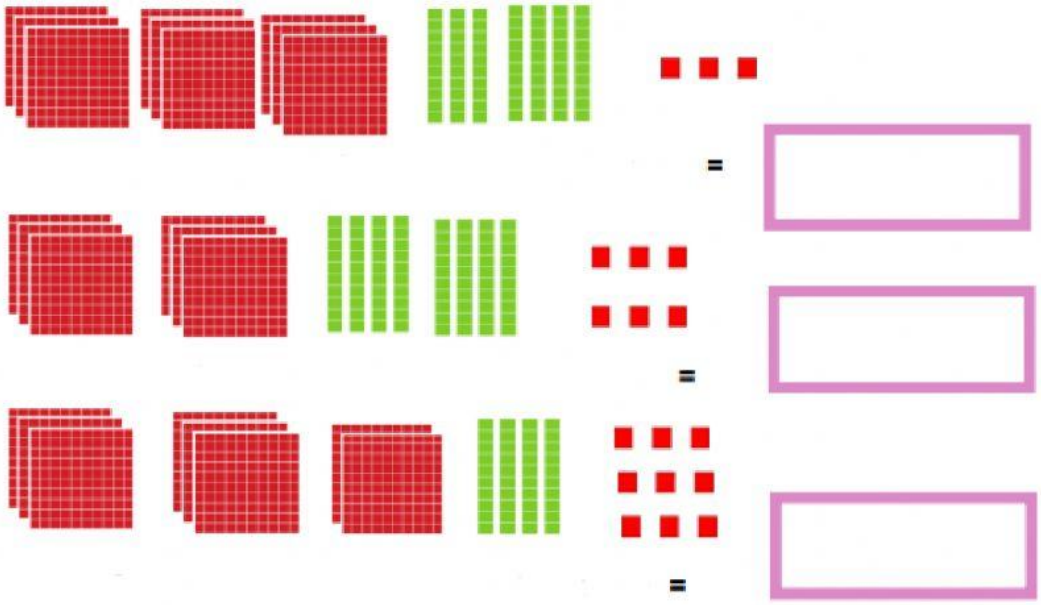

B. Cuenta y escribe los números que se forman en cada conjunto.

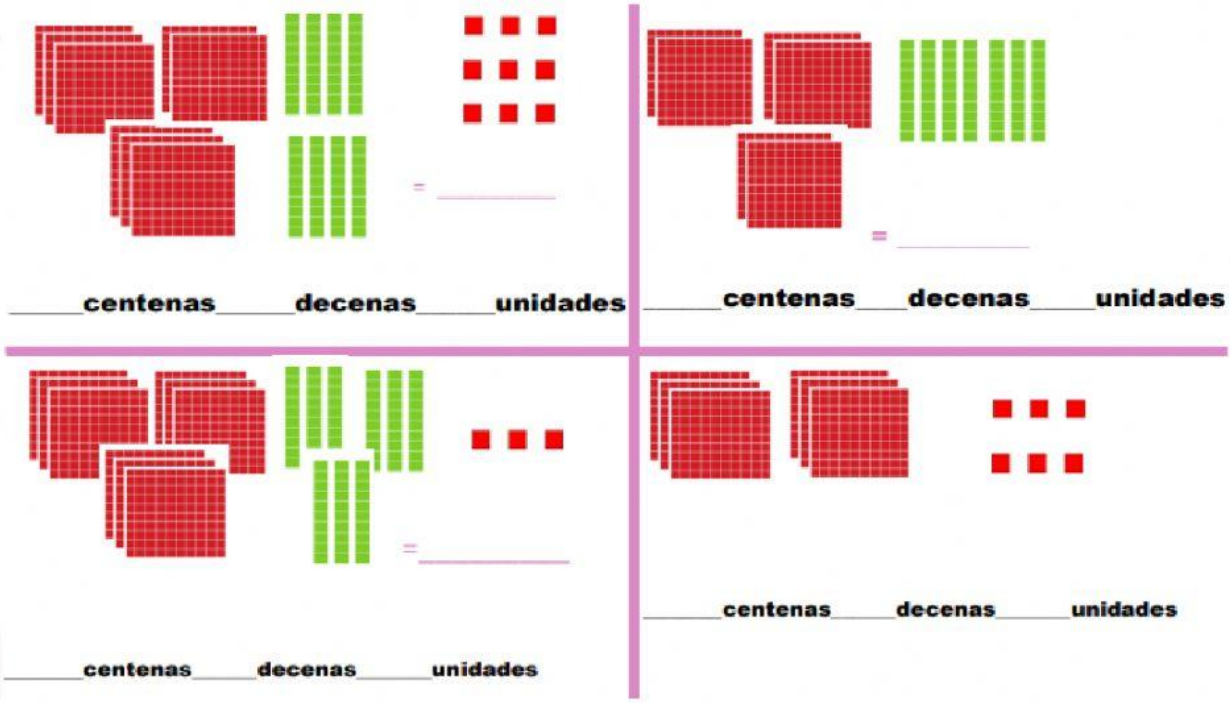

LIVEWORKSHEETS