	LICEO SANTA PAULA MATEMÁTICAS GRADO TERCERO	DOCENTE: LAURA CALDERÓN
		FECHA: 29 DE SEPTIEMBRE DEL 2021
		TEMA: FRACCIONES

NOMBRE: _____

ACTIVIDIDAD

Completa la siguiente tabla:

PUNTO	FRACCIÓN	REPRESENTACIÓN	NUMERADOR	DENOMINADOR
1	$\frac{3}{8}$			
2			1	3
3		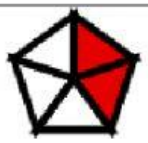		
4		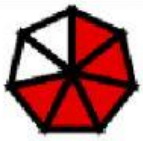		
5			5	6
6	$\frac{4}{10}$			
7	$\frac{1}{2}$			
8	$\frac{9}{11}$			
9		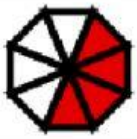		

LIVEWORKSHEETS

10		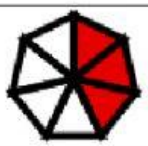		
11			10	20
12			11	12
13	$\frac{8}{9}$			
14	$\frac{2}{4}$			
15	$\frac{6}{7}$			

LIVEWORKSHEETS