


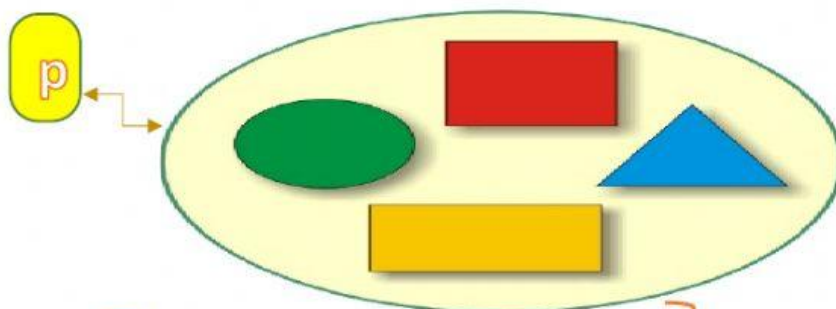
Determina los siguientes conjuntos por comprensión



A= { }




S= { }



P= { }

Determina los siguientes conjuntos por extensión



F = { }



V = { }



M = { }