



LEMBAR KERJA PESERTA DIDIK

TEMA 3
SUBTEMA 2
PEMBELAJARAN 3



PETUNJUK PEMBELAJARAN

Berdoalah sebelum mengerjakan tugas!

Tulislah nama pada kolom yang tersedia

Simaklah video pembelajaran yang ada dalam LKPD

Kerjakan soal dengan penuh tanggung jawab

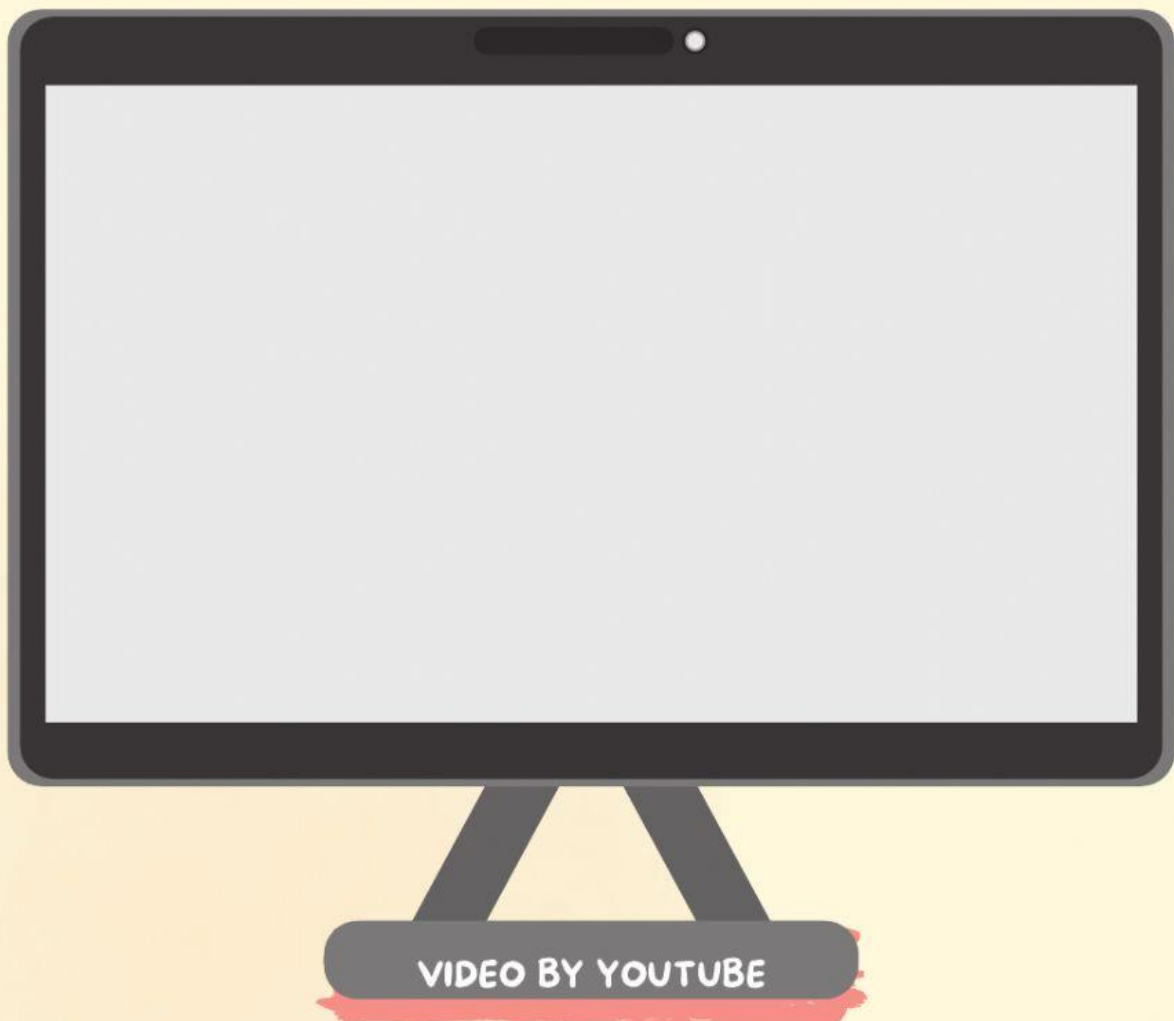
Tekan FINISH jika sudah selesai mengerjakan soal!

Good Luck!




Nama Siswa

**Simak Video
Pembelajaran
dibawah ini !**



ILMU PENGETAHUAN ALAM

A. Pindahkan nama bagian pada kotak di bawah ke tempat yang sesuai dengan gambar burung berikut!



MATA

EKOR

SAYAP

CAKAR

PARUH

B. Tariklah garis antara bagian hewan dengan fungsinya yang sesuai!

PARUH

Untuk mencengkeram mangsa dan bertengger di dahan pohon

SAYAP

Untuk mengambil makanan

EKOR

Untuk melihat

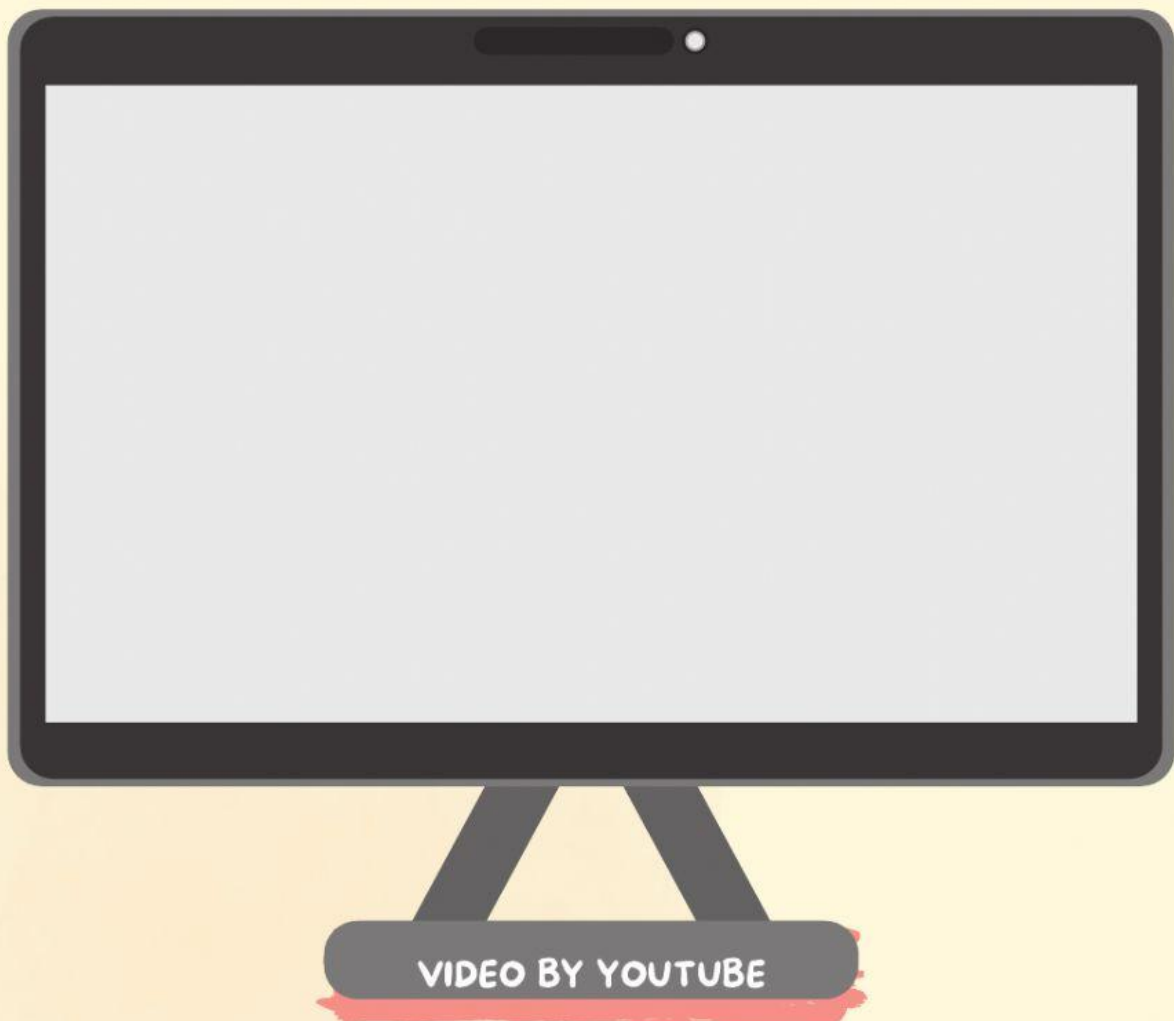
CAKAR

Untuk mengatur pergerakan saat terbang

MATA

Untuk terbang

**Simak Video
Pembelajaran
dibawah ini !**



BAHASA INDONESIA

Pilihlah pertanyaan yang sesuai dengan gambar-gambar berikut!

