Desafío nivel dos

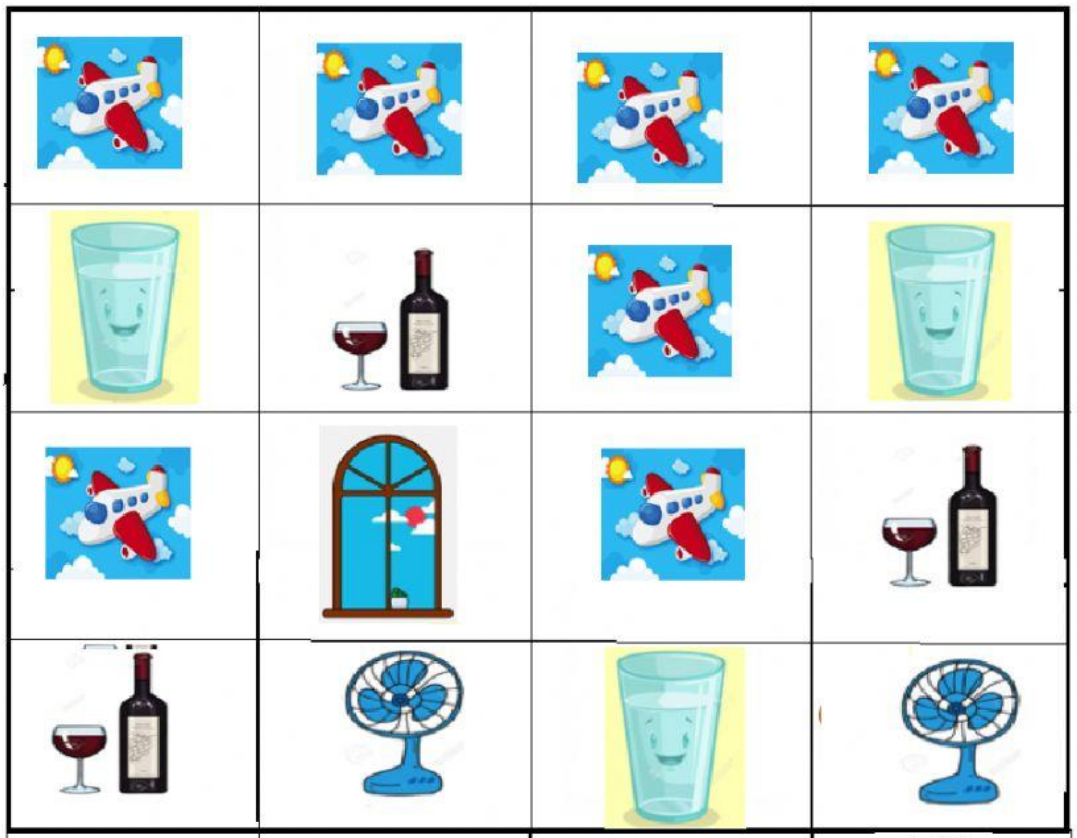

Las imágenes de la cuadricula representan un número del 3 a 7, descúbrelo sabiendo que la suma de cada columna es el indicado.

3, 4, 5, 6, 7

17	21	13	19

LIVEWORKSHEETS