NOME:

# SUBTRAÇÕES

EM CADA QUADRO HÁ UM NÚMERO QUE DEVE SER SUBTRAÍDO DOS DEMAIS.
OBSERVE BEM O NÚMERO E FAÇA AS SUBTRAÇÕES:

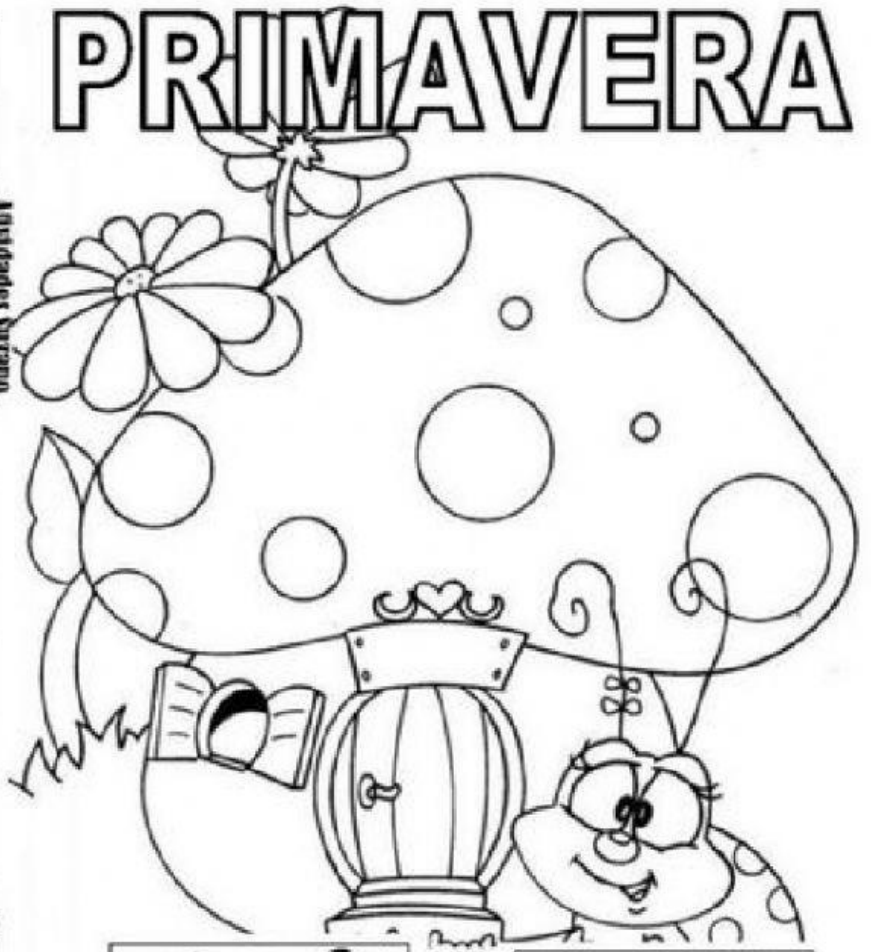

| - 4 | |
|---|---|
| 10 | |
| 8 | |
| 5 | |
| 4 | |

| - 2 | |
|---|---|
| 9 | |
| 6 | |
| 5 | |
| 4 | |

| - 5 | |
|---|---|
| 3 | |
| 8 | |
| 6 | |
| 4 | |

10

| - 3 | |
|---|---|
| 7 | |
| 10 | |
| 8 | |
| 5 | |

| - 1 | |
|---|---|
| 9 | |
| 8 | |
| 7 | |
| 4 | |

LIVEWORKSHEETS