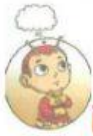

¡A pensar!

Hoy klofky se encontró con Daniel decidieron ir de compras a un vivero.

- Mira los precios de cada producto.
- Calcula cuánto pagó cada uno de los chicos y arrastra el dibujo en el producto que compró.

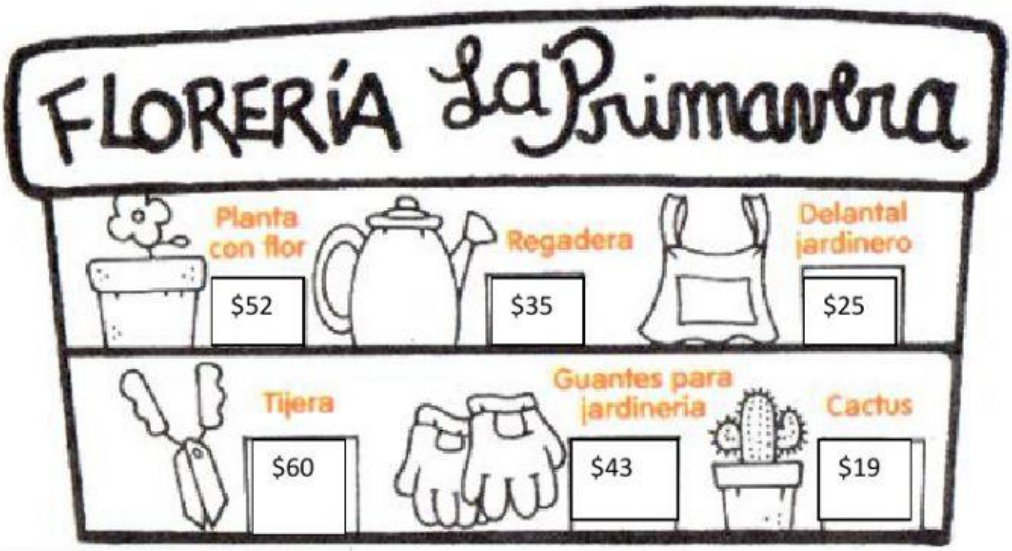

LIVEWORKSHEETS

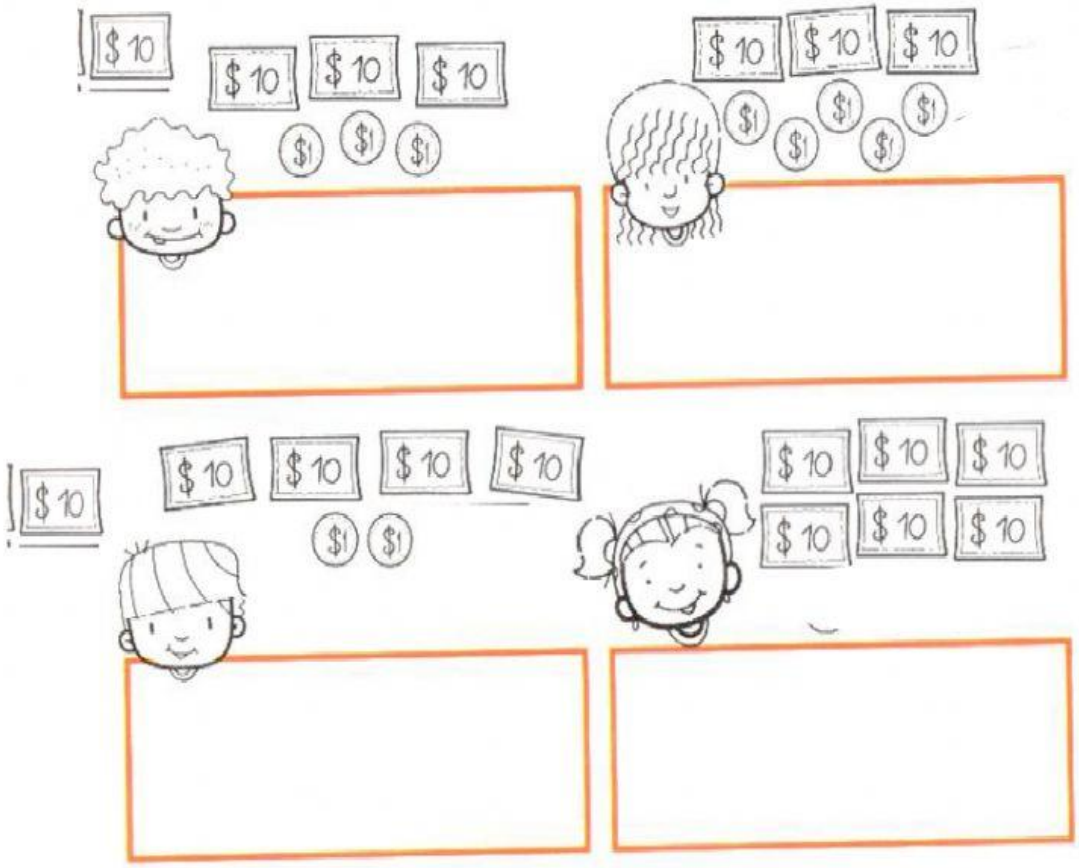

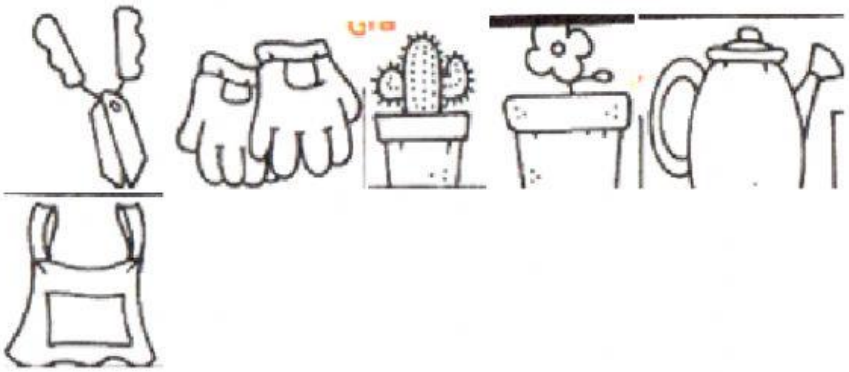

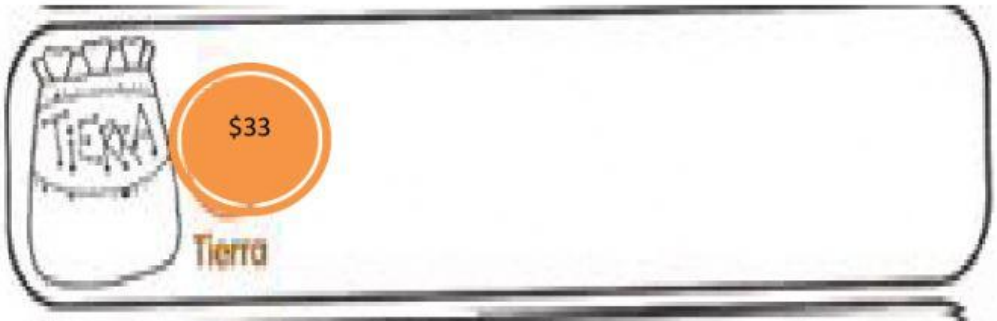

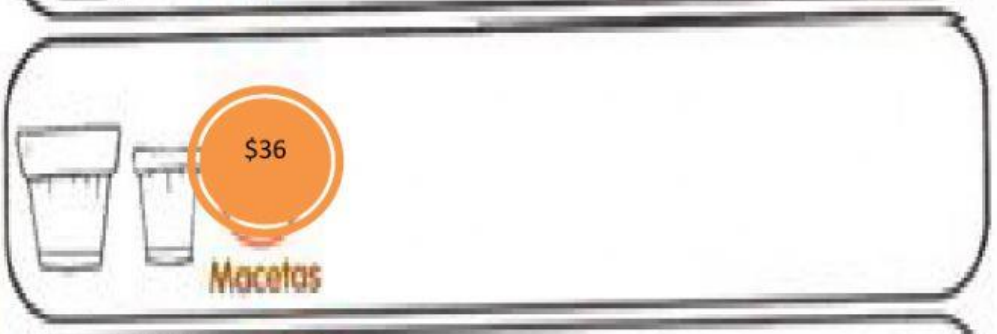

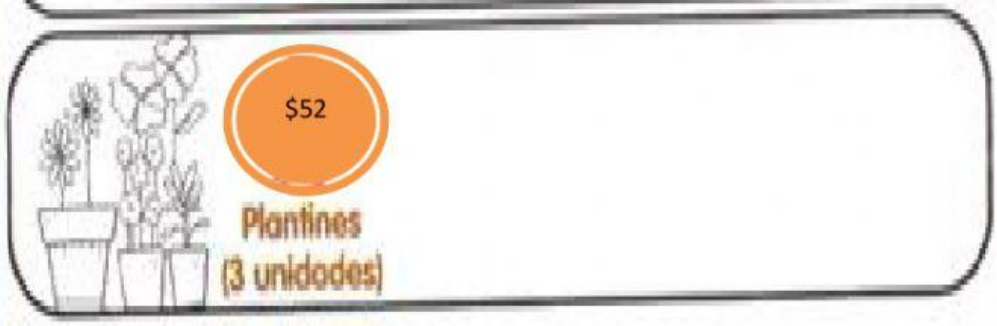

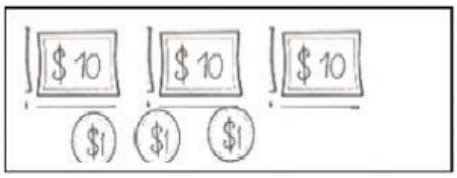

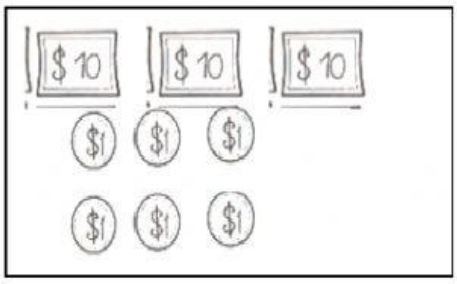

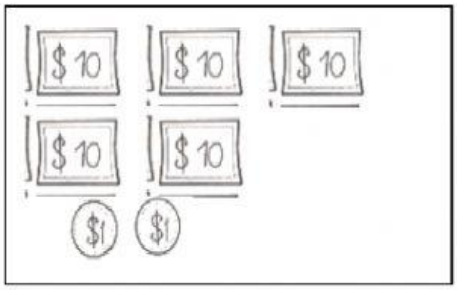

- Coloco la cantidad de billetes y monedas en el casillero que corresponde, para pagar en los siguientes productos:

LIVEWORKSHEETS

LIVEWORKSHEETS