CIENCIAS NATURALES – PRIMER PERÍODO

1.

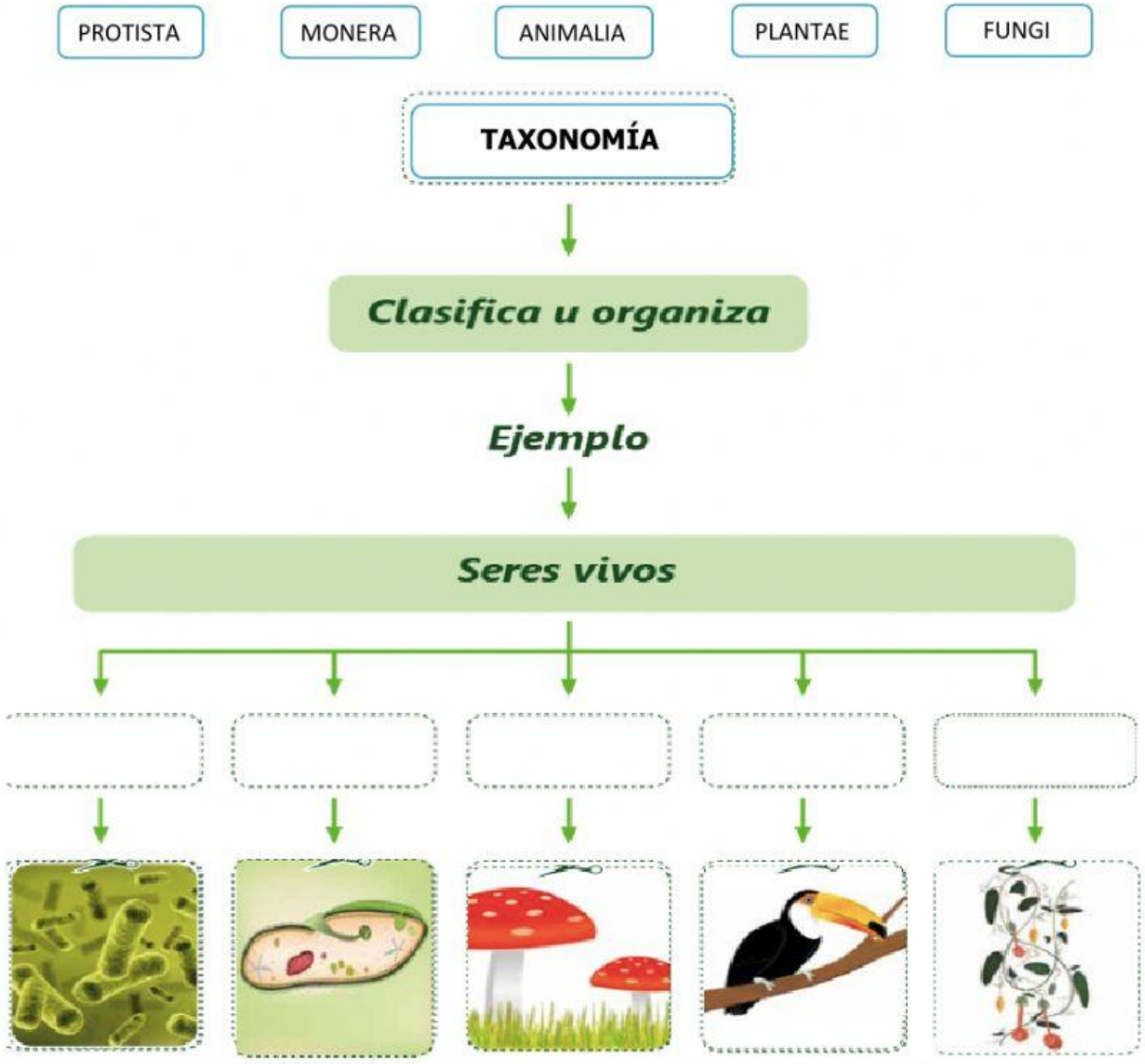

Todos los seres vivos pueden clasificarse en 5 reinos. Arrastra el reino correcto de acuerdo a la imagen.

2.

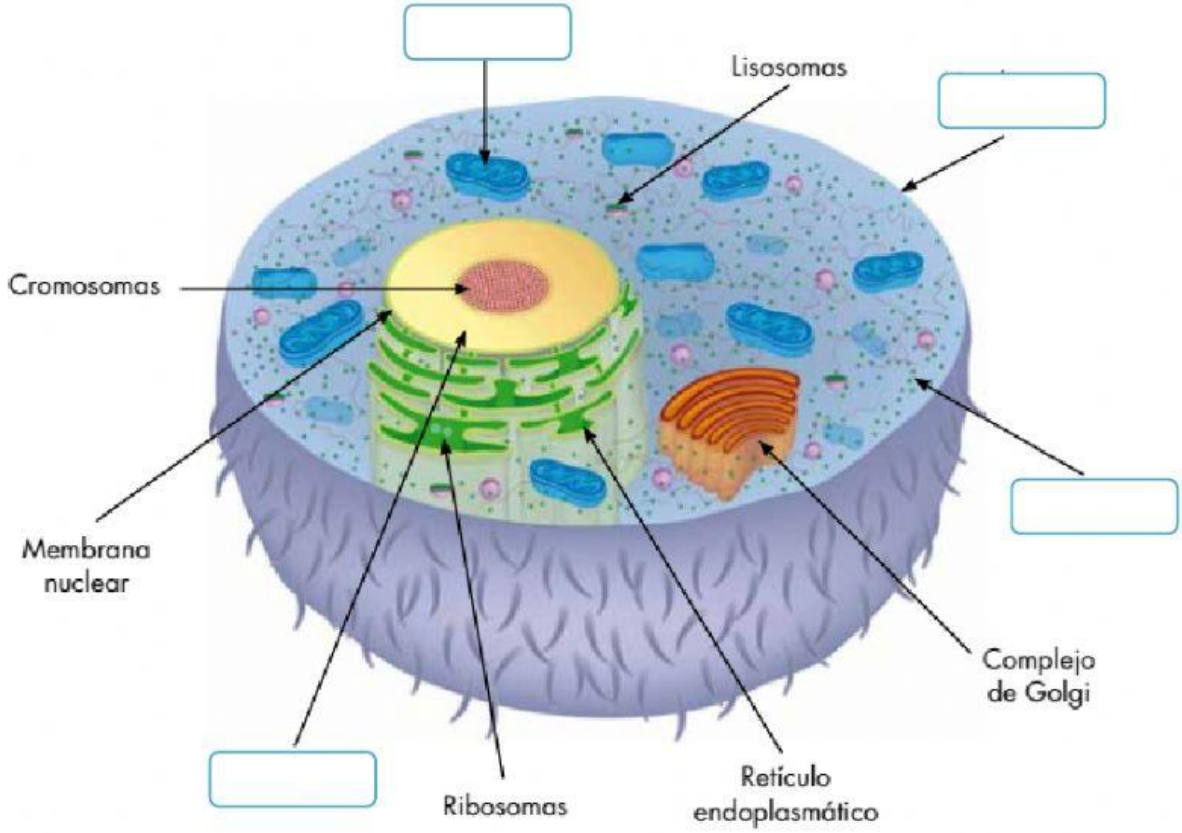

Selecciona el nombre correspondiente de las 4 partes solicitadas de la célula animal.

LIVEWORKSHEETS

3.

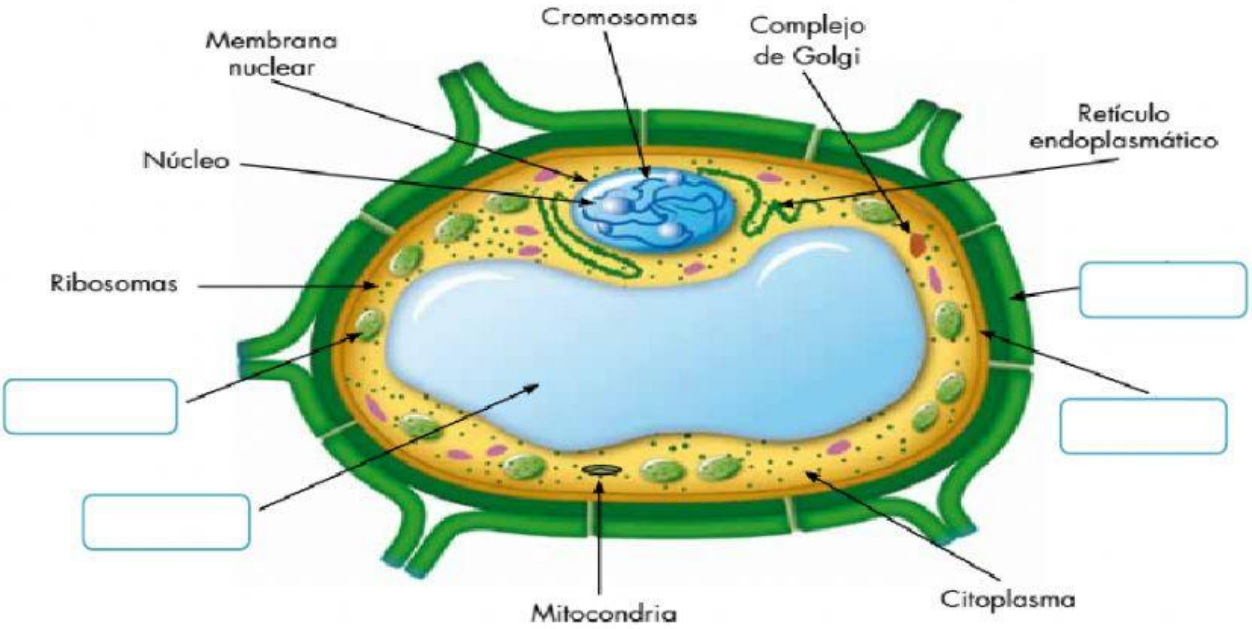

Selecciona el nombre correspondiente de las 4 partes solicitadas de la Célula Vegetal.

LIVEWORKSHEETS

4.

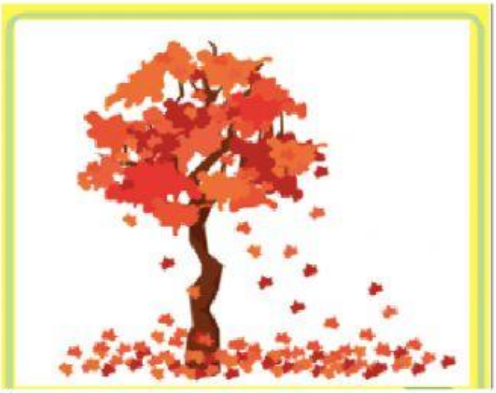

Dependiendo de la interacción entre los objetos, las fuerzas pueden ser "De contacto" o "A distancia". Observa la imagen y señala la respuesta correcta.

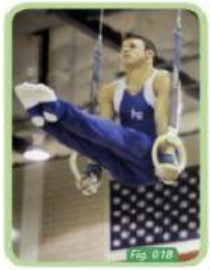

Fuerza
De contacto____ A distancia ____

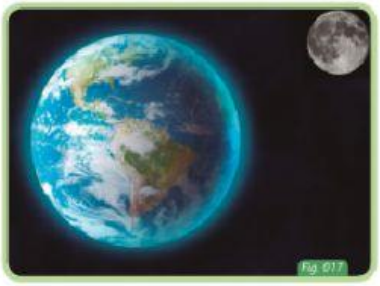

Fuerza:
De contacto ____ ***A distancia*** ____

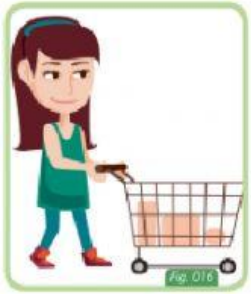

Fuerza:
De contacto ____ ***A distancia*** ____

Fuerza:
De contacto ____ ***A distancia*** ____

5.

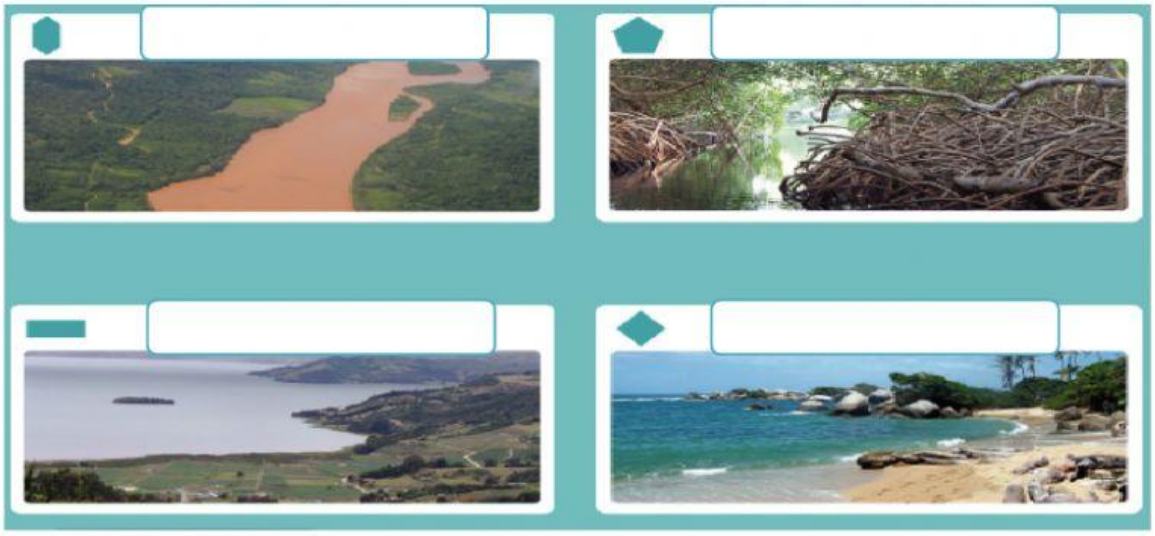

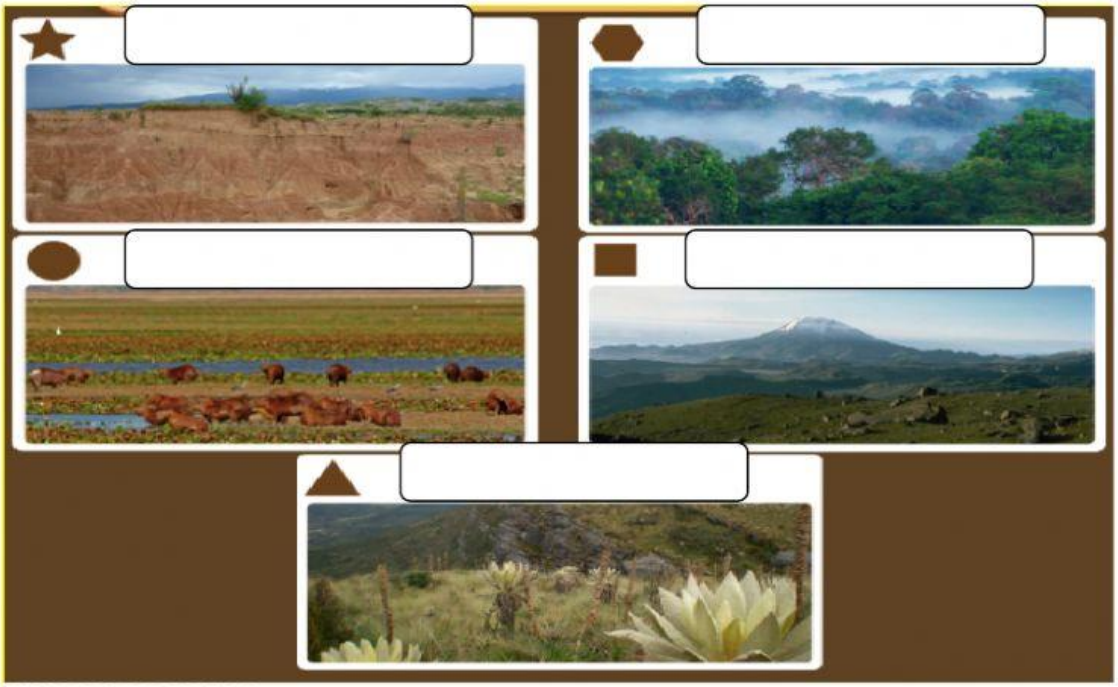

Los Ecosistemas se agrupan en terrestres y acuáticos. Arrastra el nombre del ecosistema correcto de acuerdo a la imagen.

LIVEWORKSHEETS

Selva	Mar	Desierto
Lagos y Lagunas	Río	Nevado
Manglar	Llanura	Páramo

FIN DE LA PRUEBA.

DA CLIC EN TERMINADO.
LUEGO ESCRIBE EL NOMBRE COMPLETO DEL ESTUDIANTE. DA CLIC EN ENVIAR.

LIVEWORKSHEETS