LOS ESCALONES DE TAQUILES

1.

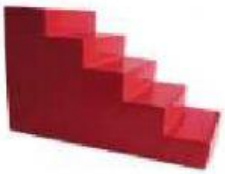

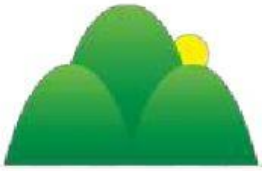

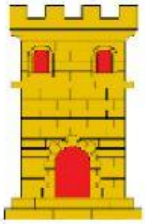

¿Cuál de estas figuras son escalones?

2.

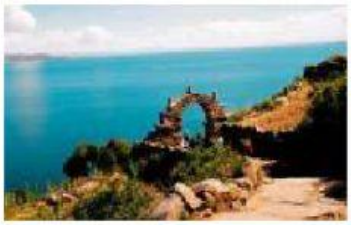

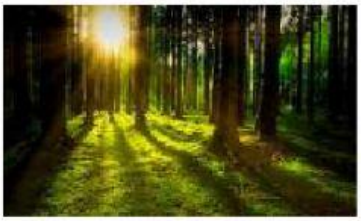

¿Qué es Taquiles una ISLA o un Bosque?

3.

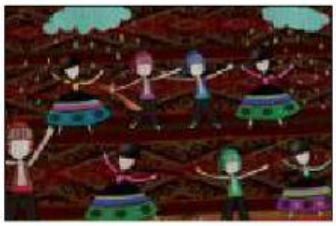

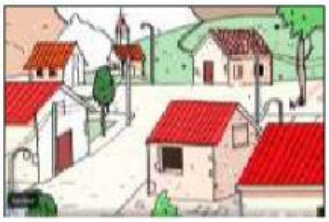

¿Qué hacen los moradores de la Isla de Taquiles cuando llueve?

4.

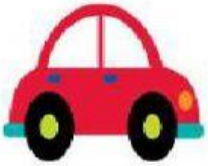

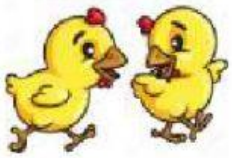

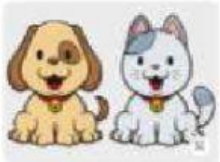

¿Qué no hay en Taquiles?

LIVEWORKSHEETS

5.

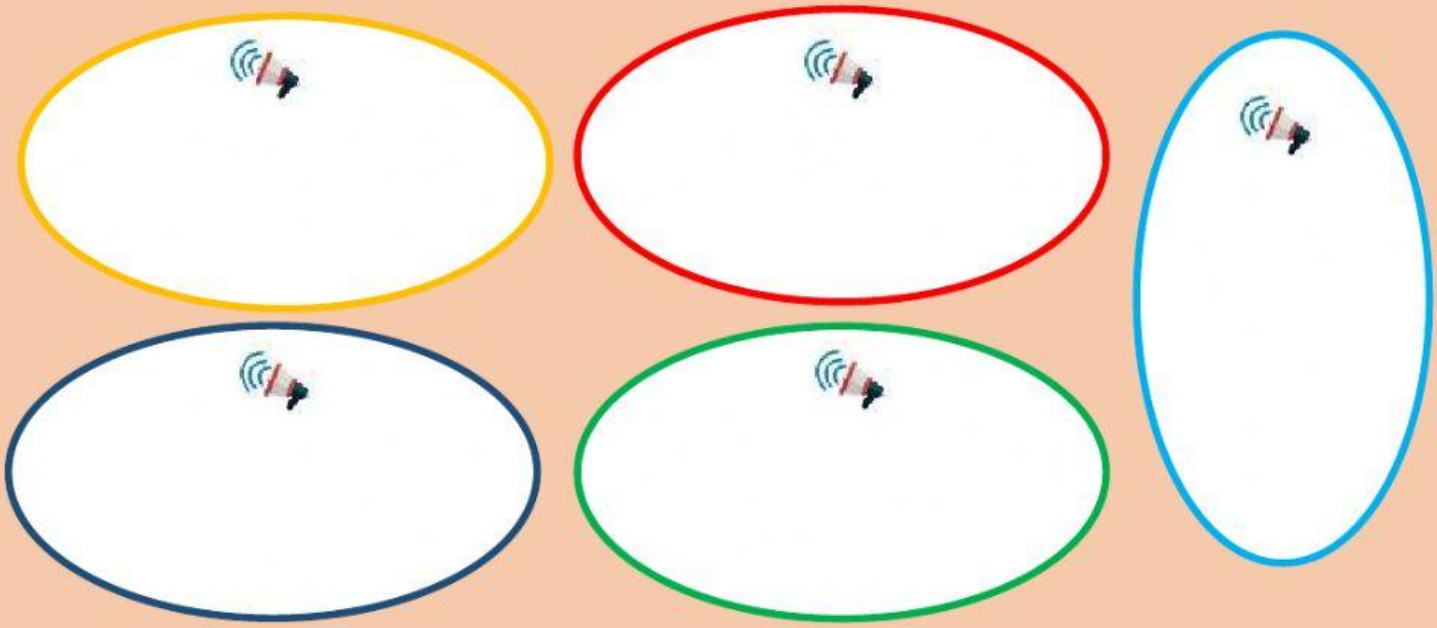

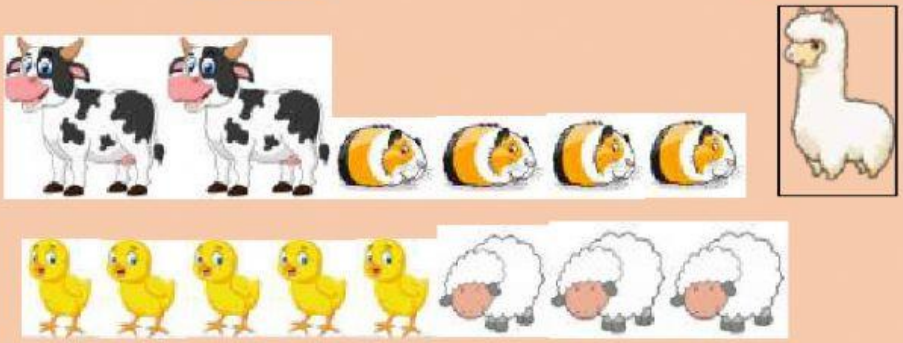

Forma conjuntos con los animales de Taquiles

6-

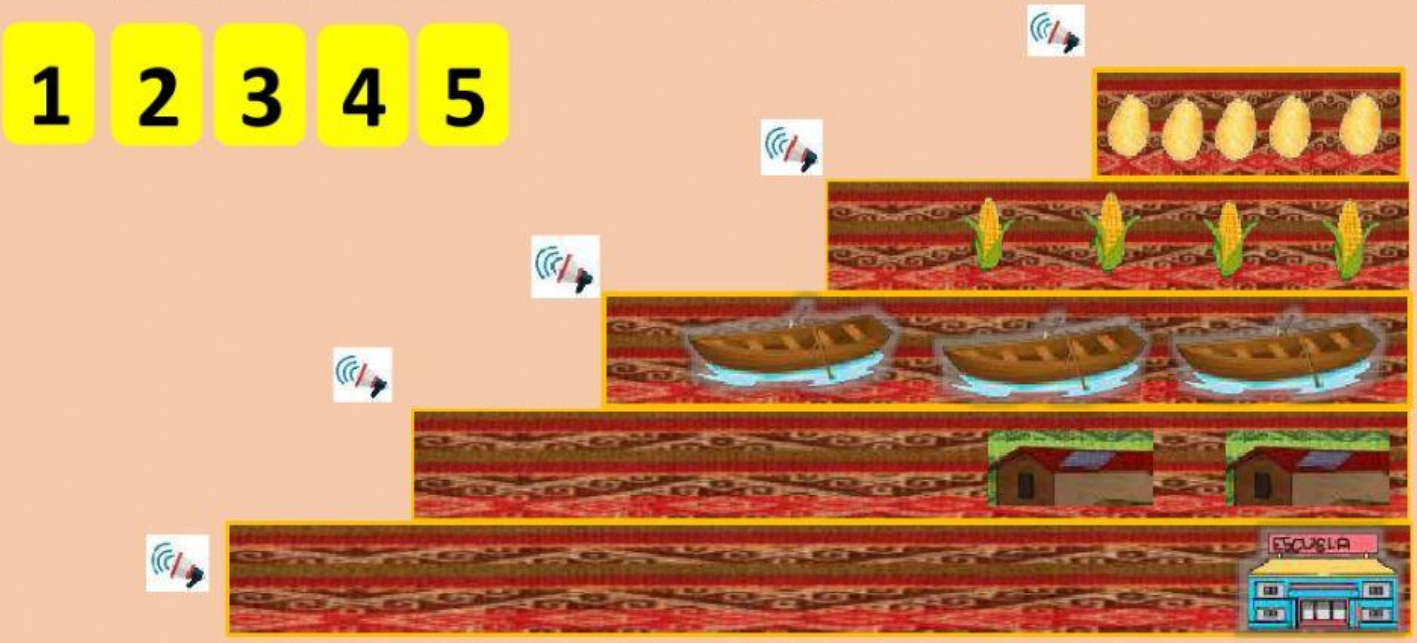

Completa colocando los carteles de los números en cada escalón según las cantidades

LIVEWORKSHEETS