ESCUELA REPÚBLICA DE CROACIA
PUNTA ARENAS

IGUALDAD Y DESIGUALDAD

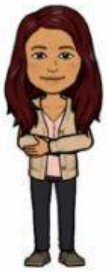

1.-Escribe la cantidad de elementos en cada caso y luego pincha el signo =, <, > según corresponda:

a.

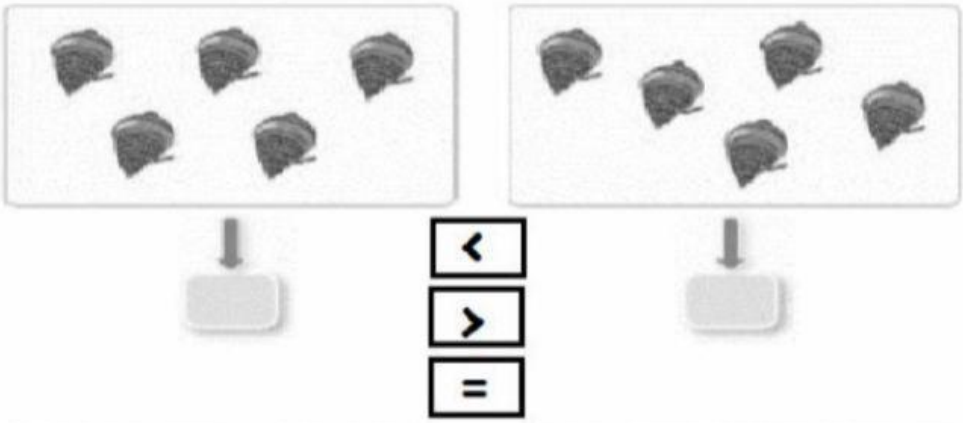

b.

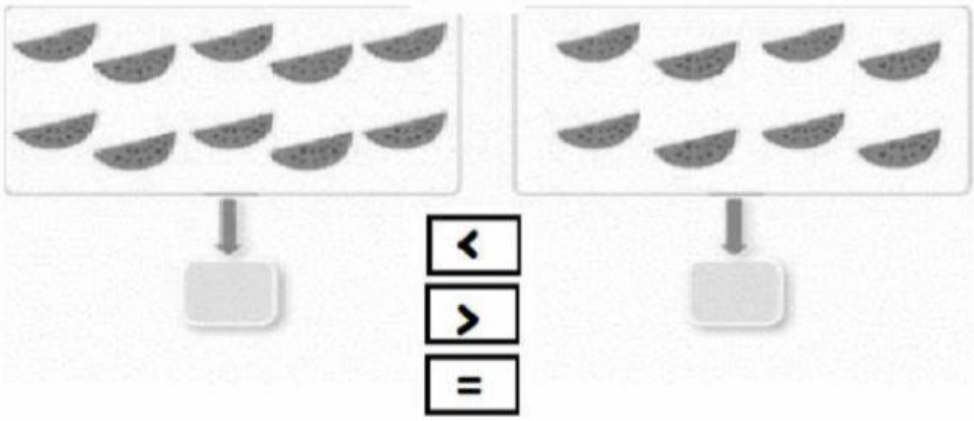

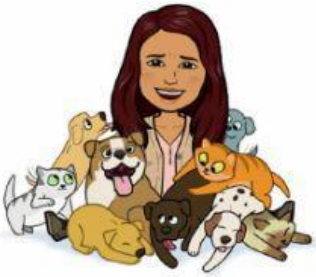

LIVEWORKSHEETS

2.- Identifica si es igualdad o desigualdad. Pincha.

a.

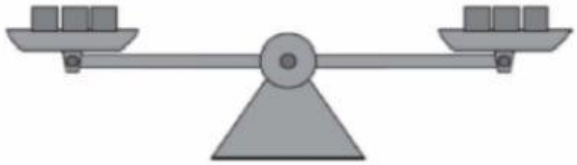

igualdad desigualdad

b.

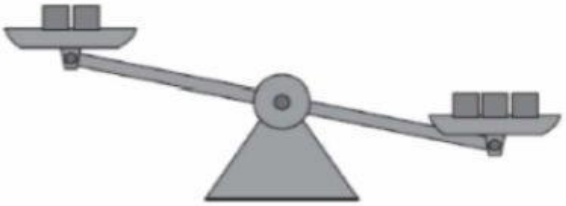

igualdad desigualdad

c.

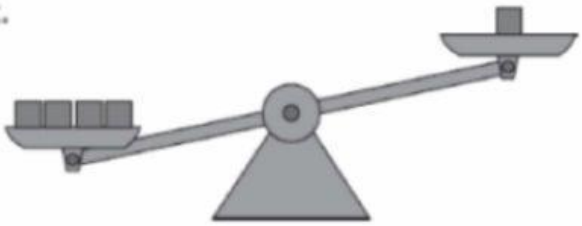

igualdad desigualdad

d.

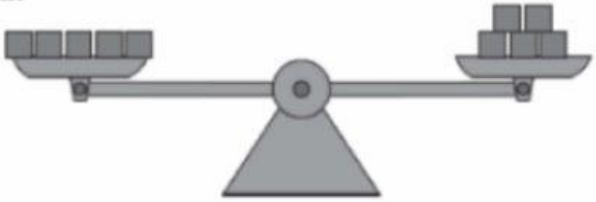

igualdad desigualdad

e.

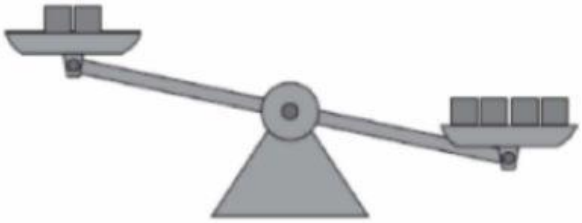

igualdad desigualdad

f.

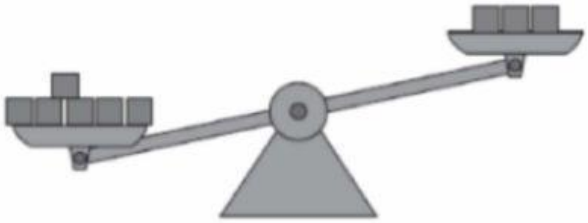

igualdad desigualdad

LIVEWORKSHEETS

3.- Escribe la cantidad de elementos y luego compara con los signos =, < o >.

a.

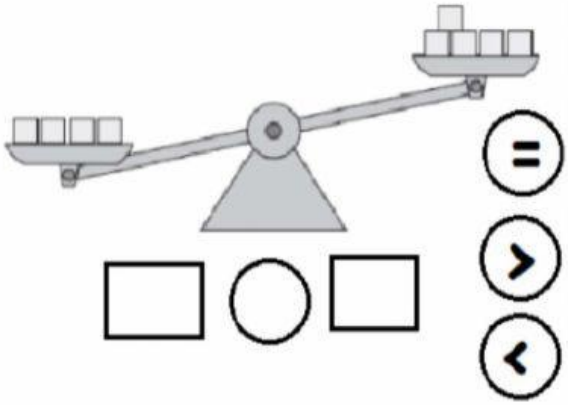

b.

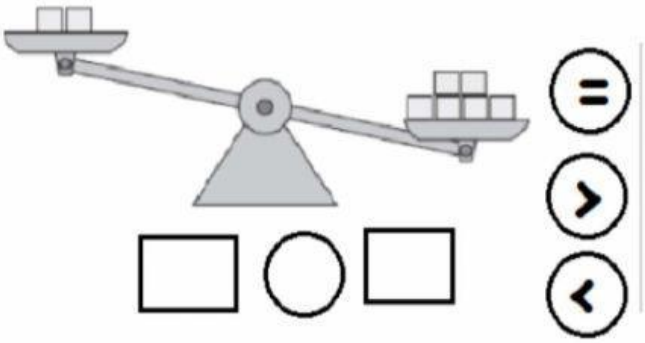

c.

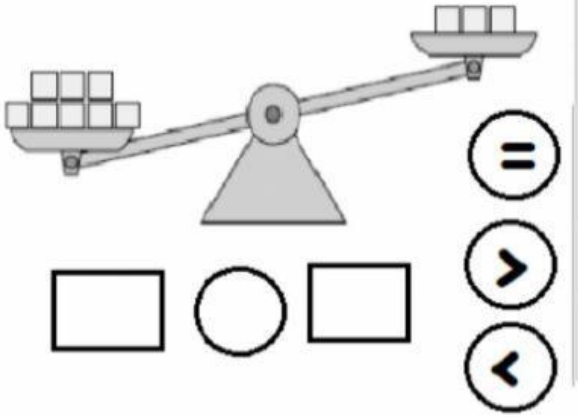

d.

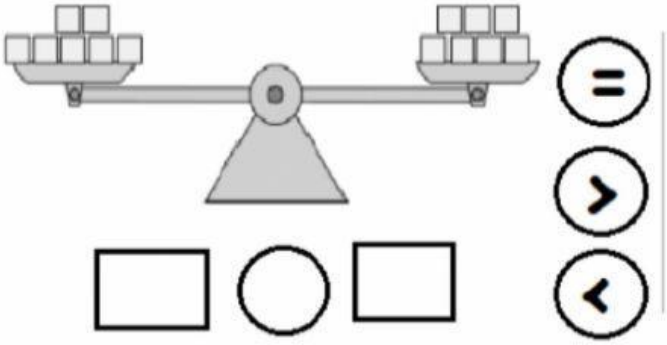

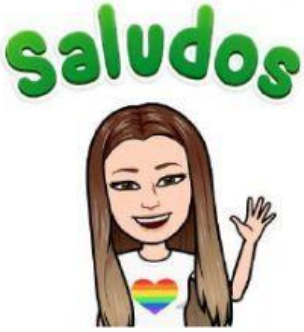

LIVEWORKSHEETS

4.- Escribe un número para que se cumpla la igualdad o desigualdad:

a.

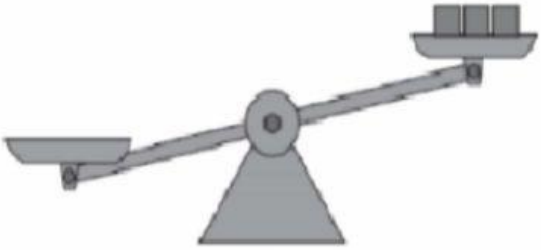

_____ > 3

b.

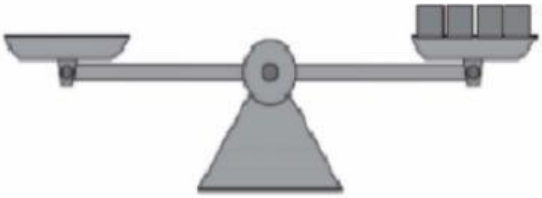

_____ = _____

c.

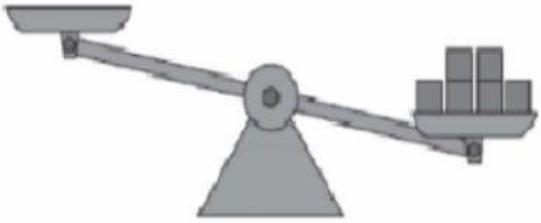

_____ < 6

d.

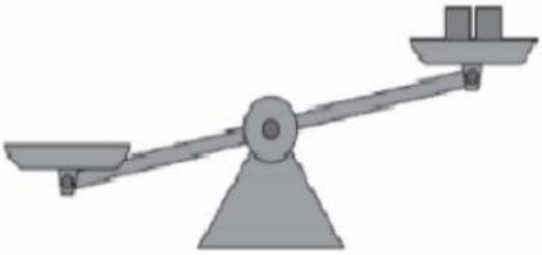

_____ > 2

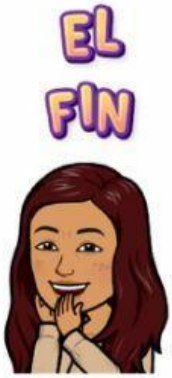

LIVEWORKSHEETS