LICEO EL ROSAL

LICEO EL ROSAL

EVALUACIÓN DE GEOMETRÍA

GRADO TERCERO – III PERIODO

1.

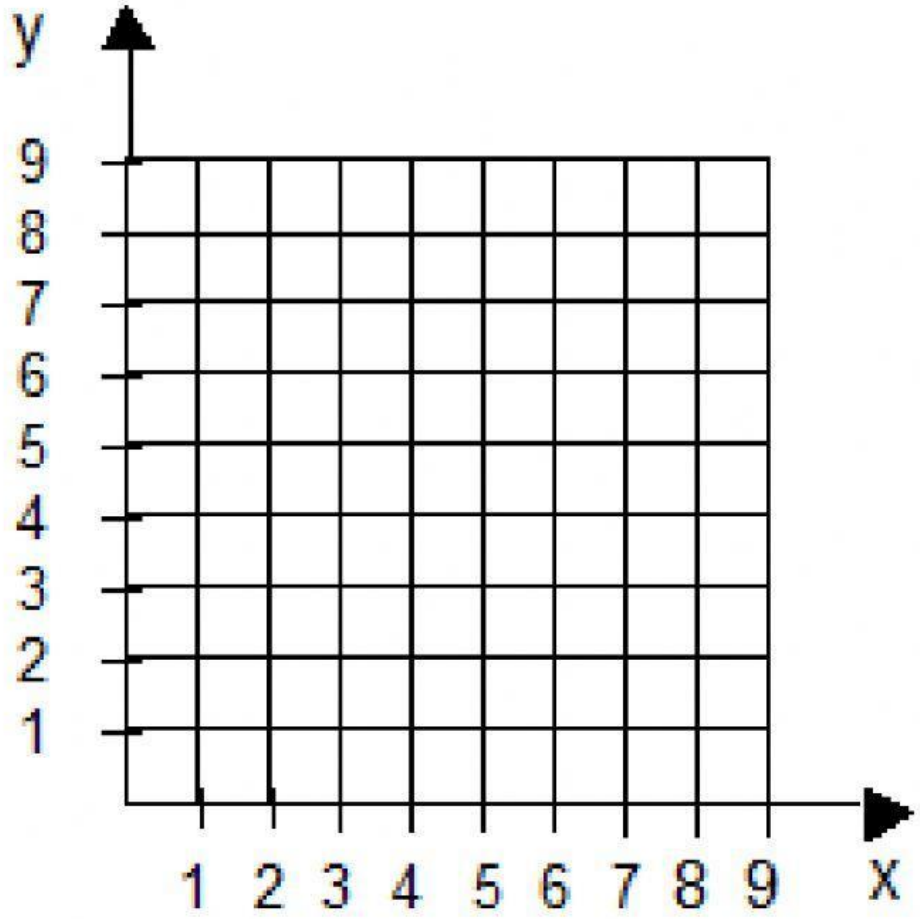

Ubica los siguientes objetos en las coordenadas dadas:

▲ = (8,2)

● = (8,5)

♥ = (6,4)

★ = (4,9)

☀ = (5,3)

☾ = (2,5)

☺ = (9,7)

☁ = (1,9)

LIVEWORKSHEETS