Nombre Curso

Geometría

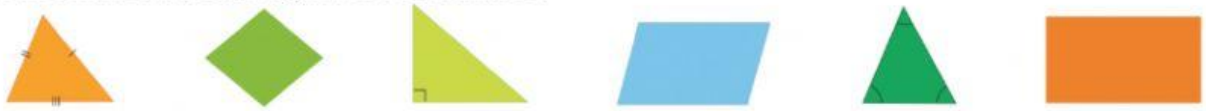

Une con flechas cada figura con su nombre.

Romboide Acutángulo Rectángulo Triángulo escaleno Rombo Triángulo rectángulo

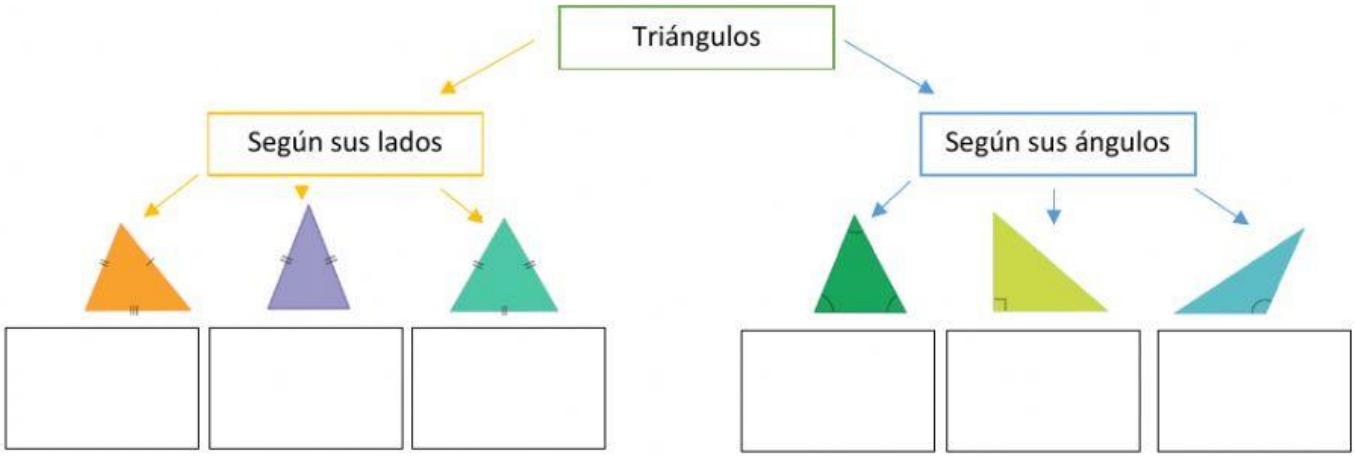

Completa la clasificación.

Rellena la tabla de cuadriláteros:

	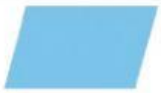	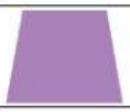	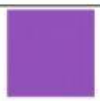	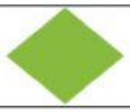	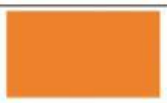
Nombre					
¿Paralelogramo?					
Características					

LIVEWORKSHEETS