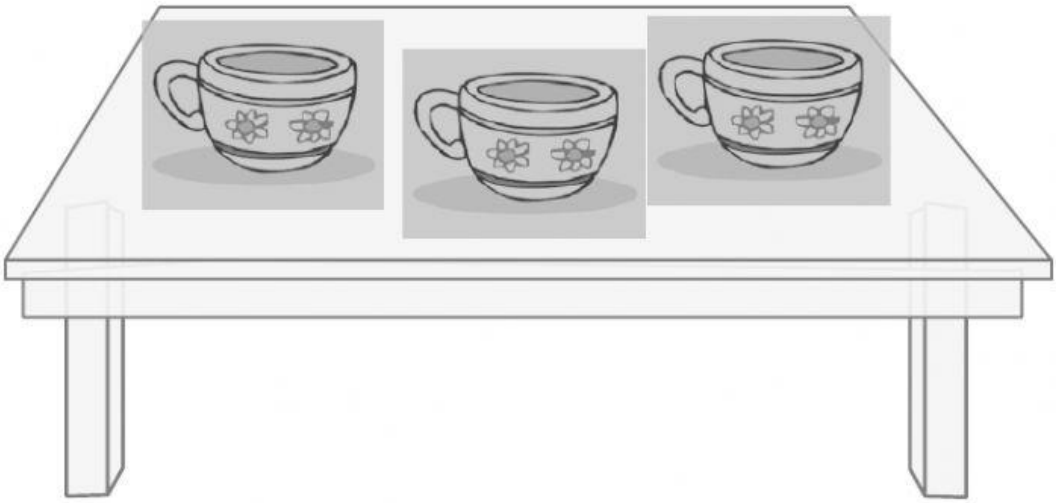

1 Observa las tazas que hay en la mesa.

¿En cuál grupo la cantidad de cucharas es la **misma** que la cantidad de tazas que hay en la mesa?

Marca ✕ tu respuesta.

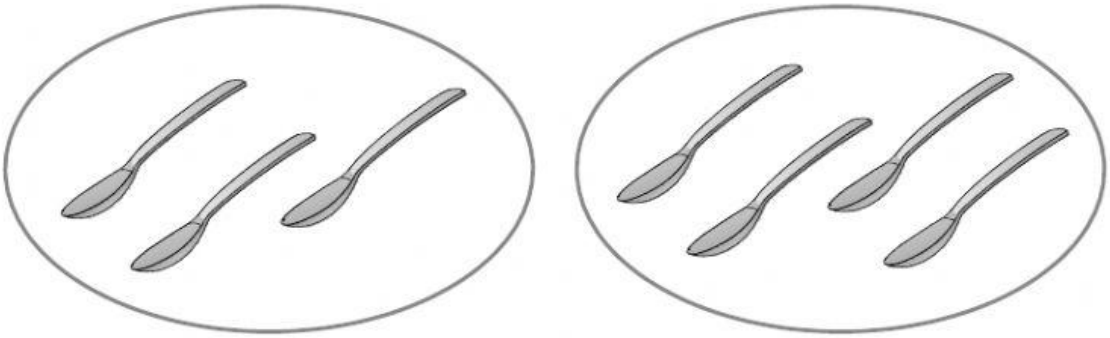

LIVEWORKSHEETS

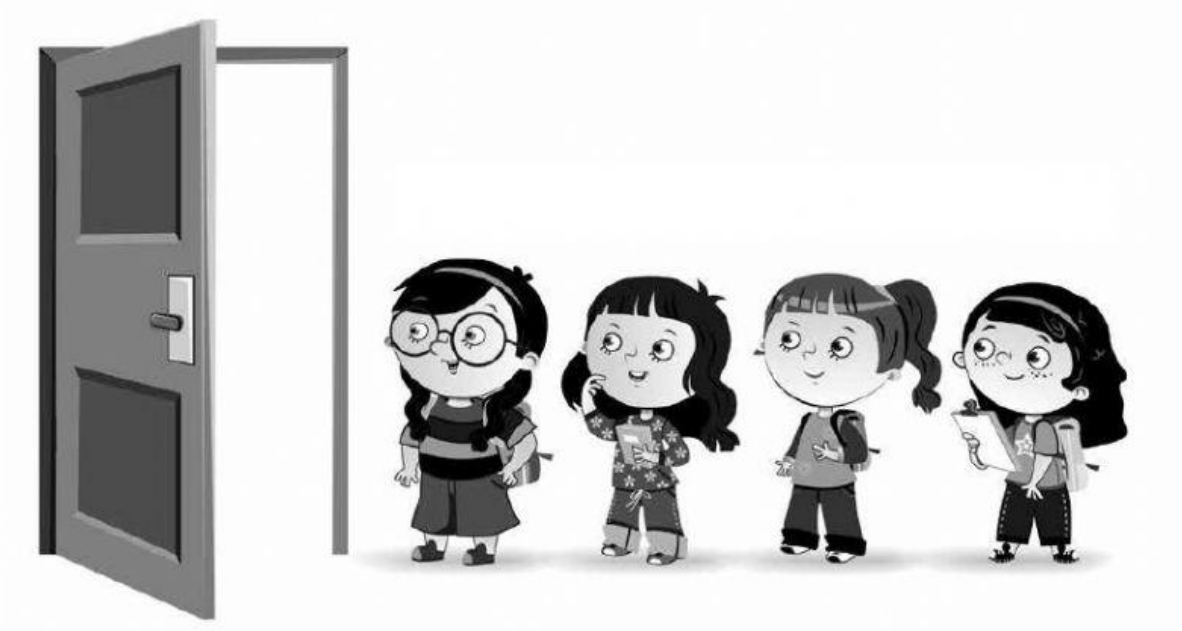

2 Estas niñas entrarán al salón respetando el orden de la fila que muestra la figura.

¿Cuál de las niñas entrará en **tercer lugar**?

Marca ✕ tu respuesta.

LIVEWORKSHEETS

3 ¿Cuál de los grupos tiene más lápices que borradores?

Marca ✕ tu respuesta.

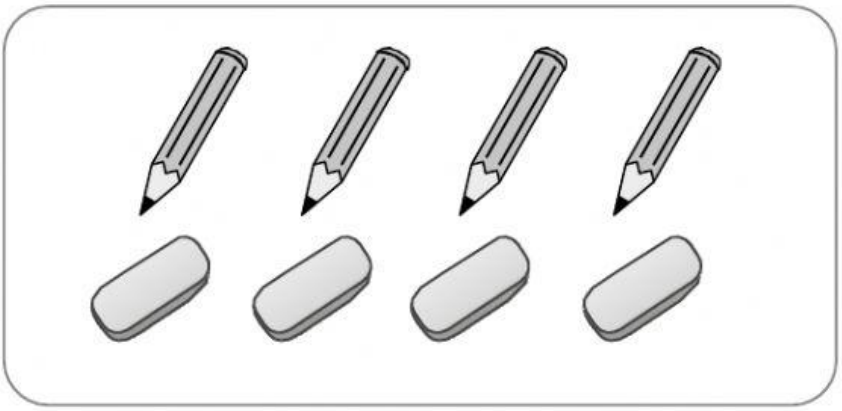

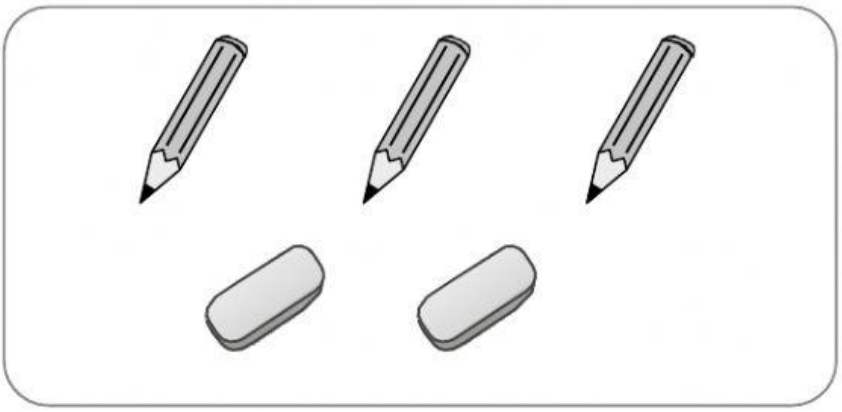

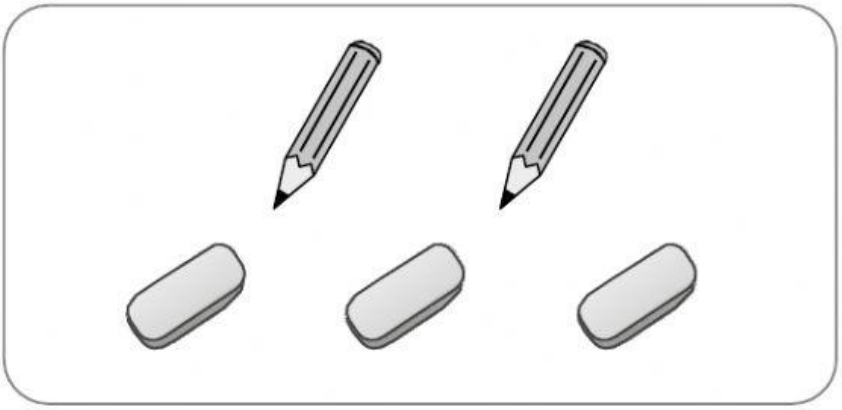

LIVEWORKSHEETS

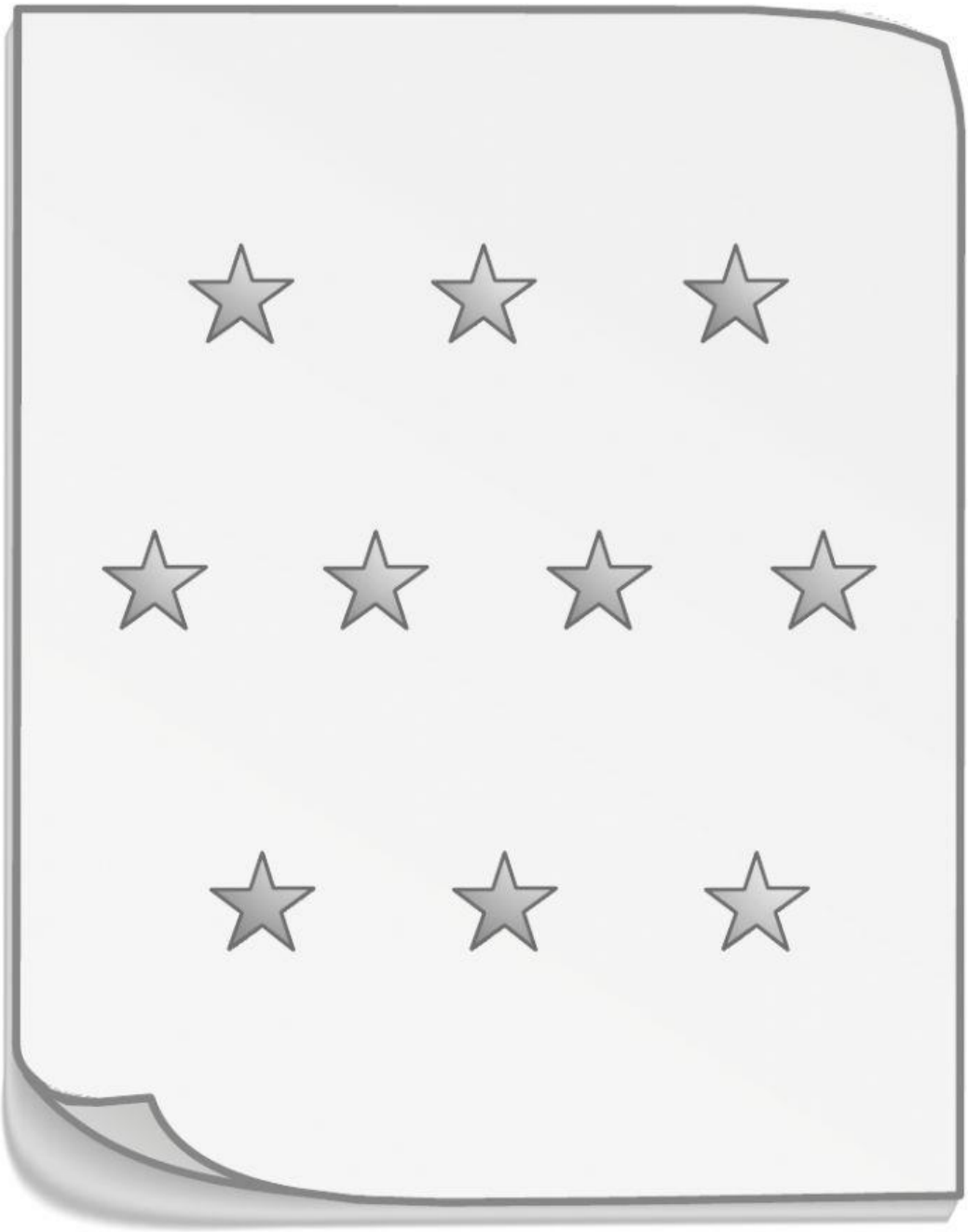

4 Mateo necesita cinco estrellas para decorar un cartel.

Encierra solo **cinco** estrellas.

LIVEWORKSHEETS

5 Luis tenía una bolsa con panes. Observa.

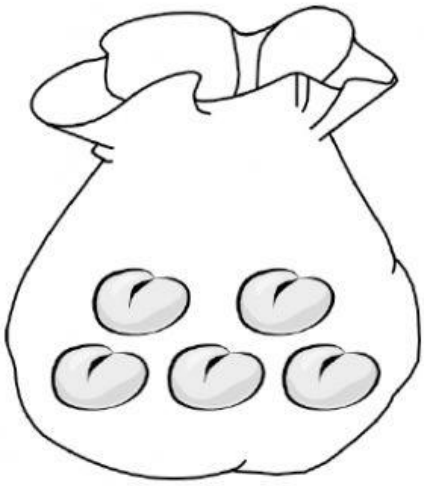

Luego, Luis sacó tres panes de la bolsa.

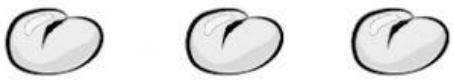

Ahora, arrastra dentro de la bolsa la cantidad de panes que quedaron en la bolsa de Luis.

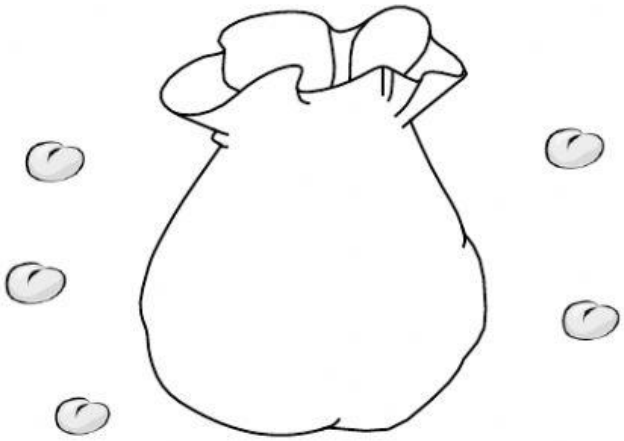

LIVEWORKSHEETS

6 ¿Cuál de los platos tiene **pocas** galletas?

Marca ✕ tu respuesta.

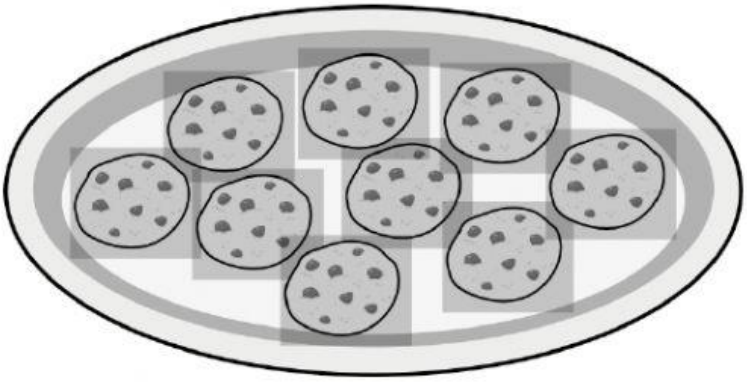

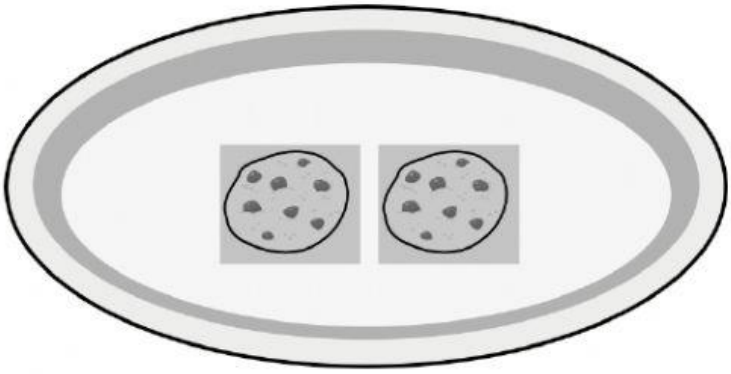

LIVEWORKSHEETS

7 Observa los frascos de vidrio que hay en la mesa.

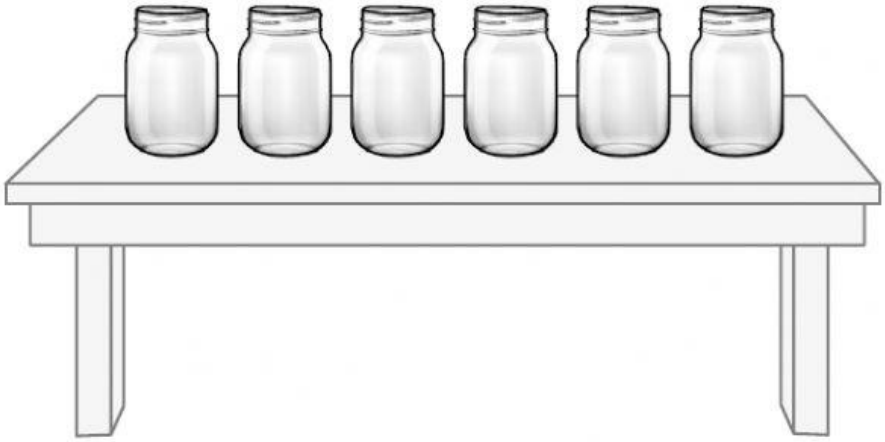

Dale clic la cantidad de tapas que se necesita para tapar todos los frascos de la mesa.

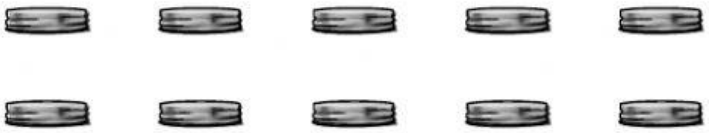

LIVEWORKSHEETS

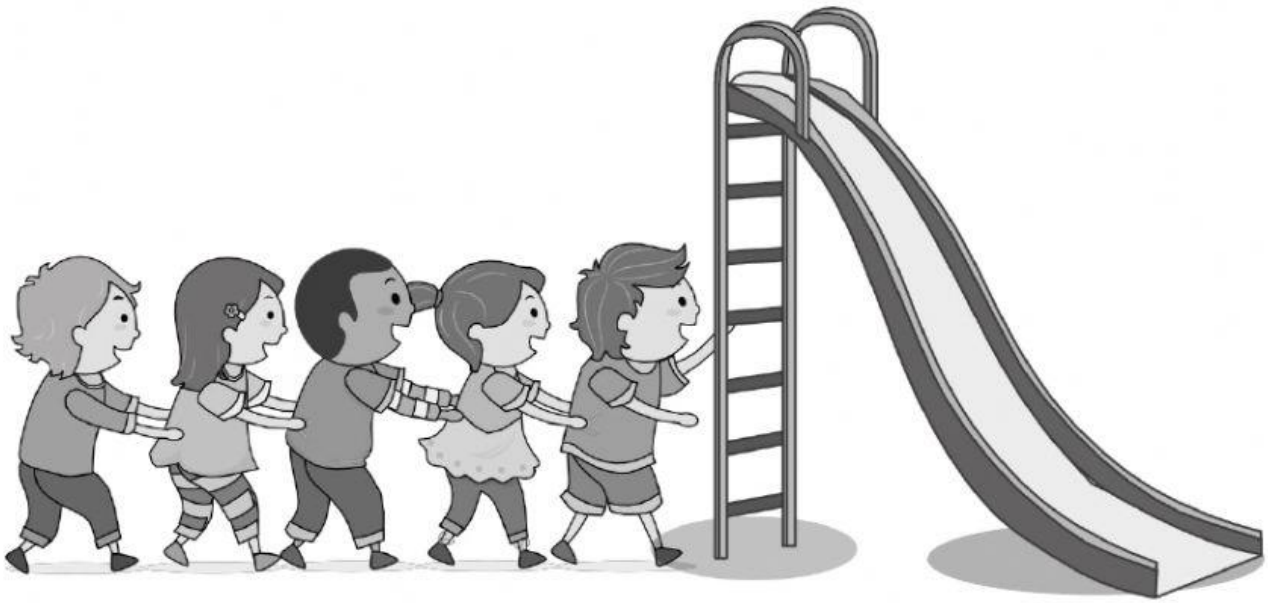

8 Estos niños subirán a la resbaladera respetando el orden de la fila que muestra la figura.

¿Cuál de los niños subirá **último** a la resbaladera?

Marca ✕ tu respuesta.

LIVEWORKSHEETS

9 ¿Cuál es el lápiz **más largo**?

Marca ✕ tu respuesta.

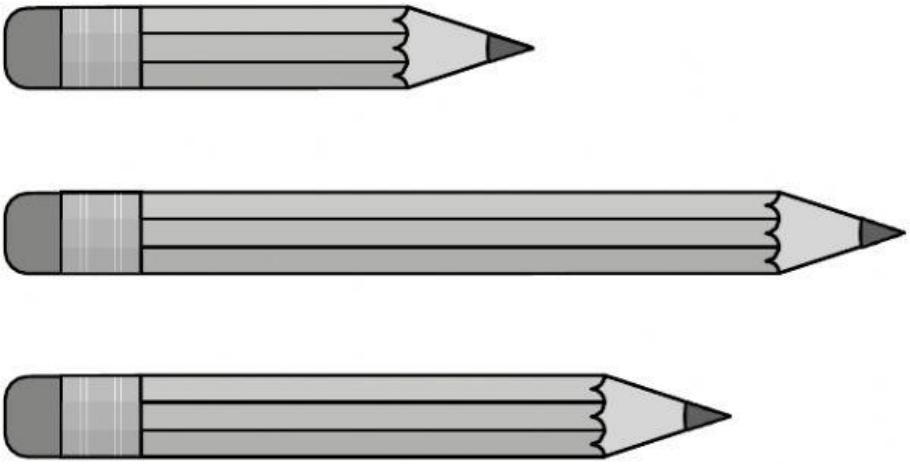

LIVEWORKSHEETS