# FIGURAS GEOMÉTRICAS

- COMPLETÁ:

| FIGURA GEOMÉTRICA | CANTIDAD DE LADOS | CANTIDAD DE VÉRTICES |
|---|---|---|
| 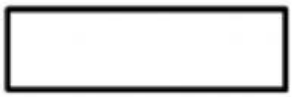 | | |
| 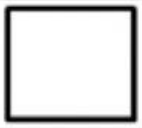 | | |
| 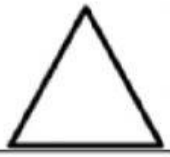 | | |
| 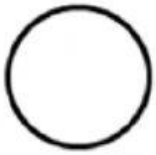 | | |

- **REALIZÁ LA PÁGINA 104 DEL LIBRO.**

LIVEWORKSHEETS