تمارين الصف الأول الابتدائي – الجزء الأول - الفصل الخامس : الأعداد حتى ٢٠

الدرس (٥-١) : العددان ١١، ١٢

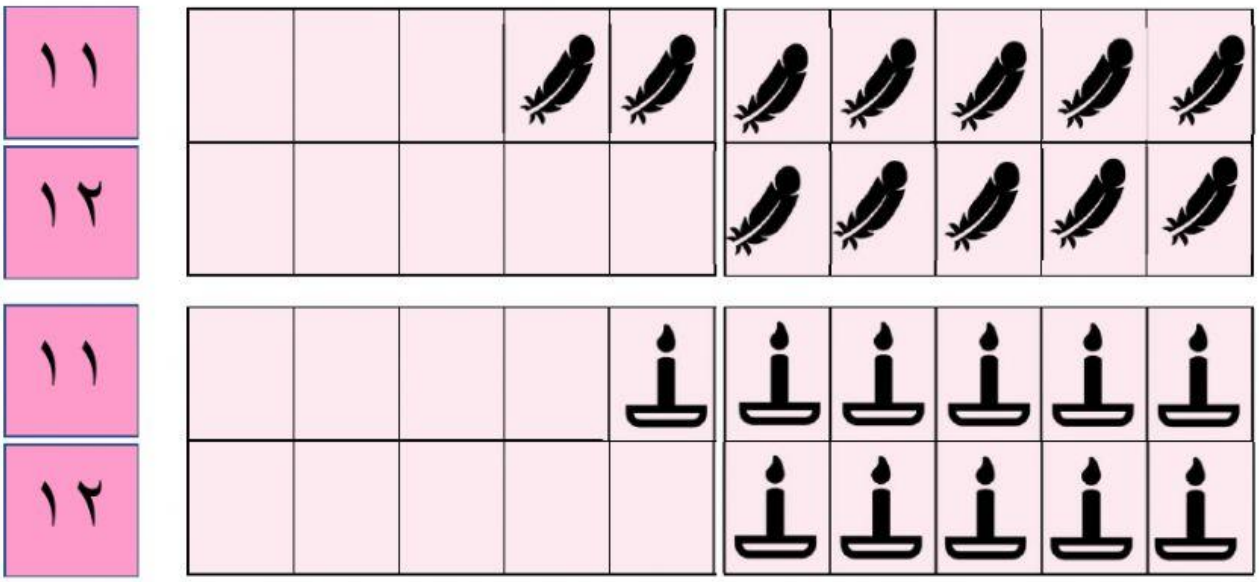

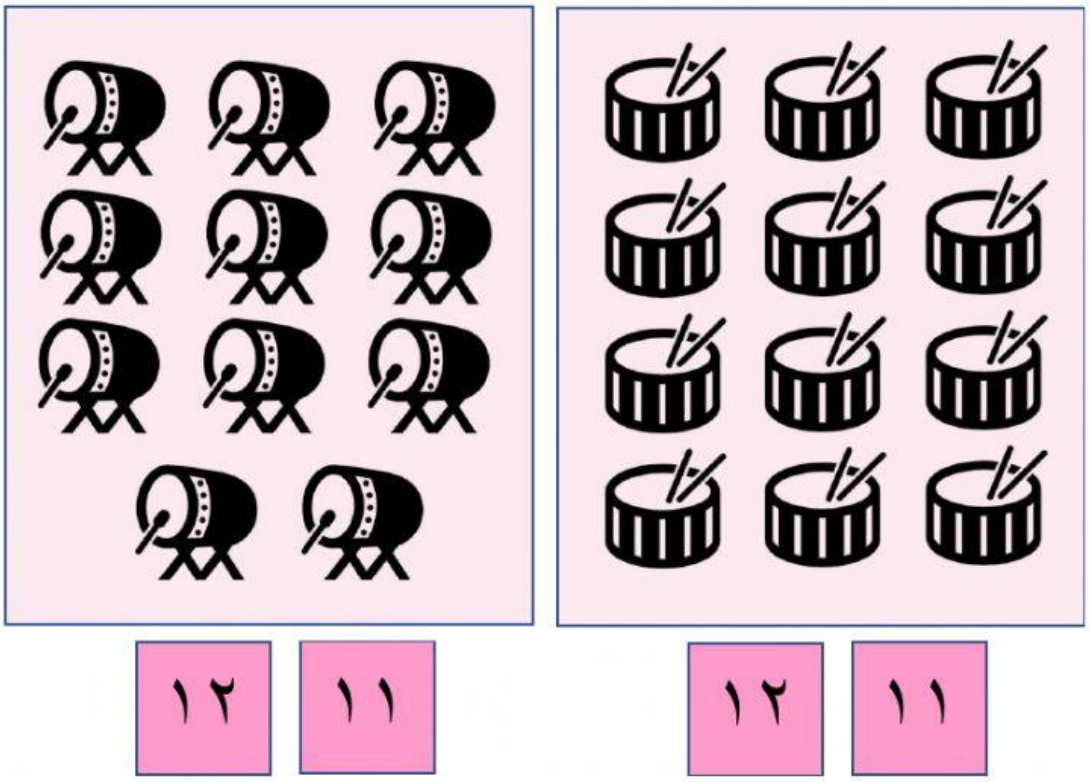

س١: أعد الأشياء و أختار العدد المناسب لها فيما يلي :

إعداد: أ. زينب جاسم

LIVEWORKSHEETS