SAINS TAHUN 1

UNIT 5: HAIWAN (Bahagian tubuh haiwan)

NAMA MURID	

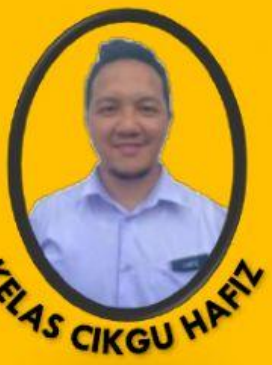

TONTON VIDEO PEMBELAJARAN

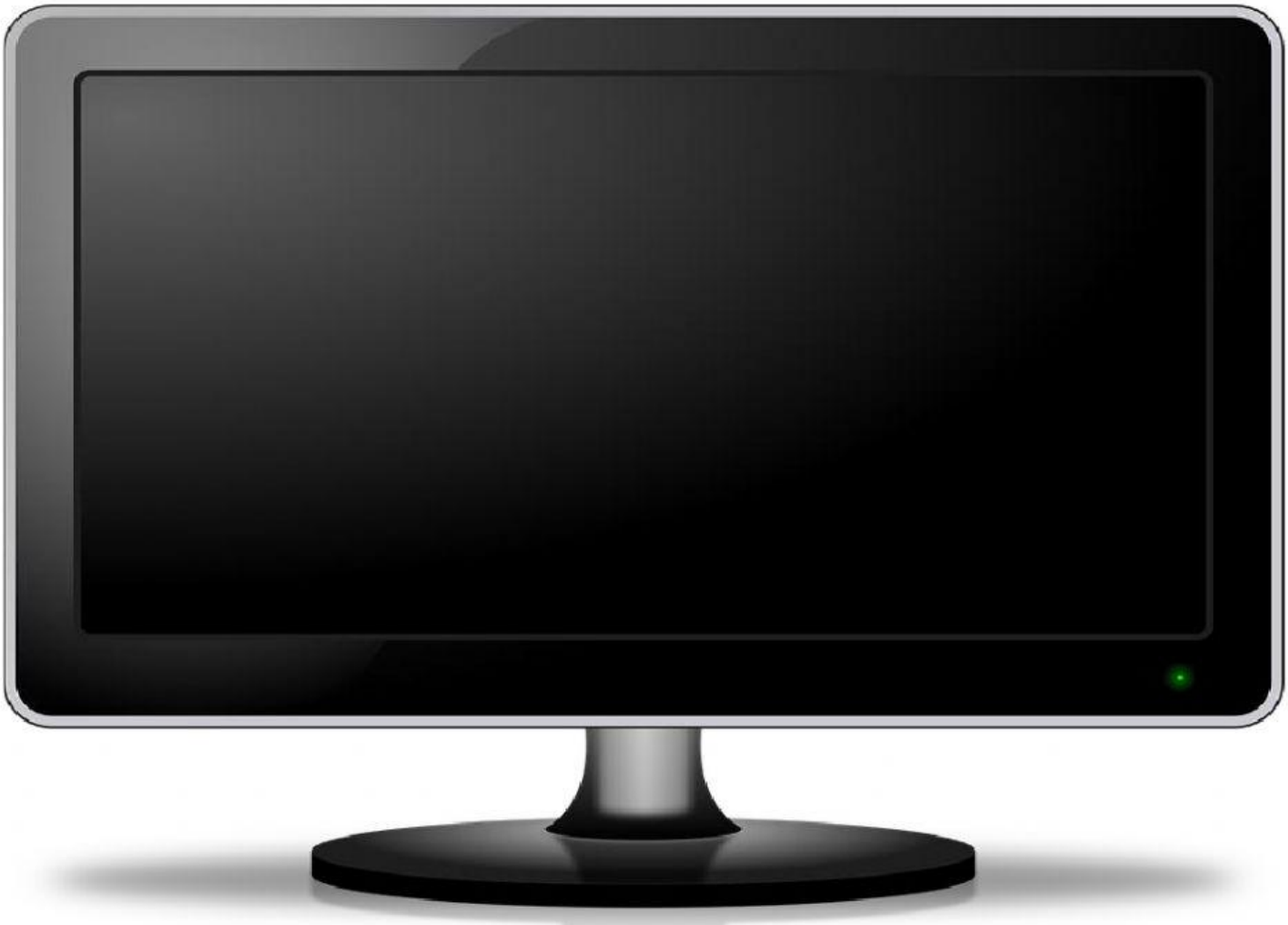

LIVEWORKSHEETS

BAHAGIAN A:

Haiwan di bawah di kelaskan mengikut bahagian tubuh yang serupa

Kumpulan A

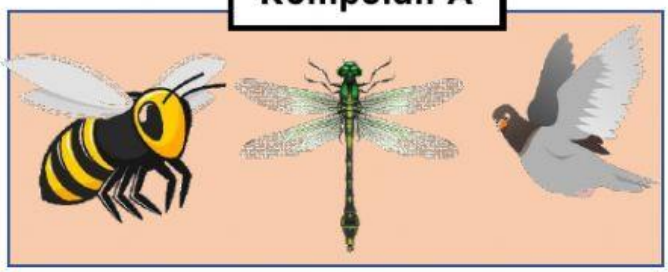

Kumpulan B

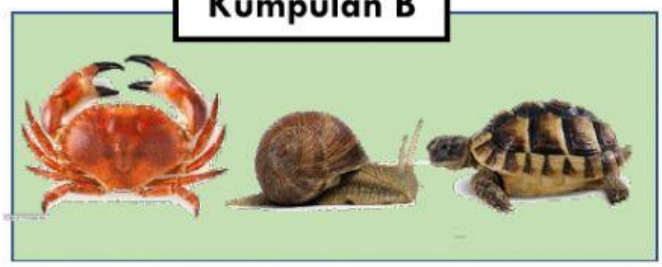

Nyatakan bahagian tubuh yang serupa dalam kumpulan haiwan di atas.

Kumpulan A	Kumpulan B

Kelaskan haiwan di bawah mengikut kumpulan yang sama seperti di atas.

Kumpulan A	Kumpulan B

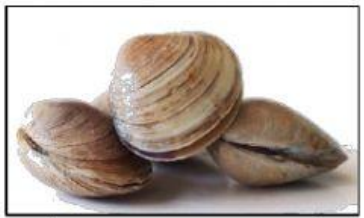

Kima

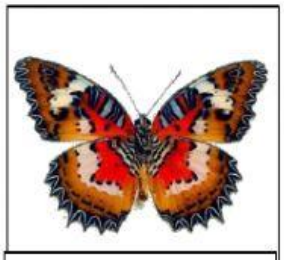

Rama-rama

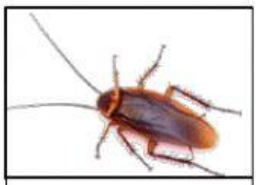

Lipas

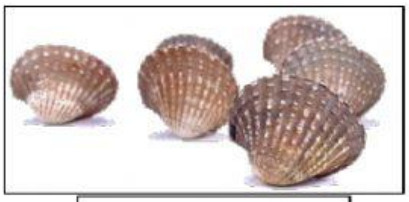

Kerang

LIVEWORKSHEETS

BAHAGIAN B:

Tandakan (✓) pada petak yang sesuai.

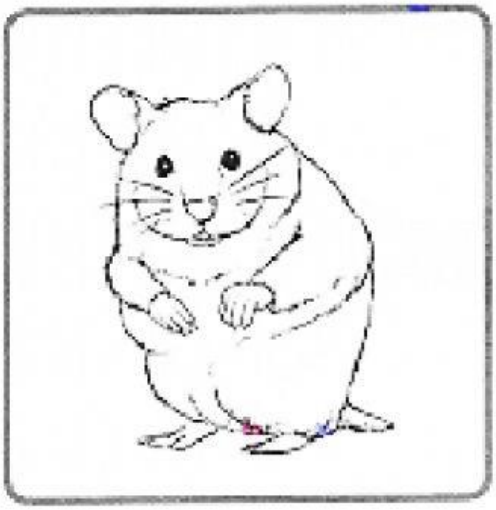

Ini hamster.

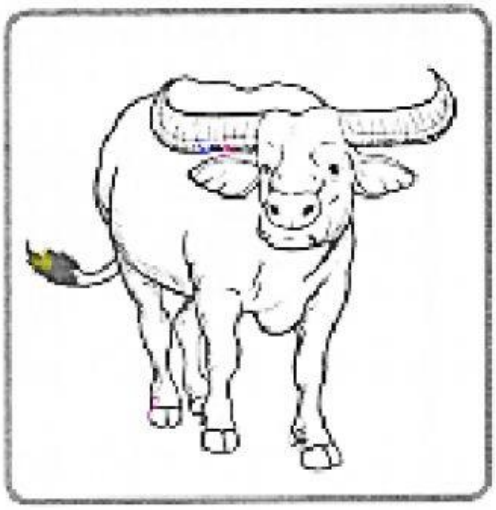

Ini kerbau.

Ada	Tiada	Bahagian tubuh	Ada	Tiada
		Kepala		
		Badan		
		Ekor		
		Berbulu halus		
		Bertanduk		

Warnakan jawapan yang betul.

Terdapat haiwan yang berlainan / serupa tetapi mempunyai bahagian tubuh yang berlainan / serupa.

LIVEWORKSHEETS

BAHAGIAN C:

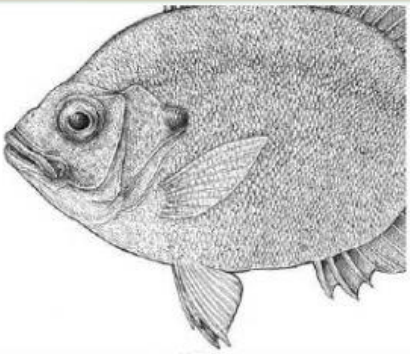

Perhatikan rajah kemudian. Jawab soalan di bawah.

a) Nama haiwan ini ialah

buaya | ikan

b) Bahagian tubuh yang hilang ialah

sisik | sirip

c) Fungsi bahagian yang hilang itu ialah untuk

berenang | melompat

d) Bahagian tubuh lain yang terdapat pada haiwan ini ialah

ekor | badan | kepala

sisik | tanduk | sayap

e)

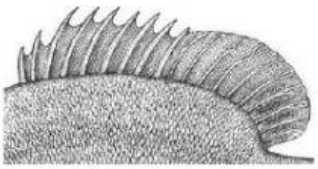

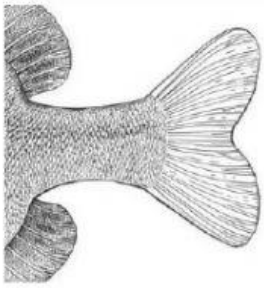

Padankan bahagian yang hilang daripada bahagian tubuh haiwan di atas.

LIVEWORKSHEETS