SAINS TAHUN 1			
NAMA MURID			
TARIKH		HARI	
TOPIK	HAIWAN		

BAHAGIAN A:

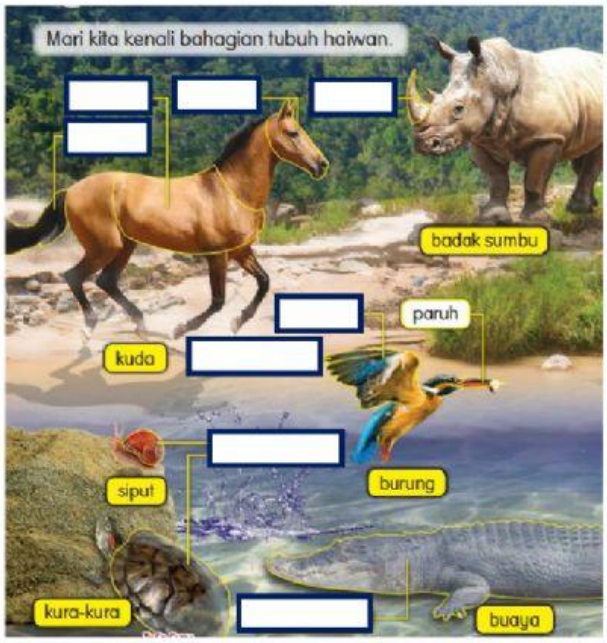

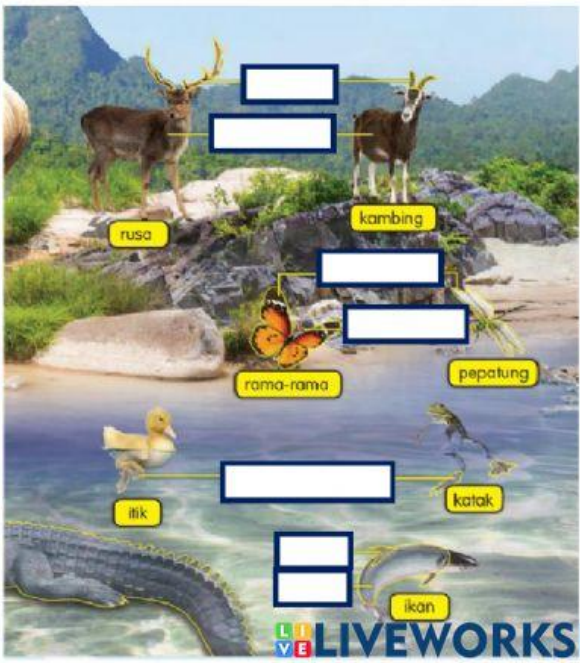

ARAHAN: PILIH BAHAGIAN TUBUH HAIWAN DENGAN BETUL. (RUJUK BUKU TEKS MUKA SURAT 42 & 43)

LIVEWORKSHEETS

BAHAGIAN B:

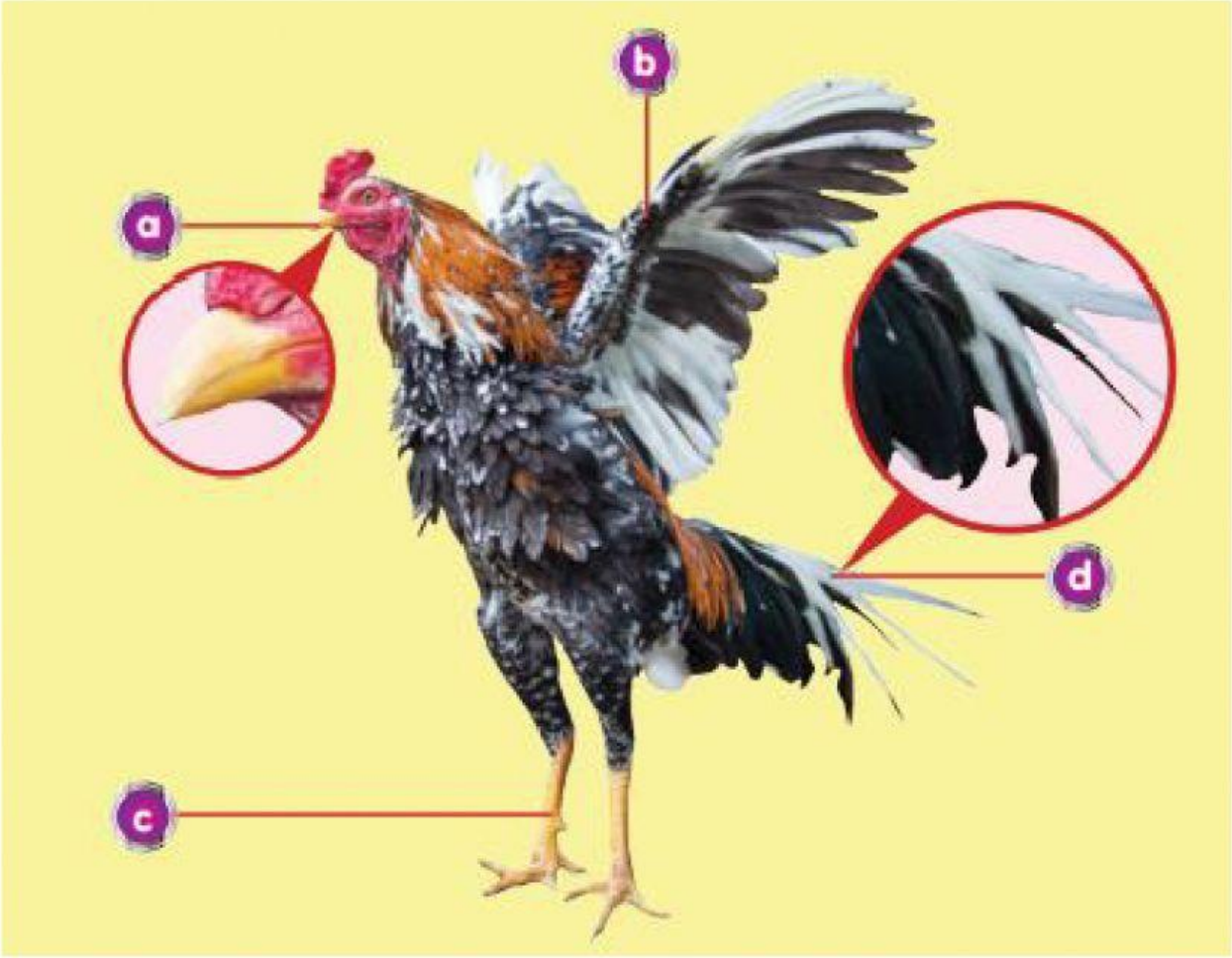

ARAHAN: SERET BAHAGIAN TUBUH HAIWAN DI BAWAH MENGIKUT LABEL YANG BETUL.

Sirip	Paruh	Bulu pelepah	Bulu halus	Ekor
	Taji	Kaki selaput renang	Sumbu	

a _____

b _____

c _____

d _____

e _____

LIVEWORKSHEETS

BAHAGIAN C:

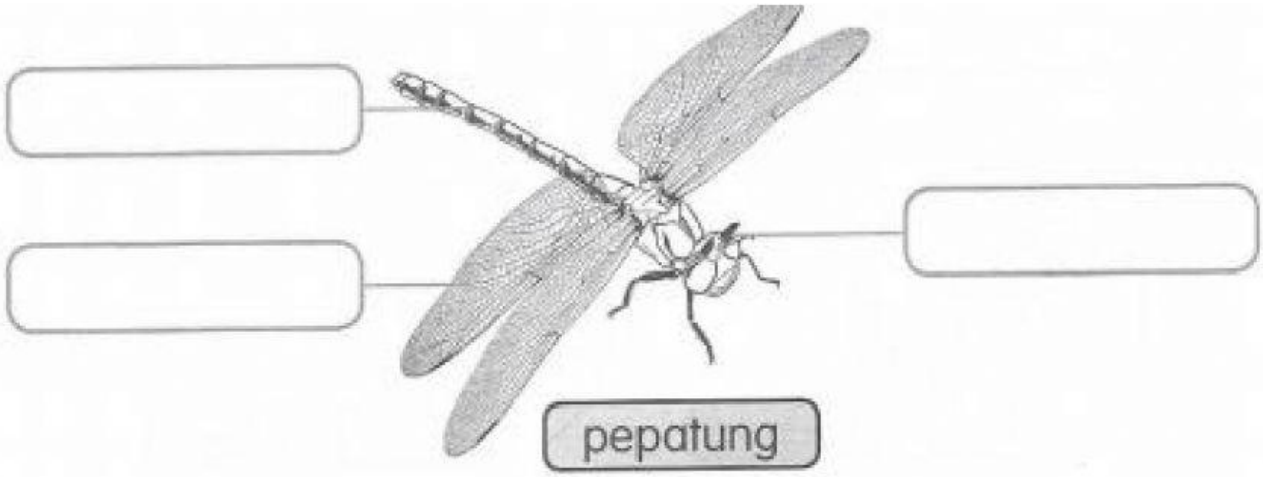

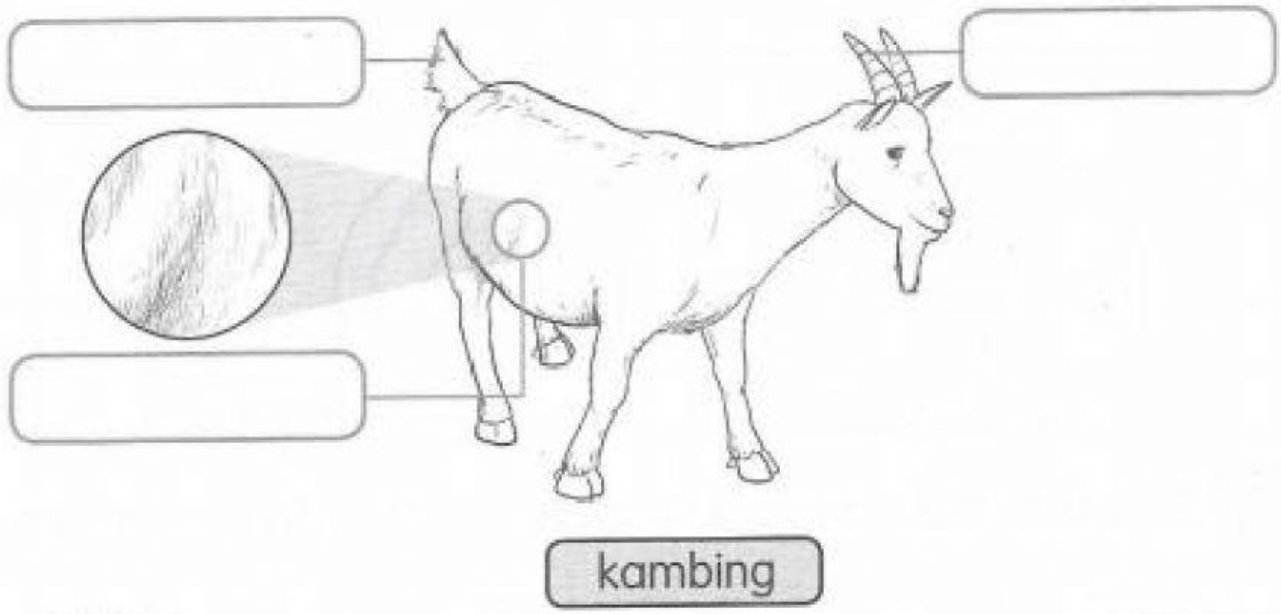

ARAHAN: TAIPKAN BAHAGIAN TUBUH HAIWAN DI BAWAH.

LIVEWORKSHEETS

BAHAGIAN D:

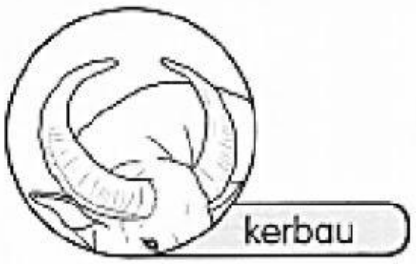

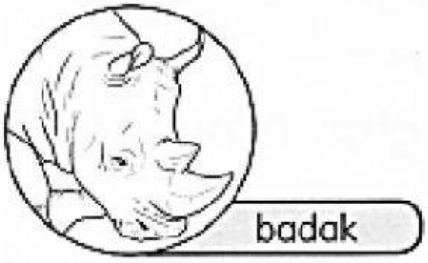

Isi tempat kosong dengan jawapan yang betul.

(a)

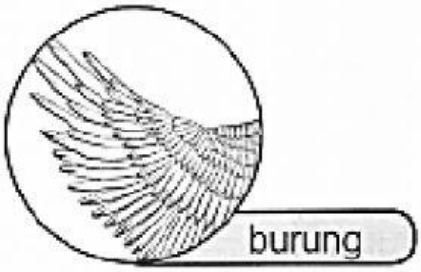

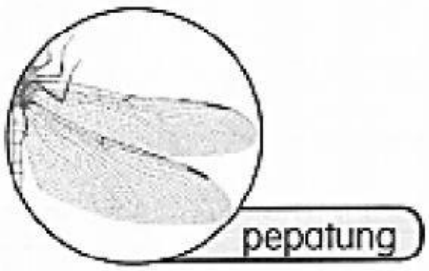

Tanduk dan sumbu membantu haiwan ini

_____.

(b)

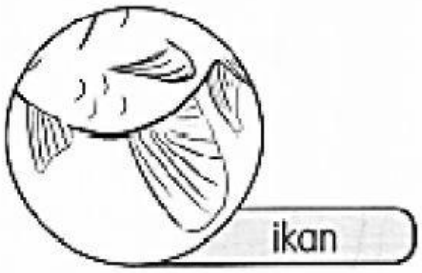

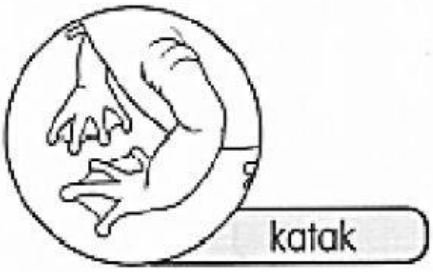

Kepak membantu haiwan ini

_____.

(c) Sirip dan kaki selaput renang membantu haiwan ini

_____.

LIVEWORKSHEETS

BAHAGIAN E:

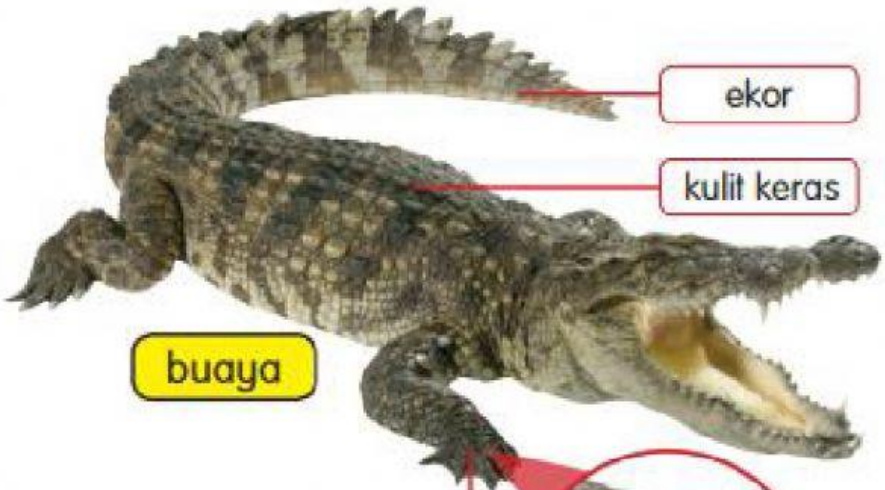

ARAHAN: TAIPKAN KEPENTINGAN BAHAGIAN TUBUH HAIWAN DI BAWAH.

1.

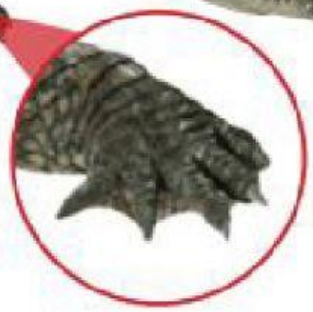

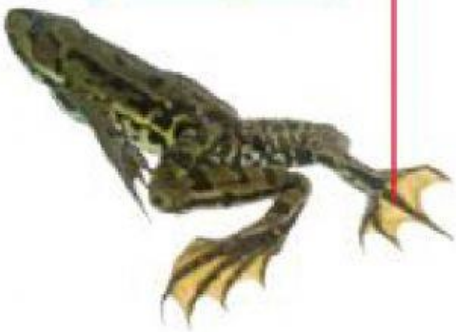

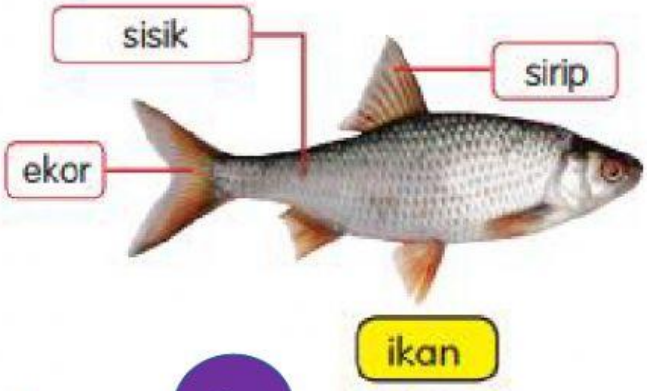

Kulit keras untuk _____

Ekor untuk memandu arah.

2.

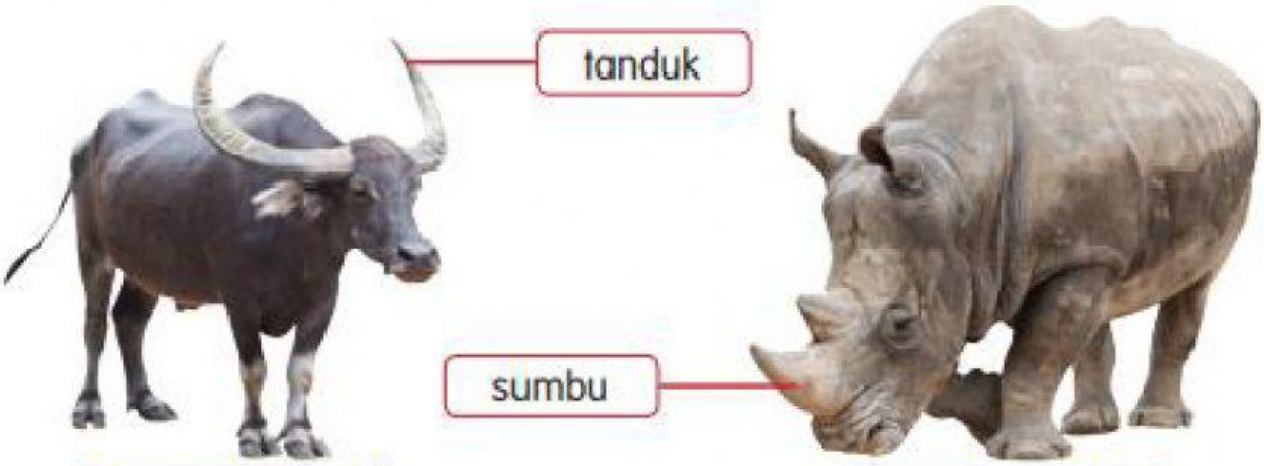

Sirip dan kaki selaput renang untuk _____

LIVEWORKSHEETS

kerbau

badak sumbu

3.

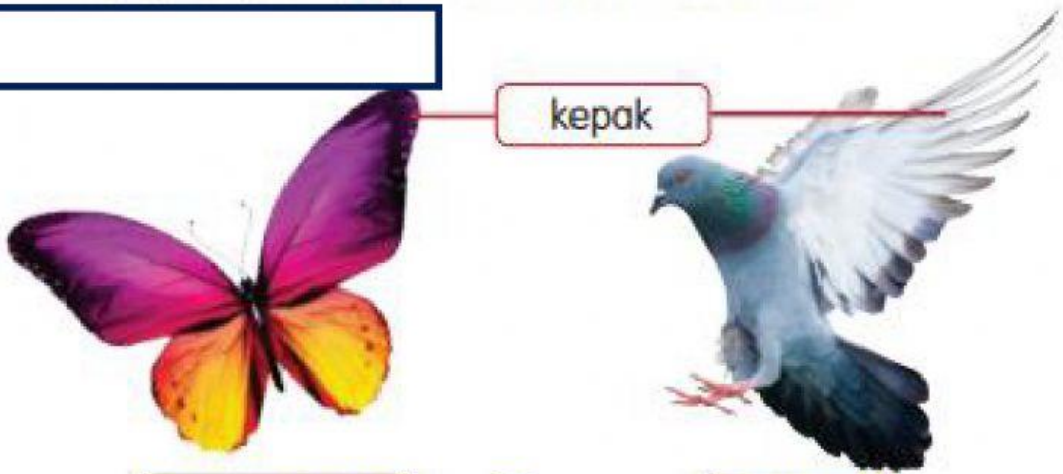

Tanduk dan sumbu membantu haiwan ini

rama-rama

burung

4. Kepak membantu haiwan

LIVEWORKSHEETS