La tabla del 5.

1)-

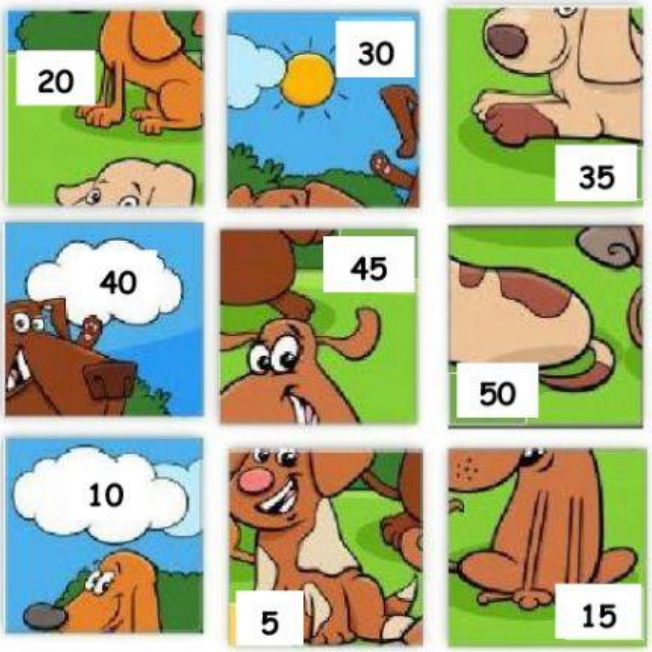

Resuelve las multiplicaciones y arma el rompecabezas.

2 x 5	6 x 5	8 x 5
4 x 5	1 x 5	9 x 5
7 x 5	10 x 5	3 x 5

2)-

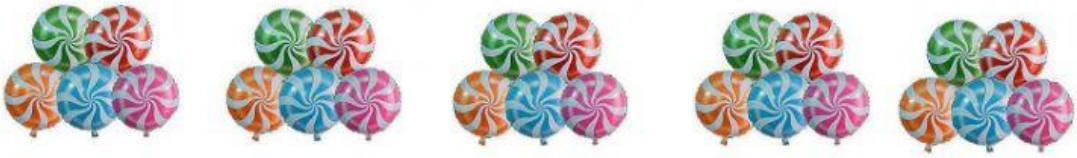

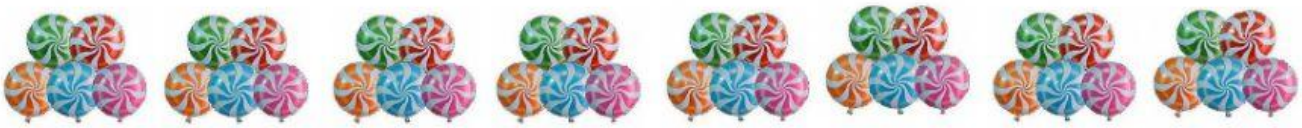

Completa con los números que faltan.

☐ + ☐ + ☐ + ☐ + ☐ = ☐

☐ x ☐ = ☐

☐ x ☐ = ☐

LIVEWORKSHEETS