LIVEWORKSHEETS

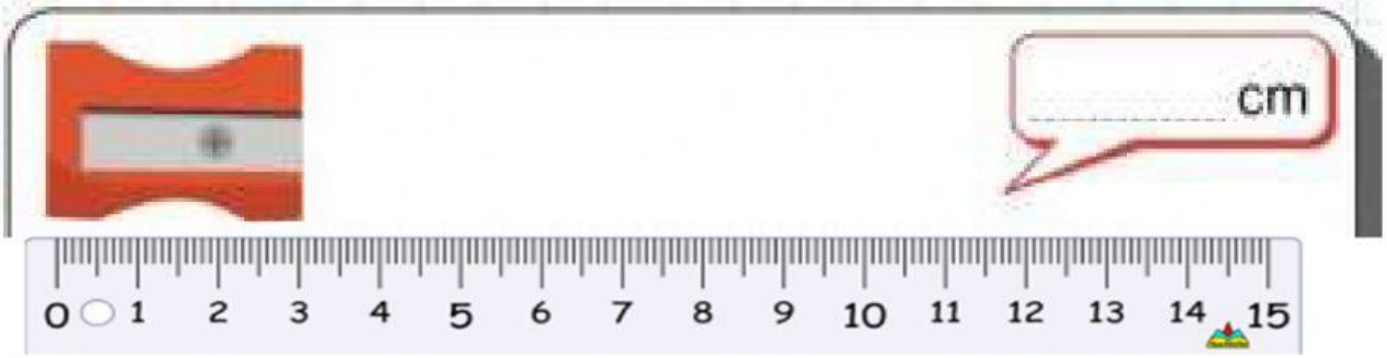

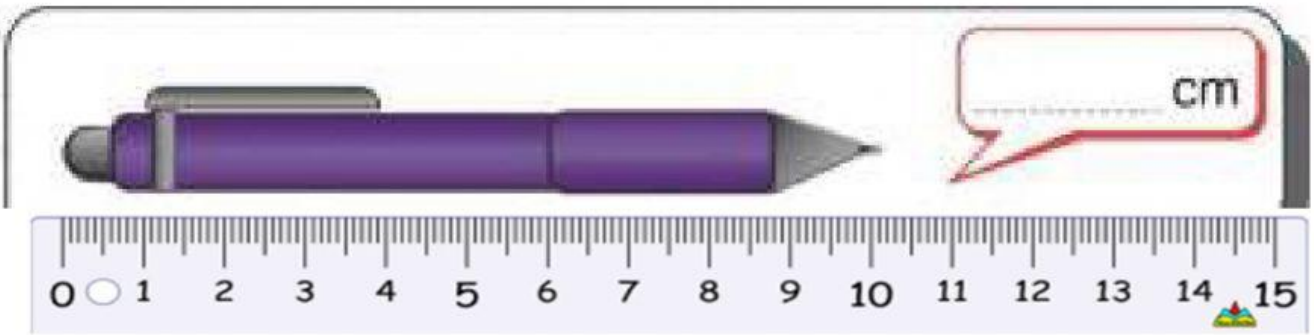

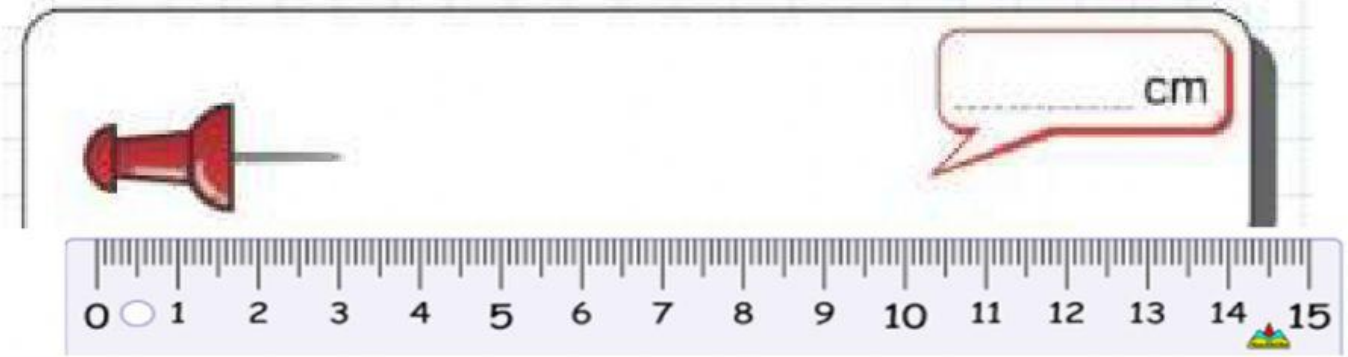

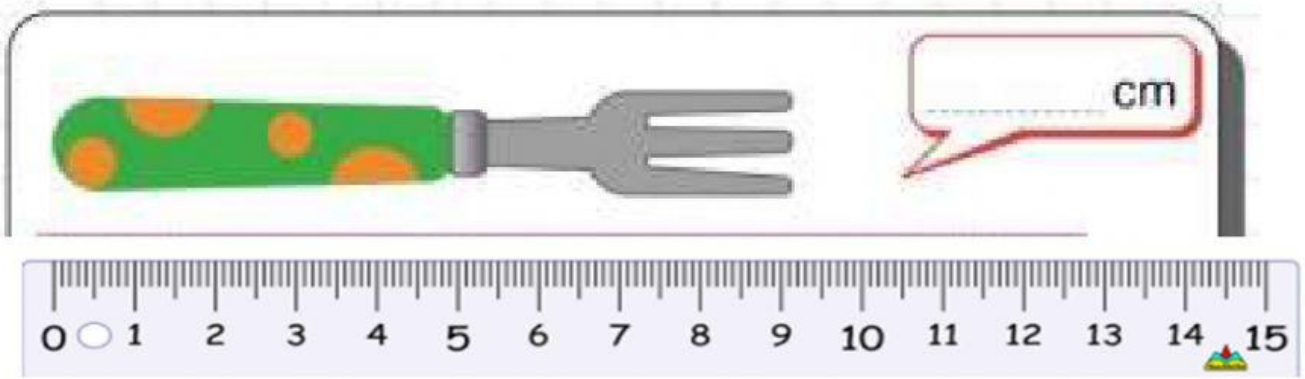

Contenido: El metro y el centímetro. Escribe el tamaño de cada objeto

LIVEWORKSHEETS