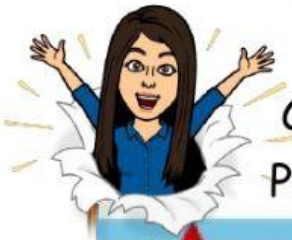

COMPLETA LAS COOREDENADAS DE CADA PERSONAJE INDICADO LUEGO DEL PLANO.

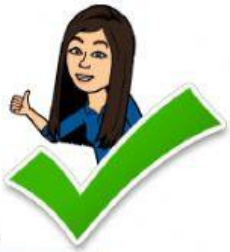

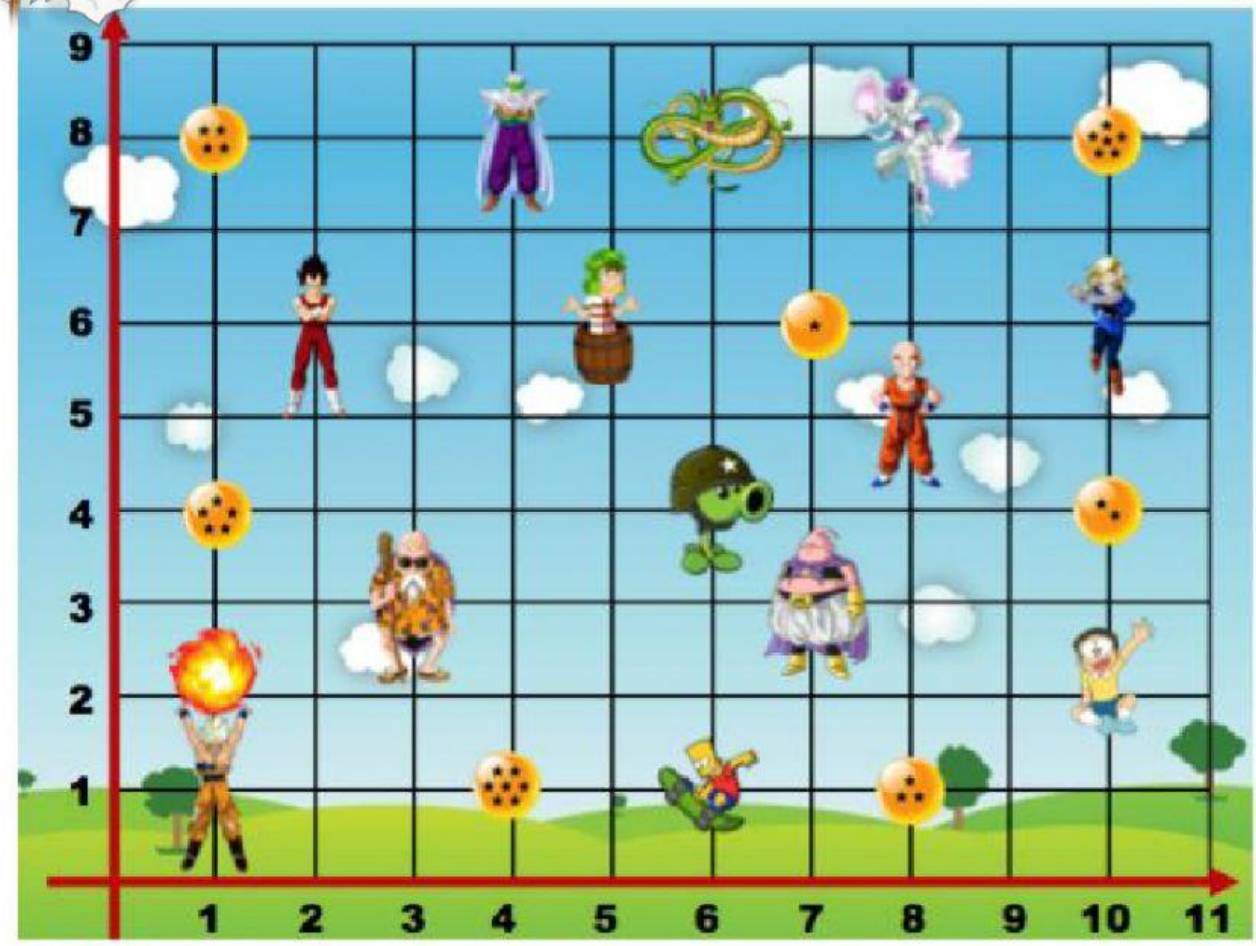

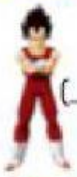
(___;___)

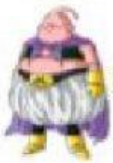
(___;___)

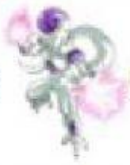
(___;___)

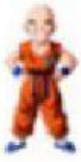
(___;___)

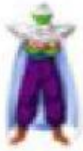
(___;___)

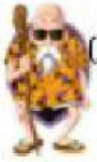
(___;___)

¿Qué puntos deberá unir el maestro Roshi para que aparezca Shenlon y cumpla su deseo?

(___;___)(___;___)(___;___)(___;___)

(___;___)(___;___)(___;___)A___ D___

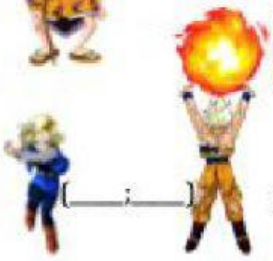
(___;___)

(___;___)

¿Cuál es el punto en donde aparecerá el dragón de los deseos: (___;___)

¿Cuáles son los puntos en los que se encuentran los personajes que no corresponden al manga Dragon Ball Z:

(___;___)(___;___)

(___;___)(___;___)

LOS PUNTOS QUE DEBE UNIR EL MAESTRO ROCHI, INDICA LAS COORDENADAS DESDE LA ESFERA 1 A LA 7, ORDENANDO EN LA SECCIÓN DE ARRIBA Y LUEGO ABAJO

LIVEWORKSHEETS