1. Une con una línea el número con su cantidad representada con cubos conectores

16

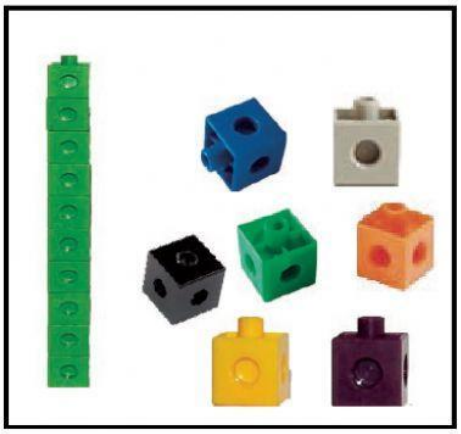

15

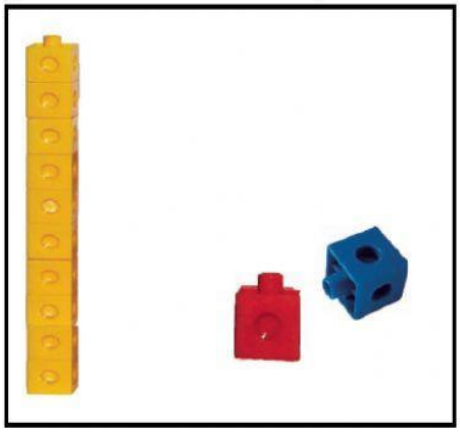

17

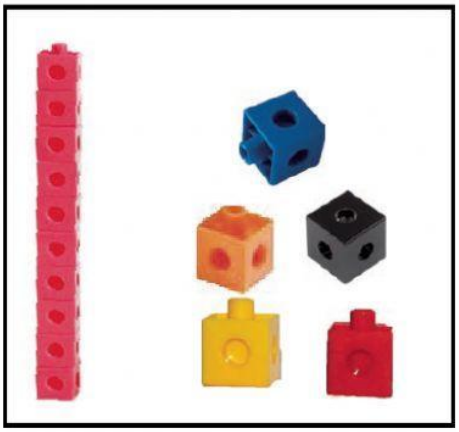

12

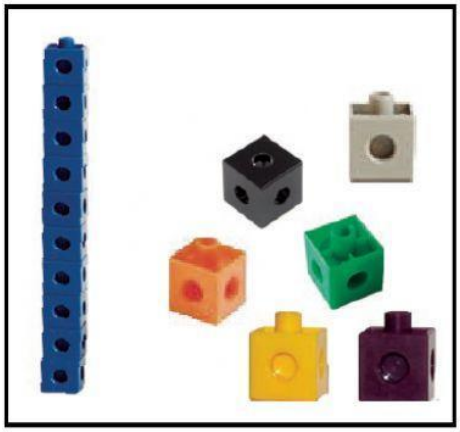

LIVEWORKSHEETS

2. Arrastra el conjunto que representa la estrategia que se utiliza al contar de 2 en 2.

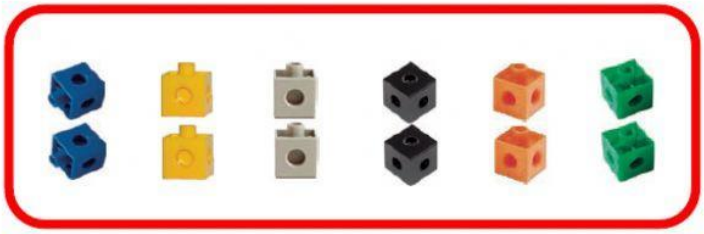

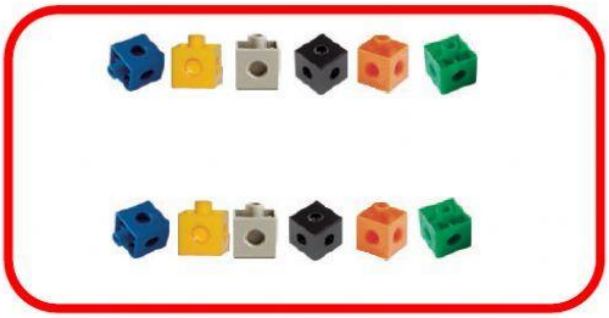

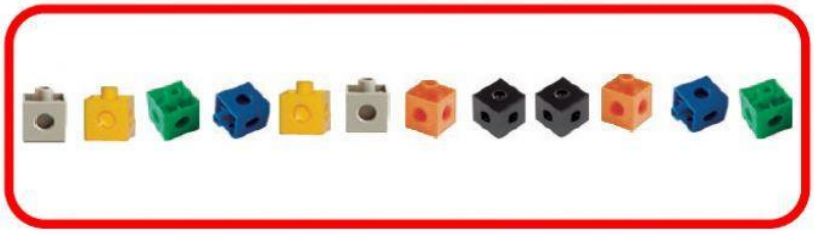

LIVEWORKSHEETS

3. Selecciona cual de los siguientes conjuntos representa la estrategia que se utiliza para contar de 5 en 5.

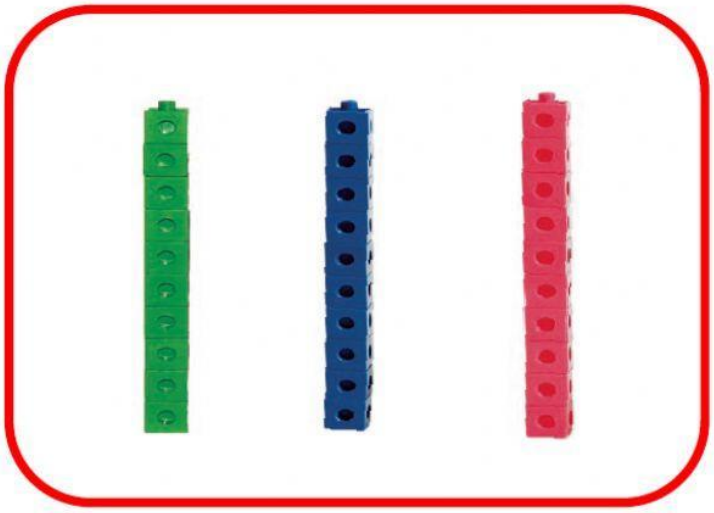

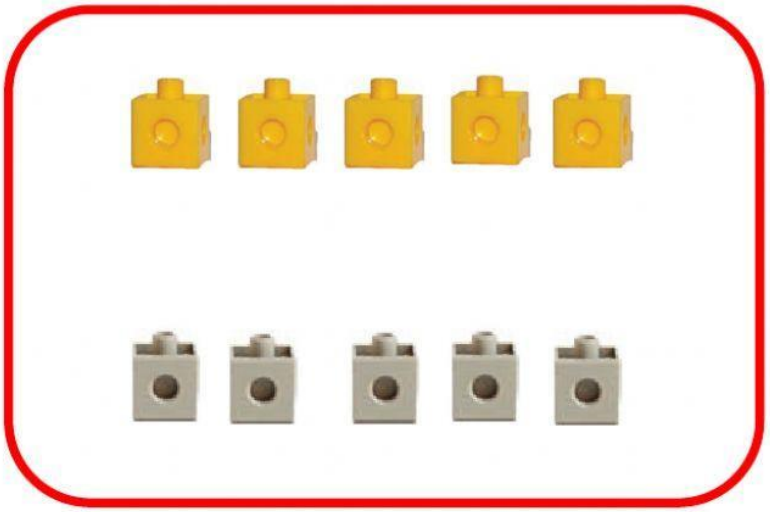

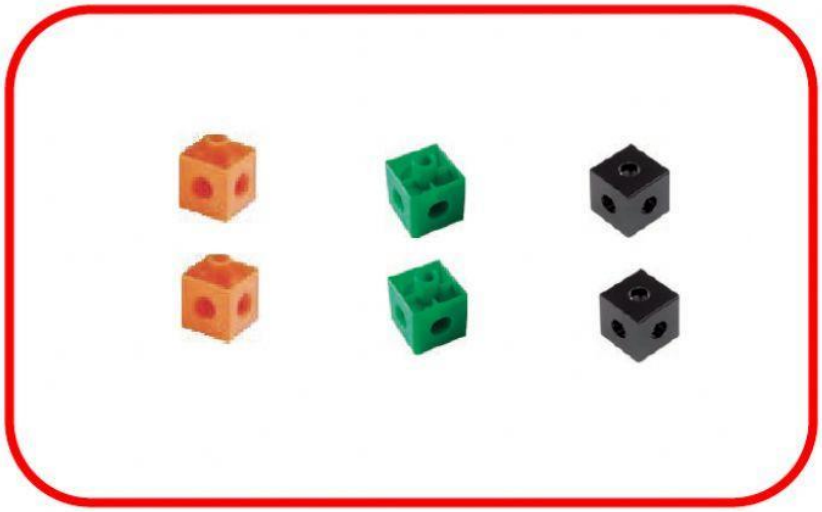

LIVEWORKSHEETS