NOME:

DATA: TURMA:

CONTANDO OS SAPINHOS

SELECIONE O NÚMERO QUE REPRESENTA A QUANTIDADE DE SAPINHOS DE CADA GRUPO:

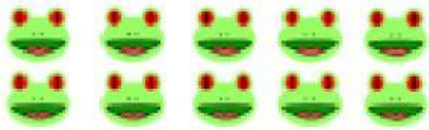

10	5	6

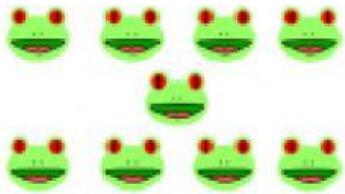

2	9	4

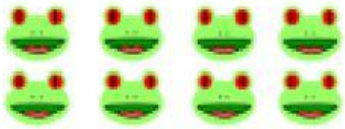

3	5	8

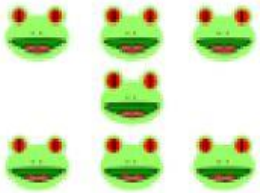

1	7	9

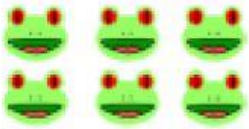

6	2	8

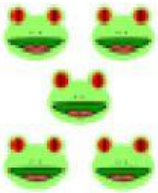

3	5	6

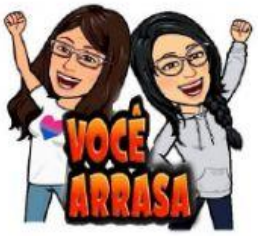

Prof. Suzana e Prof. Valéria

LIVEWORKSHEETS