ESC. F Nº 55 "UNION LATINOAMERICANA"
Matemática
Prof: Marta Isabel Suzarte Sánchez
7° Año 2021

Razones y porcentaje

1. Observa cada representación de razones y porcentajes, únelos según corresponda.

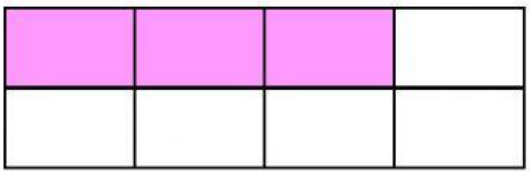	36%
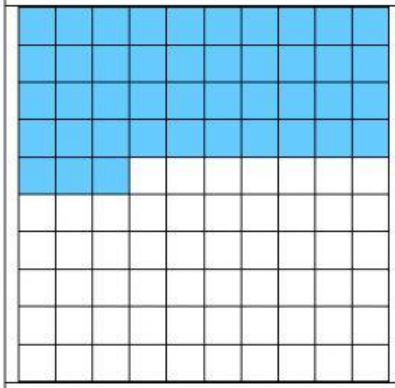	3 es a 8
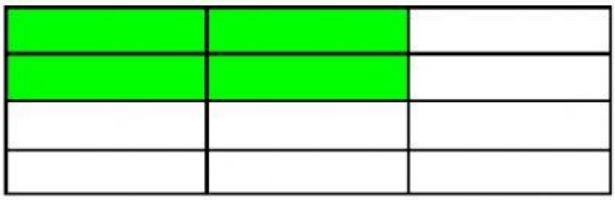	40%
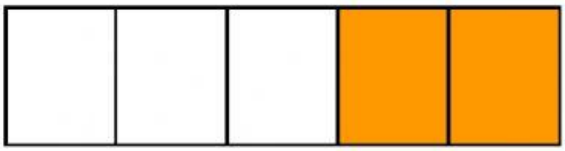	43%
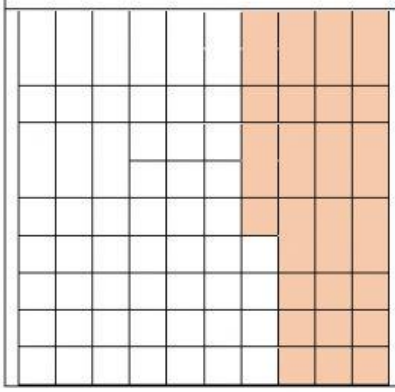	4:12

LIVEWORKSHEETS

ESC. F Nº 55 "UNION LATINOAMERICANA"
Matemática
Prof: Marta Isabel Suzarte Sánchez
7° Año 2021

Las siguientes imágenes son pizzas. Tomando en cuenta que ya se han comido algunos trozos.

2. ¿Qué porcentaje quedan aún de ellas? Únelos según corresponda.

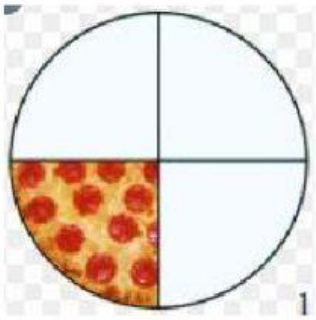	50%
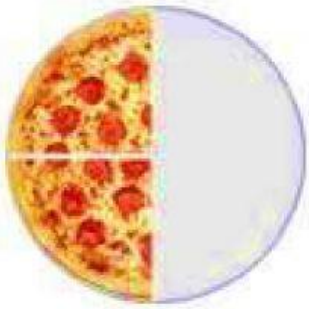	100%
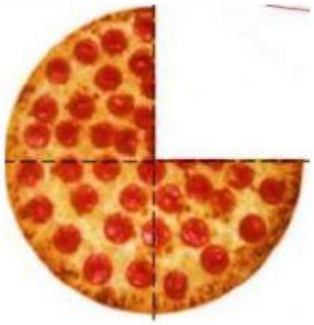	75%
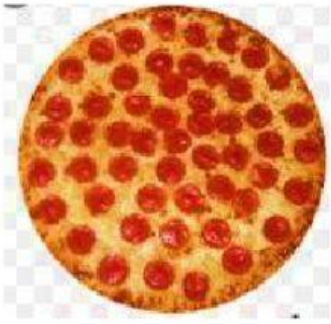	25%

LIVEWORKSHEETS

ESC. F Nº 55 "UNION LATINOAMERICANA"
Matemática
Prof: Marta Isabel Suzarte Sánchez
7° Año 2021

3. Observa los dibujos y escribe la razón que representan y el porcentaje de esta.

Ilustración	***Razón***	***Porcentaje***
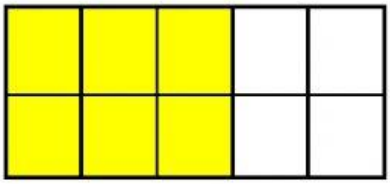	_____	
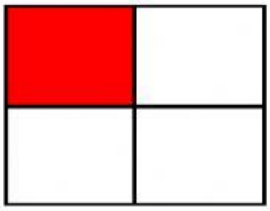	_____	
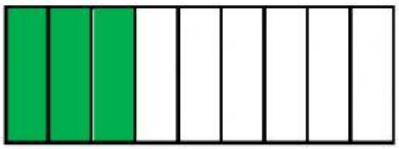	_____	
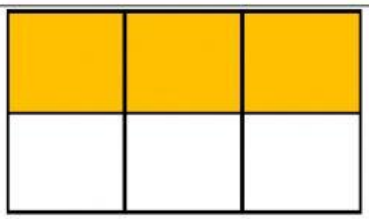	_____	
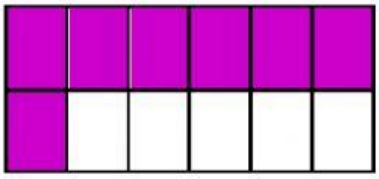	_____	
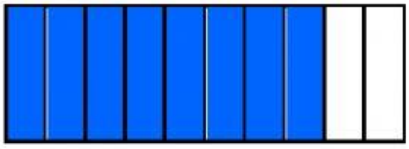	_____	

LIVEWORKSHEETS