INSTITUCIÓN EDUCATIVA LA NUEVA EDAD DE ORO

DOCENTE : Karen Rivas Chico

CURSO: Pre jardín

AREA: PRE-MATEMÁTICAS

NOMBRE DEL ESTUDIANTE:

Hola mis chicos, este examen deben responderlo de acuerdo a los saberes obtenidos a lo largo del primer y segundo periodo:

I.Escucha el audio y selecciona lo que te indique

ALTO-BAJO

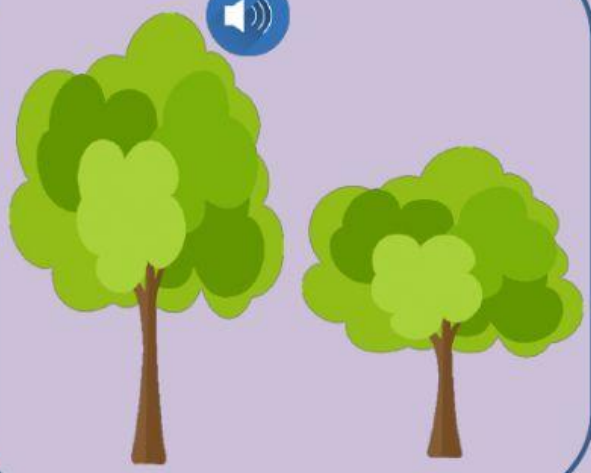

ALT O-BAJO

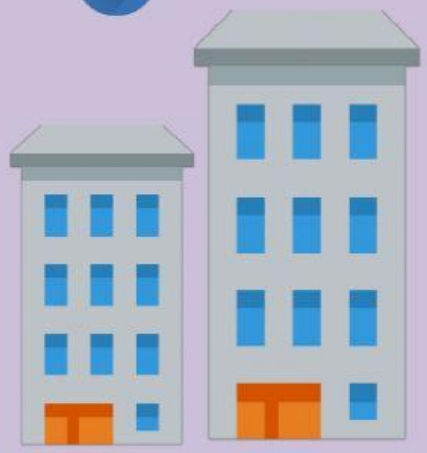

LIVEWORKSHEETS

2.

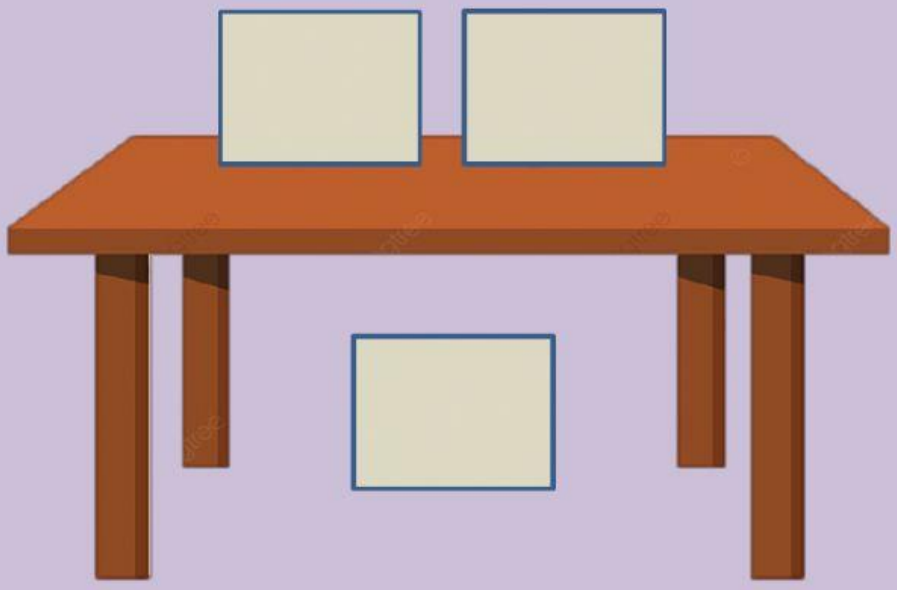

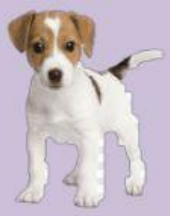

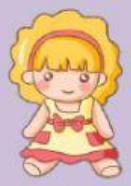

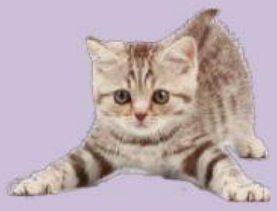

Mueve los objetos como te indiquen

1 Coloca el perrito arriba de la mesa

2. Mueve la muñeca y colócala arriba de la mesa

3. coloca al gatico debajo de la mesa

LIVEWORKSHEETS

3. Selecciona todos los 2 que encuentres

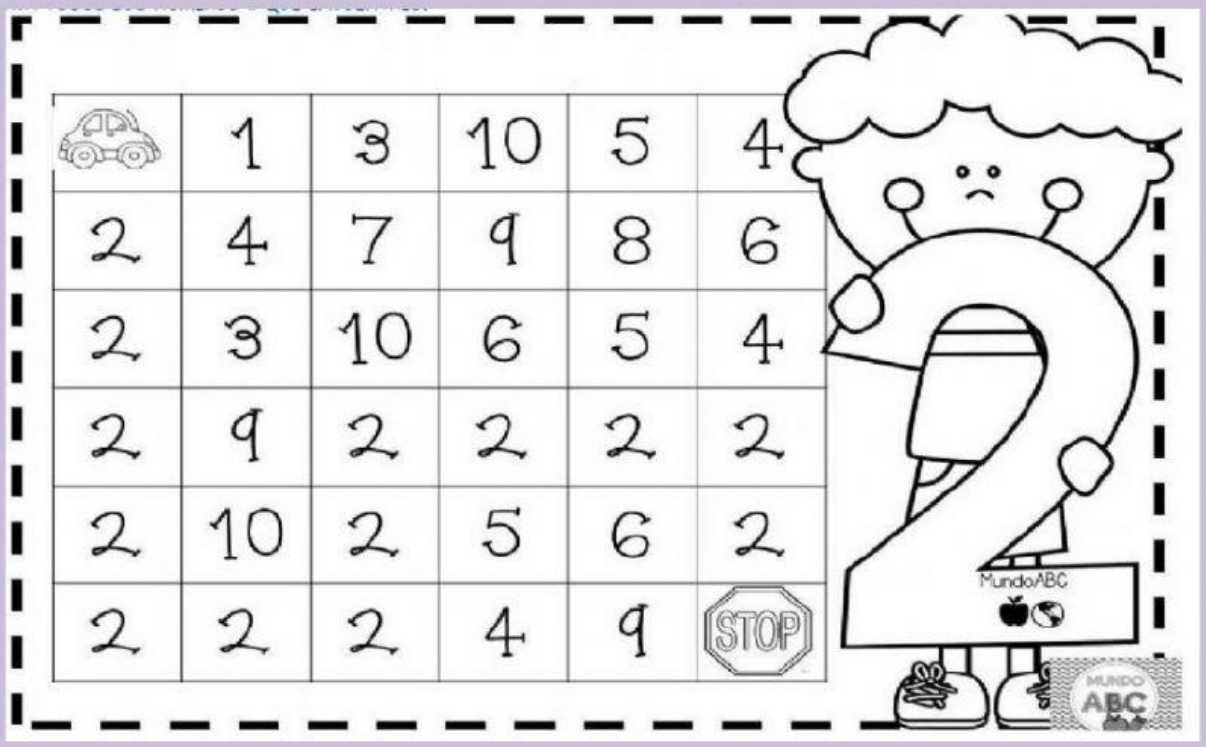

Enumera los círculos

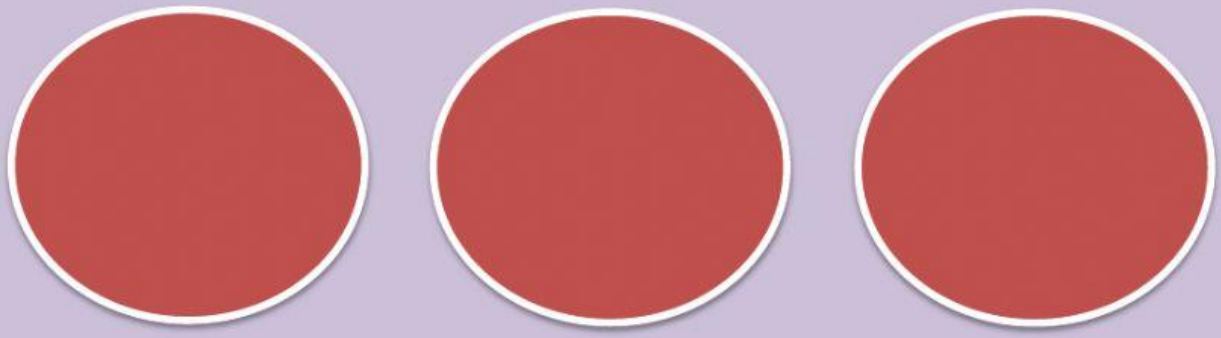

LIVEWORKSHEETS