SECRETARIA MUNICIPAL DE EDUCAÇÃO, CIÊNCIA E TECNOLOGIA

EDUCAÇÃO ILUMINA VIDAS

PREFEITURA DE CAMPOS UMA NOVA HISTÓRIA

ESCOLA MUNICIPAL CONSELHEIRO JOSINO	
LABORATÓRIO DE TECNOLOGIAS DIGITAIS	**Turma:** 2º ano
Aluno (a):	**Data:**
Professor (a): Andréa Jardim	**Código:** EF02CI04
Campo do Conhecimento: Ciências da Natureza	

AS PARTES DAS PLANTAS

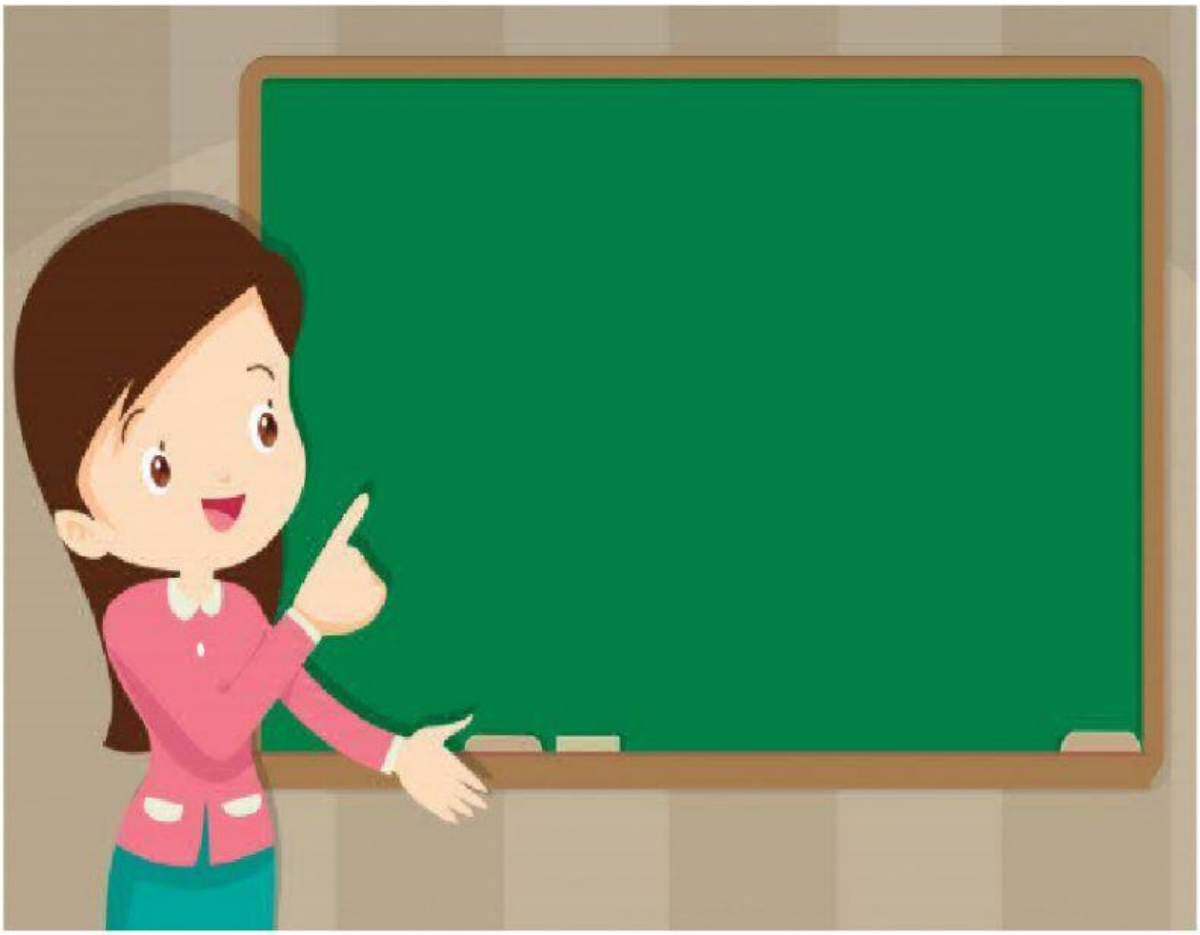

LIVEWORKSHEETS

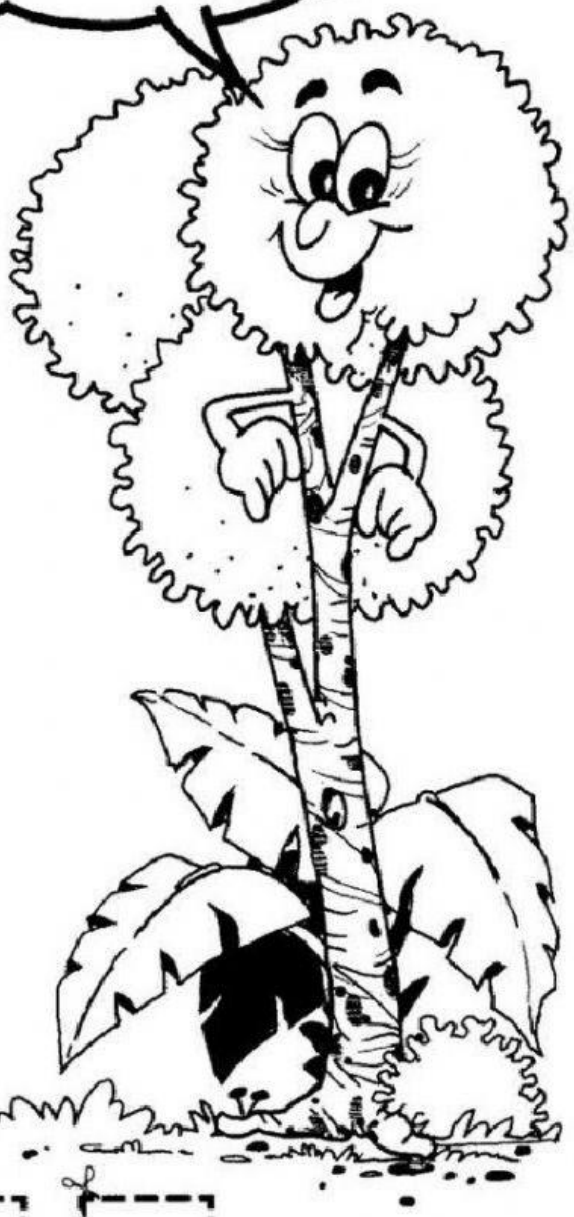

Arraste as fichas abaixo e cole nos espaços indicados.

PRENDE A PLANTA NA TERRA E ABSORVE A ÁGUA PARA ELA	
LEVA O ALIMENTO PARA AS OUTRAS PARTES DA PLANTA.	
SERVEM PARA A PLANTA RESPIRAR.	
PRODUZEM O FRUTO.	
DENTRO DELE FICAM AS SEMENTES.	

FLOR | FOLHA | RAIZ | FRUTO | CAULE

LIVEWORKSHEETS

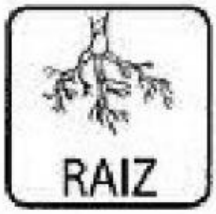

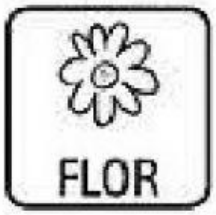

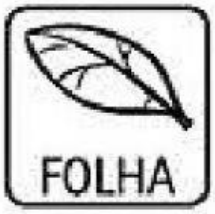

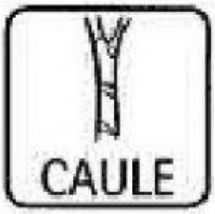

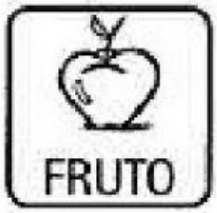

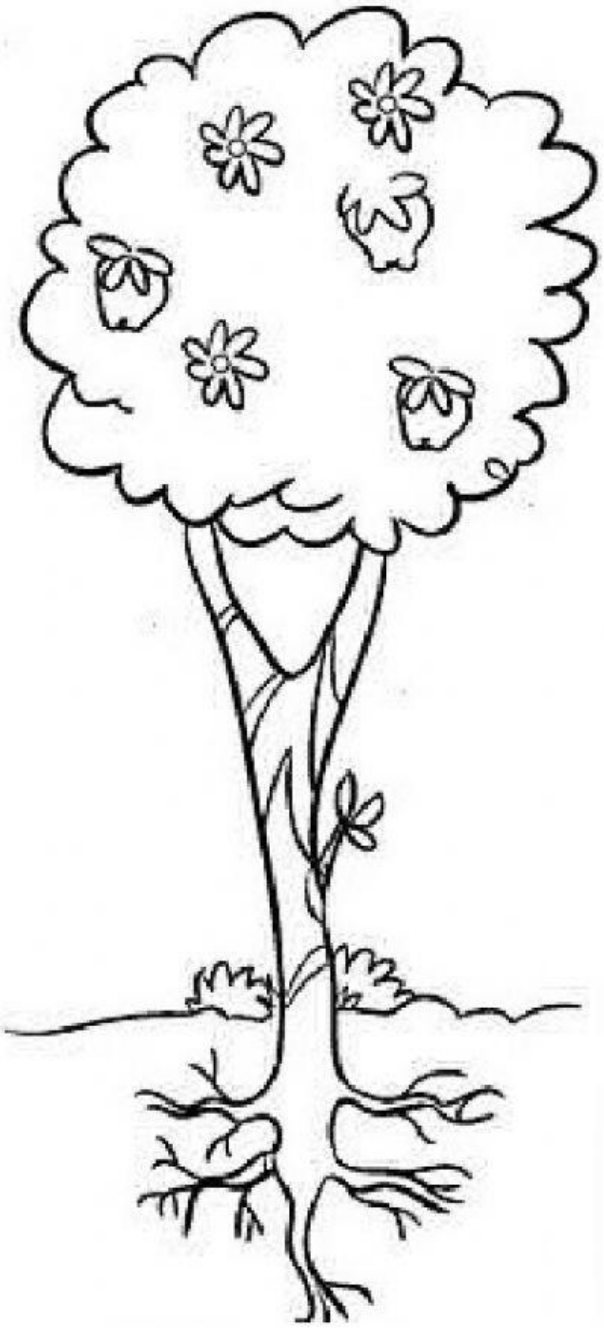

■ **LIGUE AS PARTES AO LOCAL ONDE ELA SE LOCALIZA NA PLANTA**

LIVEWORKSHEETS

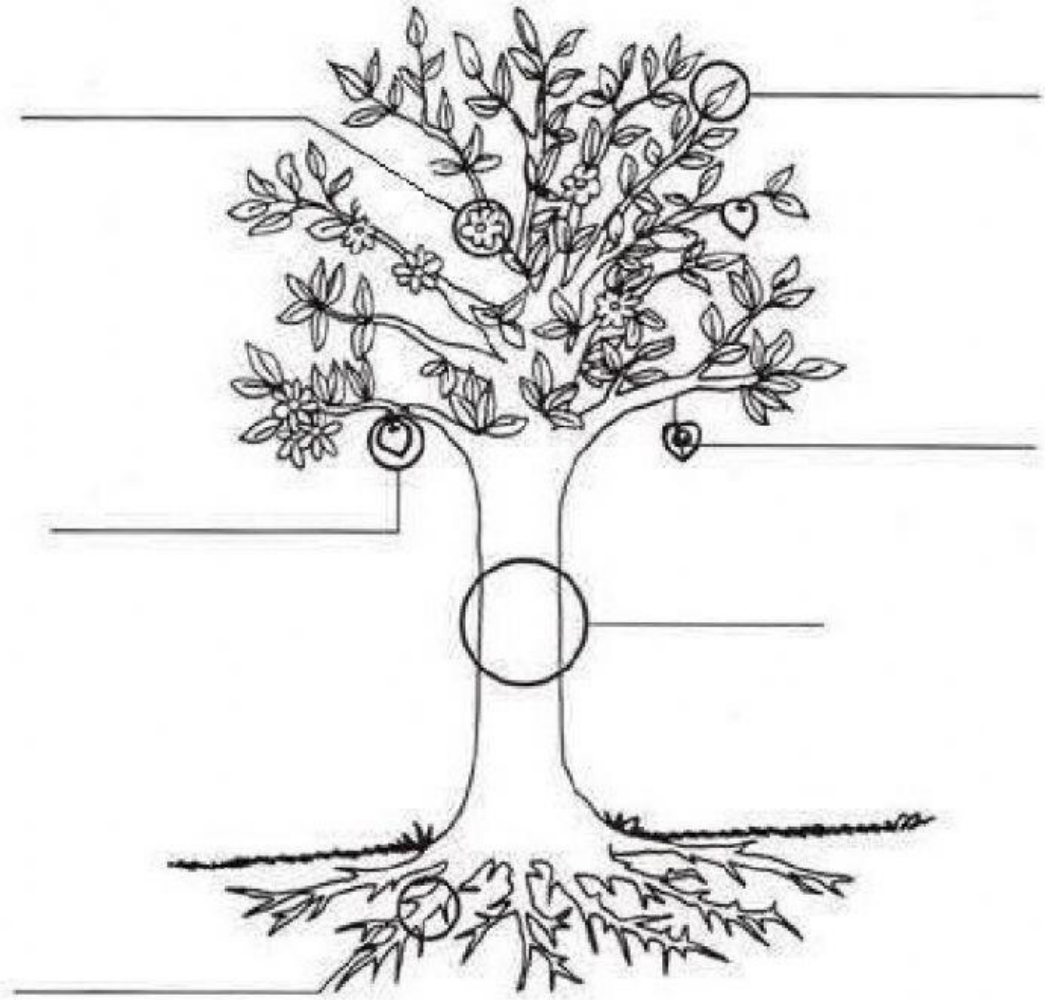

- **ESCREVA AS PARTES DAS PLANTAS OBSERVANDO O BANCO DE PALAVRAS.**

RAIZ - FLOR - CAULE - FRUTO - FOLHA

LIVEWORKSHEETS