Conpleta la serie de 5 en 5. Escribe después en los cuadros la serie que has creado.

Contamos de 5 en 5

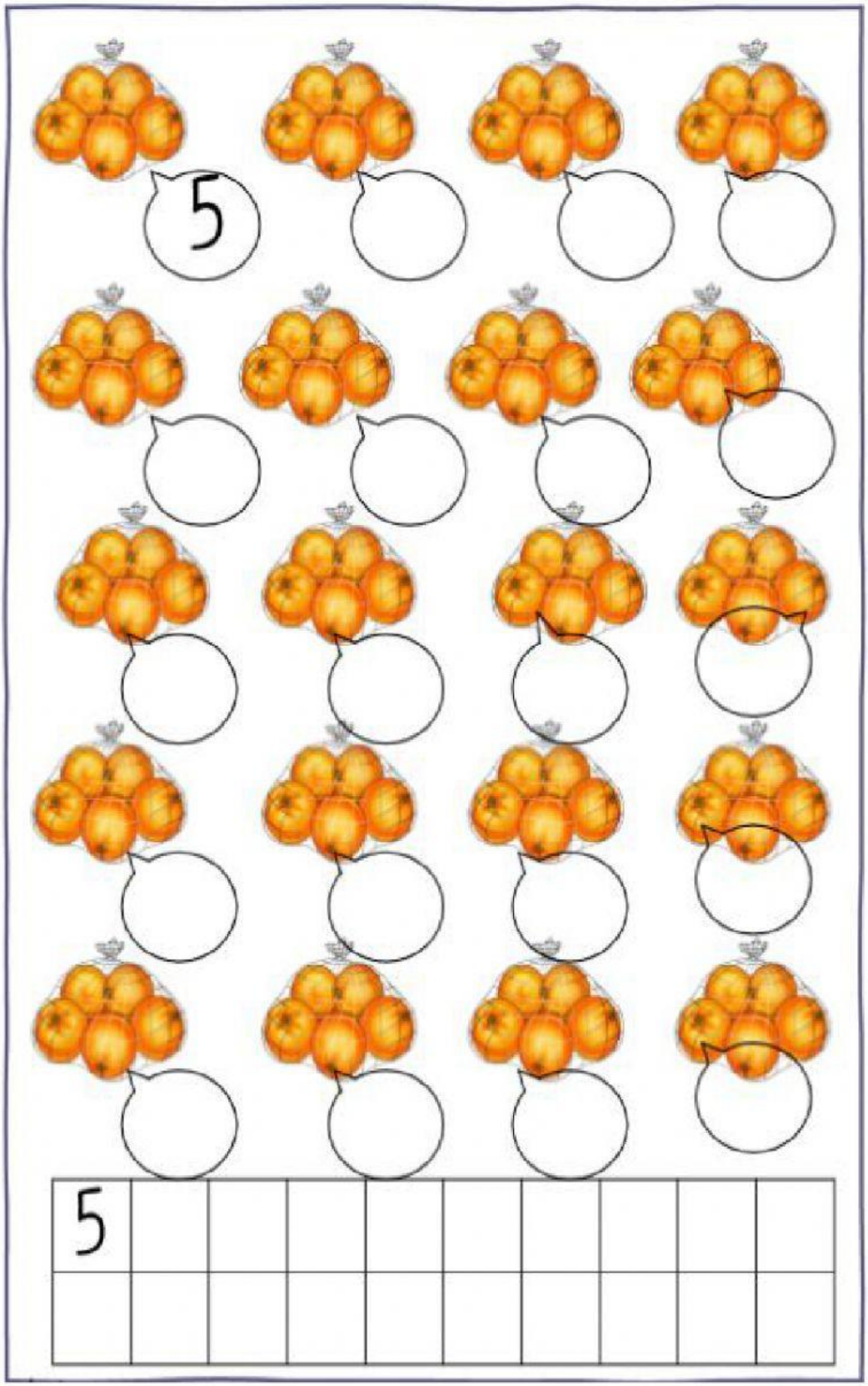

LIVEWORKSHEETS