ALLFREEWORKSHEETS

Les fractions équivalentes : Je détermine la fraction d'un ensemble d'objets (1)

Consigne 1 : **Écris** la fraction d'objets coloriés. **Écris** la relation mathématique qui lie les deux fractions équivalentes (x ou :).

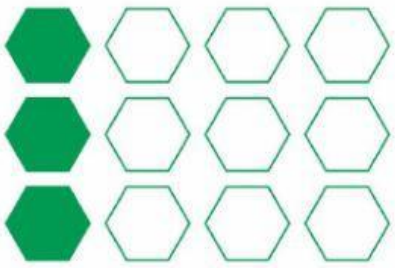

$\frac{\quad}{12} = \frac{\quad}{4}$

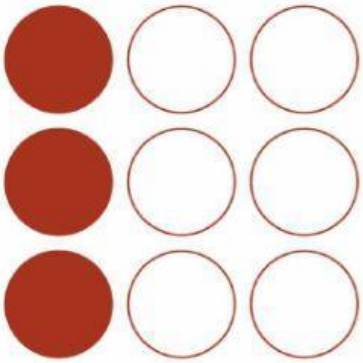

$\frac{\quad}{9} = \frac{\quad}{3}$

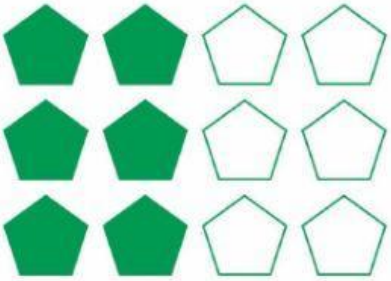

$\frac{\quad}{12} = \frac{\quad}{4} = \frac{\quad}{2}$

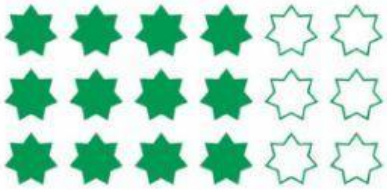

$\frac{12}{\quad} = \frac{4}{\quad} = \frac{2}{\quad}$

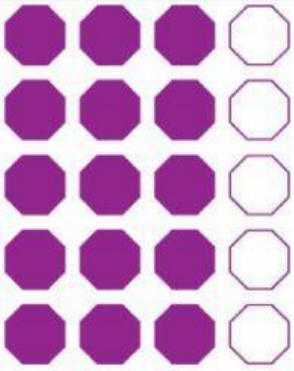

$\frac{15}{\quad} = \frac{3}{\quad}$

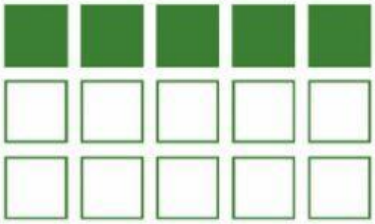

$\frac{5}{\quad} = \frac{1}{\quad}$