ÁNGULOS

1.

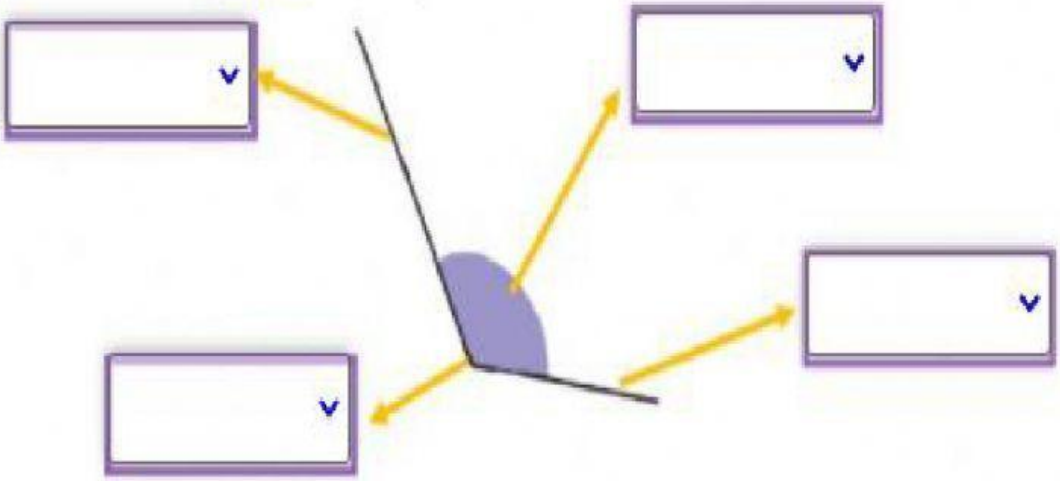

Señala las partes del ángulo.

2.

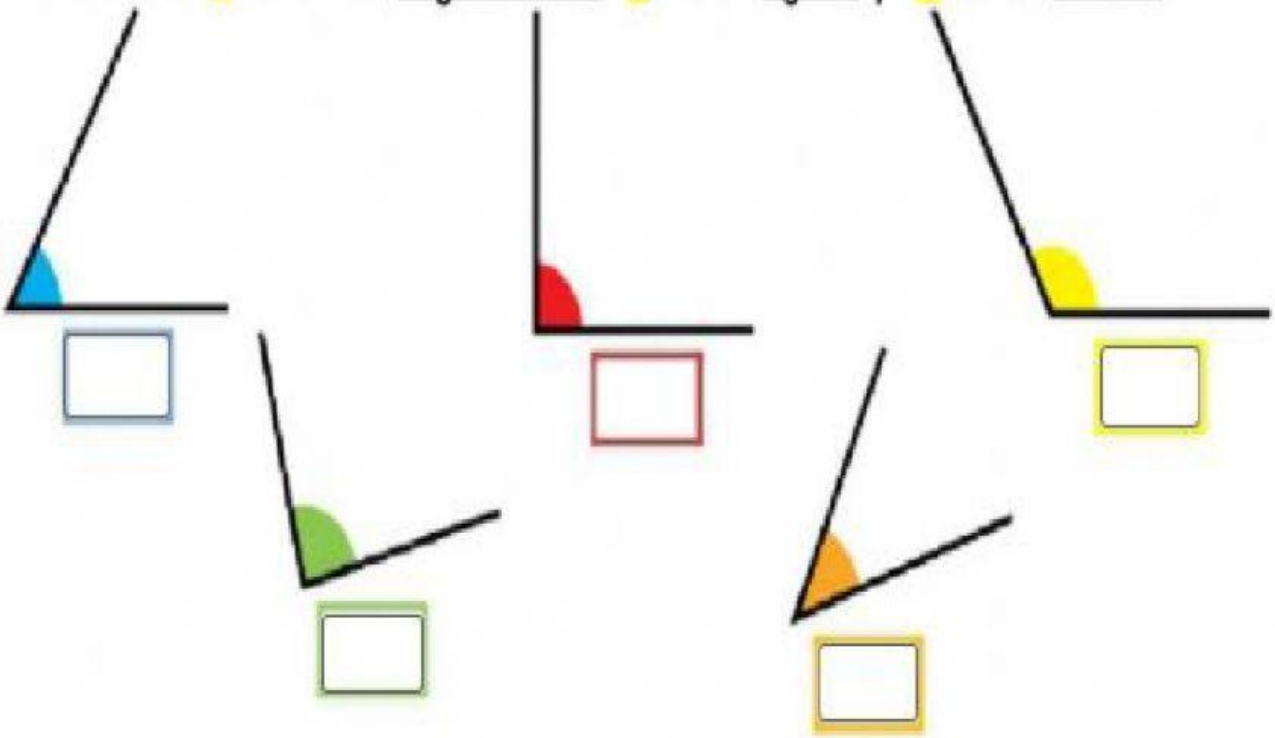

¿Qué tipo de ángulo es?

Escribe "R" si es un ángulo recto, "A" si es agudo y "O" si es obtuso.

LIVEWORKSHEETS

TIPOS DE ÁNGULOS

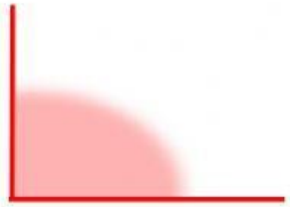

ÁNGULO RECTO

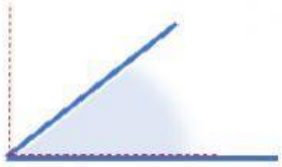

ÁNGULO AGUDO

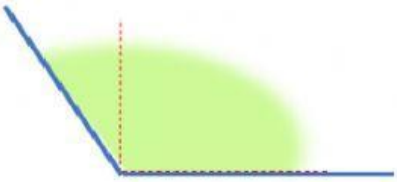

ÁNGULO OBTUSO

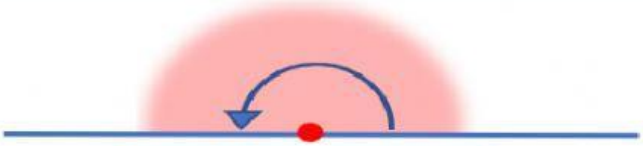

ÁNGULO LLANO

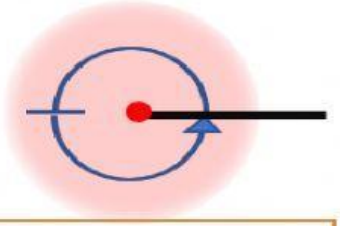

ÁNGULO COMPLETO

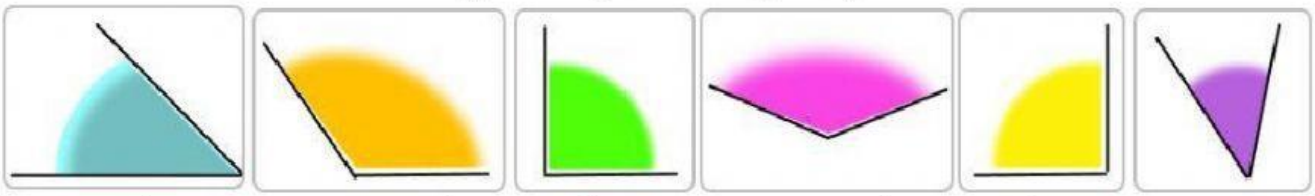

Clasifica estos ángulos según sean agudos, obtusos o rectos.

ÁNGULOS AGUDOS	ÁNGULOS RECTOS	ÁNGULOS OBTUSOS

LIVEWORKSHEETS

1. Completa con estas palabras:

LLANO	COMPLETO	RECTO	AGUDO	OBTUSO	90°

Este ángulo 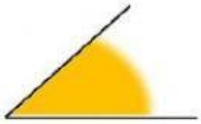 es un ángulo _____

Un ángulo recto mide _____

Este ángulo 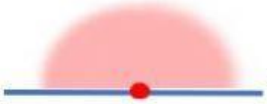 se llama ángulo _____

Este ángulo 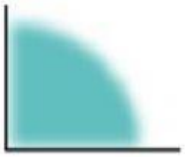 es un ángulo _____

Este ángulo 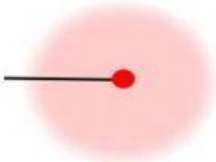 es un ángulo _____

Este ángulo 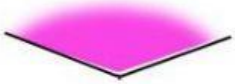 es un ángulo _____

LIVEWORKSHEETS