





¡Cuántas tapitas!

Los chicos tienen tapitas de colores.



¿Cuántas tiene cada uno?

¿Cuántas hay en total?

¿Cuántas tapitas hay?



14

10

11



NOMBRE: _____ APELLIDO: _____