EJERCICIO DE MATEMÁTICAS

Valor: 30 puntos

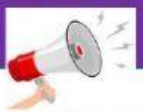

COMPLETA EL PATRÓN CON LA IMAGEN, COLOR O FIGURA QUE SIGUE.

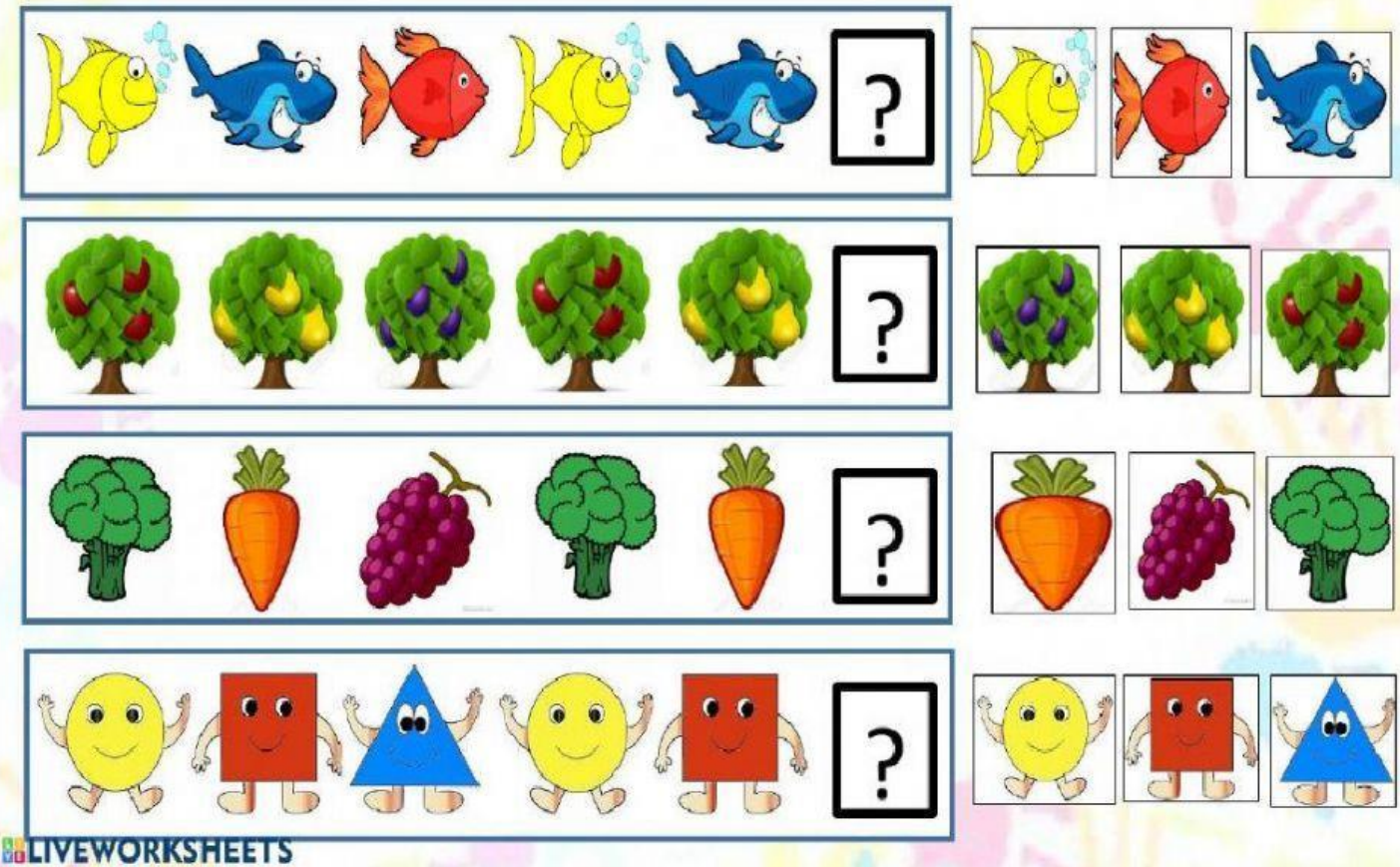

LIVEWORKSHEETS

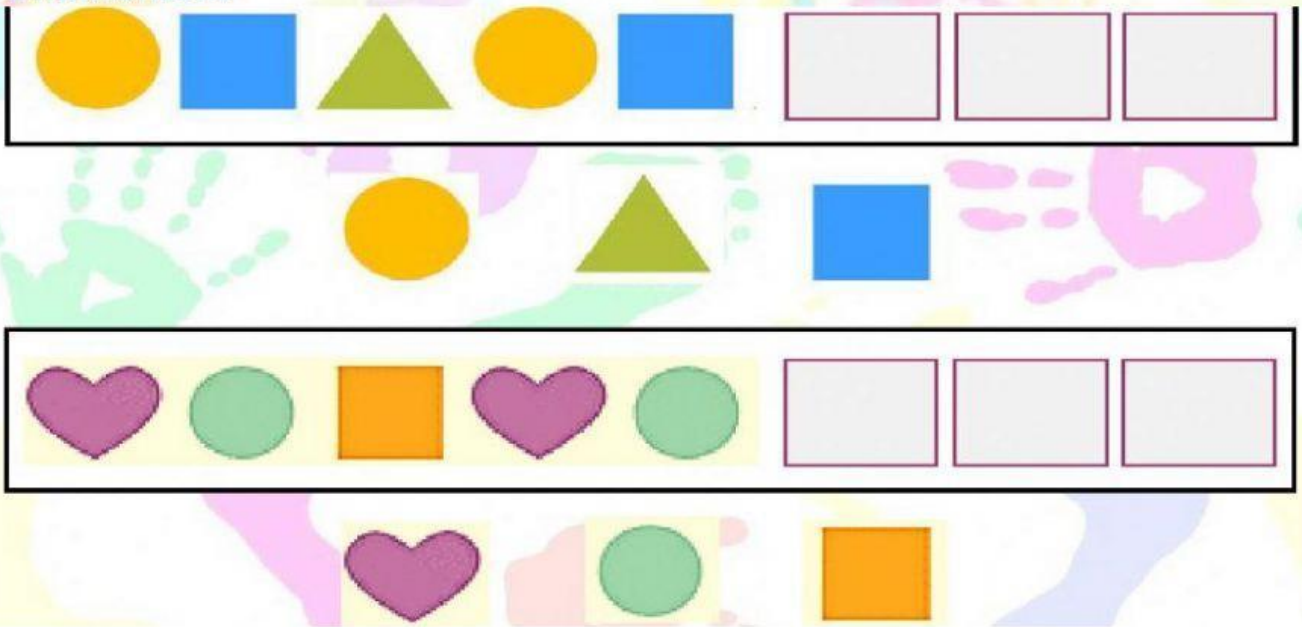

LIVEWORKSHEETS

2.

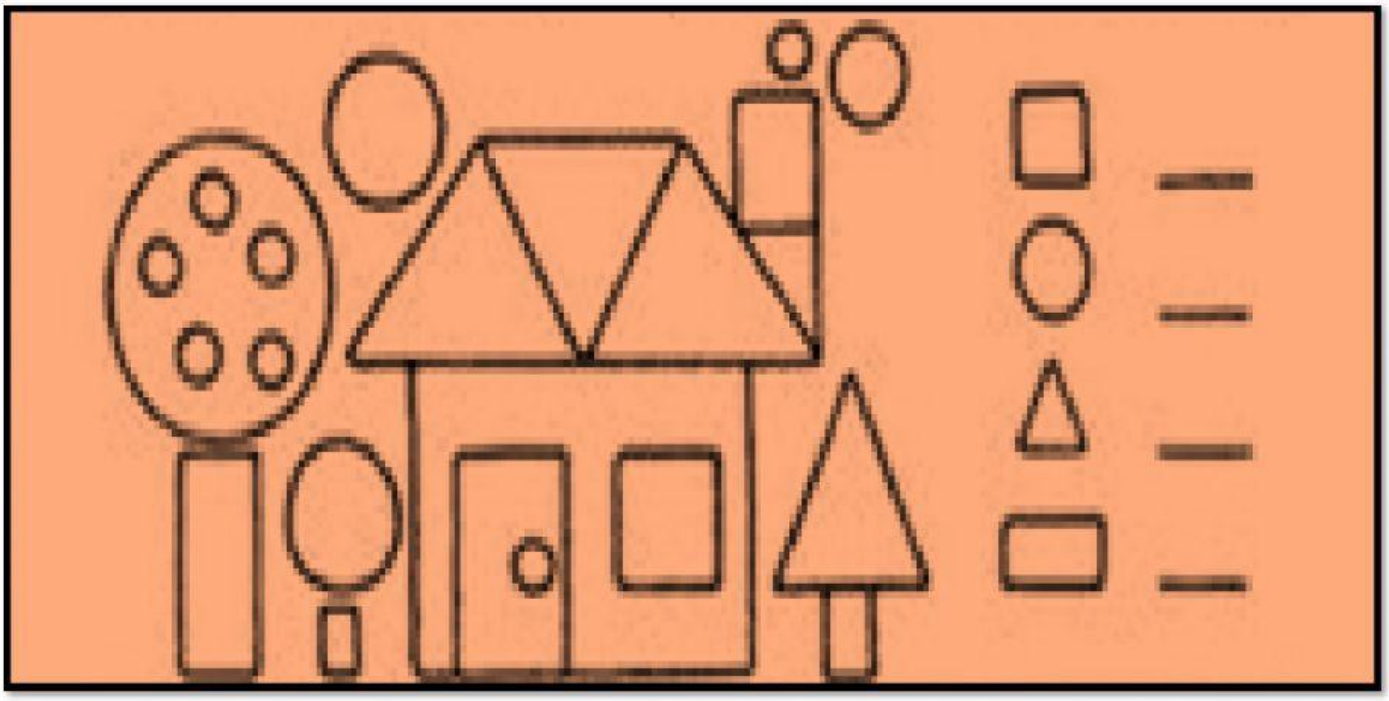

Observa el dibujo y escribe el número que corresponde a la cantidad de figuras.

3.

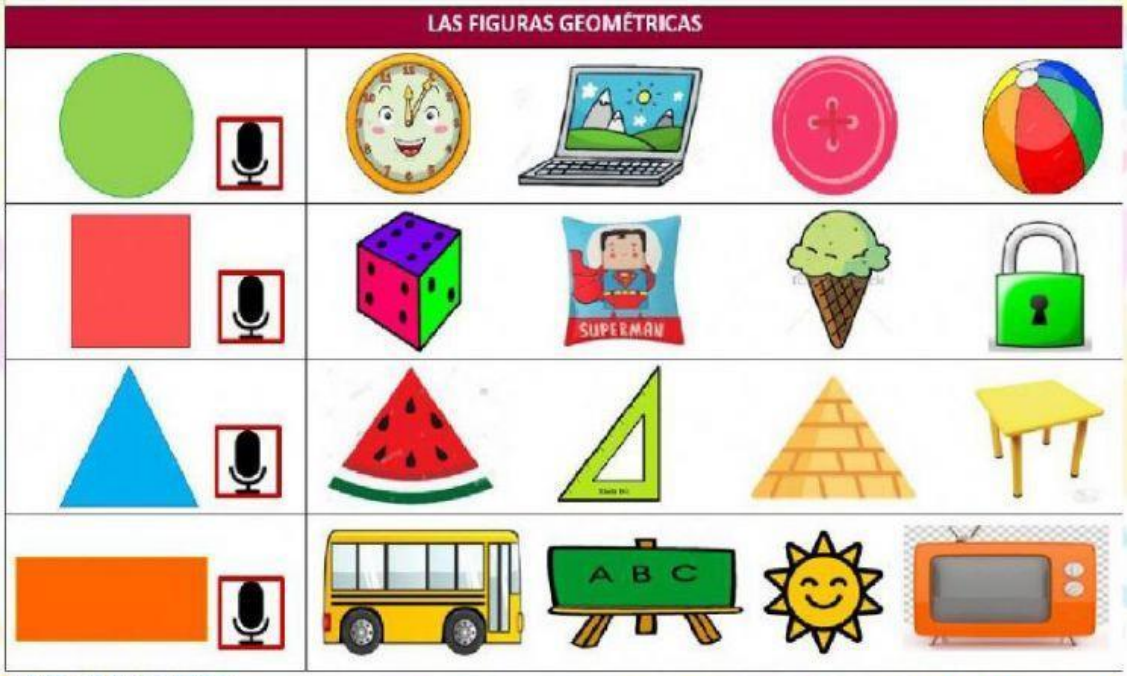

♥ SELECCIONA LOS OBJETOS QUE TIENEN LA FORMA DE LA MUESTRA.

LIVEWORKSHEETS

LIVEWORKSHEETS

4.

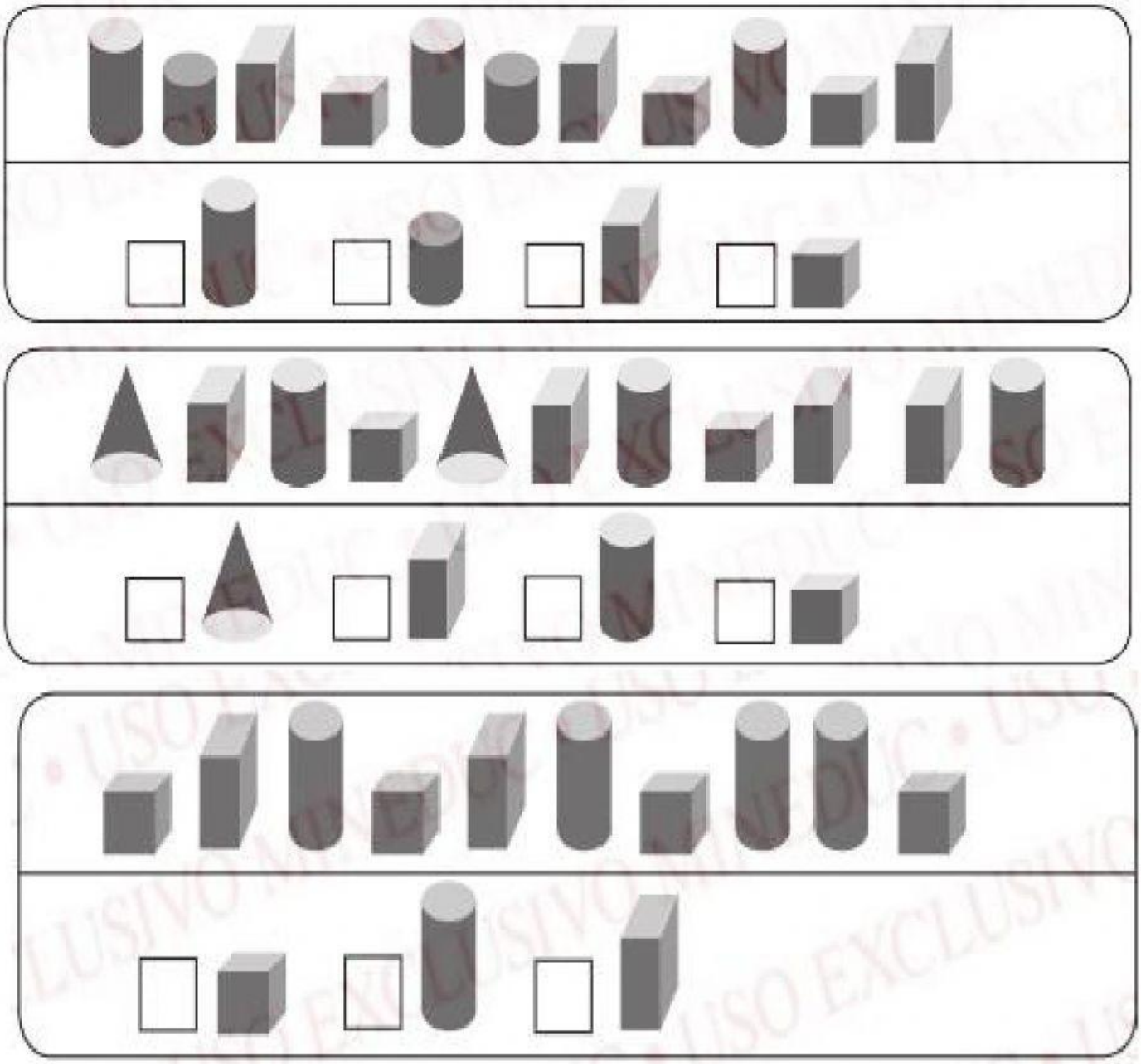

Observa cada imagen y marca el objeto que no corresponde a la secuencia.

LIVEWORKSHEETS