1

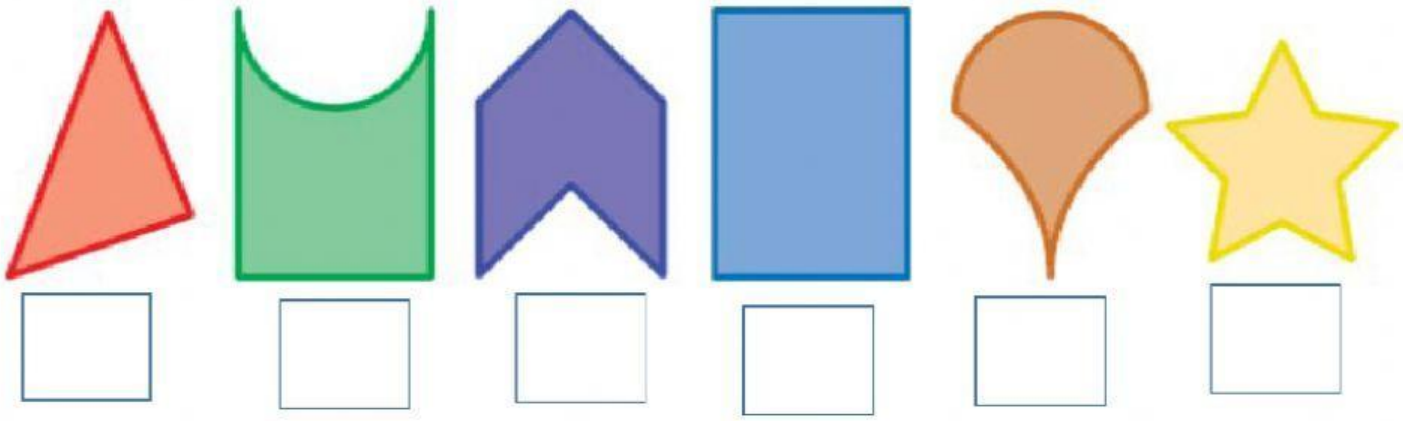

¿Cuáles de estas figuras no son polígonos? Escribe SI o NO

2

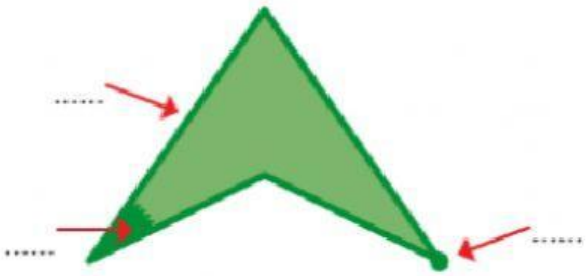

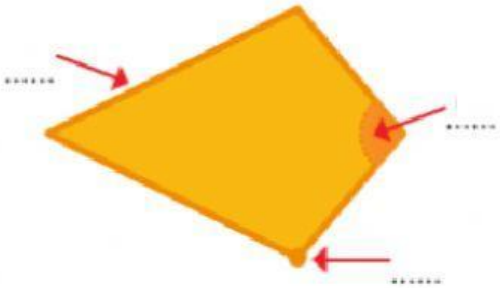

Escribe los elementos de los polígonos que se indican en las flechas.

3

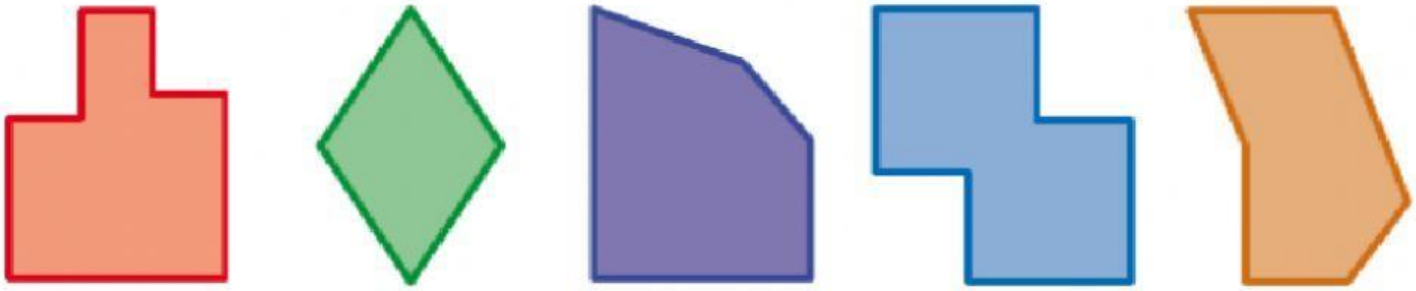

Nombra estos polígonos según su número de lados:

....

LIVEWORKSHEETS

4

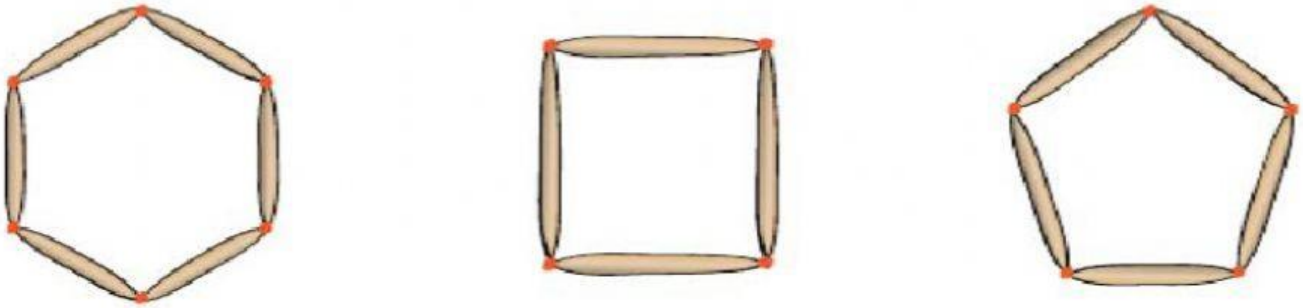

Completa la tabla fijándote en estos polígonos que se ha formado con palillos.

Nombre	Lados	Vértices	Ángulos
	6		
		4	
Pentágono			

¿Cuántos lados y vértices crees que tiene un heptágono?

Lados:.....

Vértices .....

5

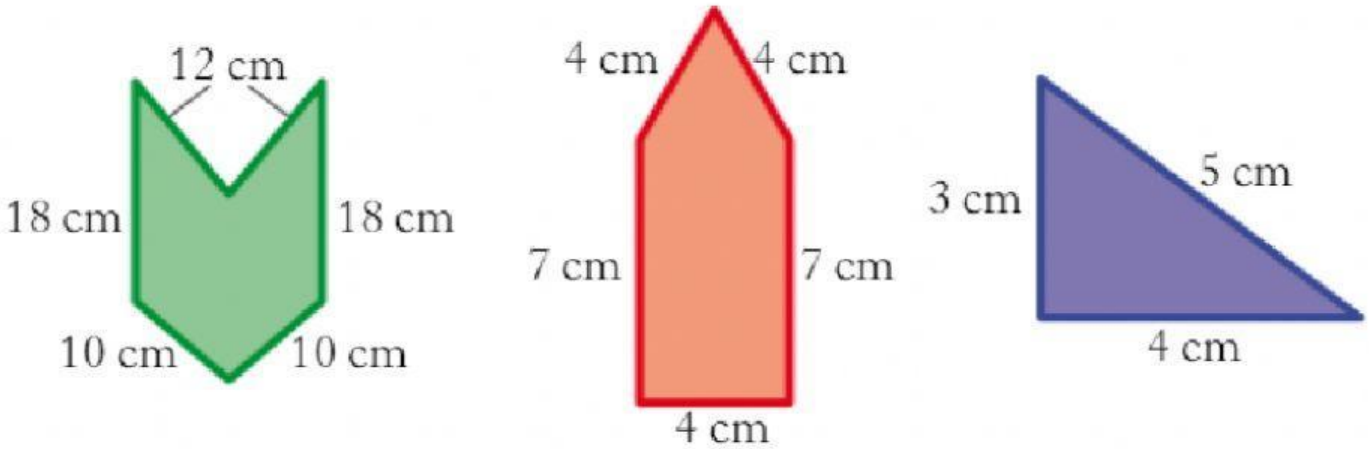

¿Cuál es el perímetro de estos polígonos?

P=..... cm P=..... cm P=.....cm

(CALCULA EL RESULTADO Y ESCRIBE SOLO EL TOTAL QUE TE DA)

LIVEWORKSHEETS