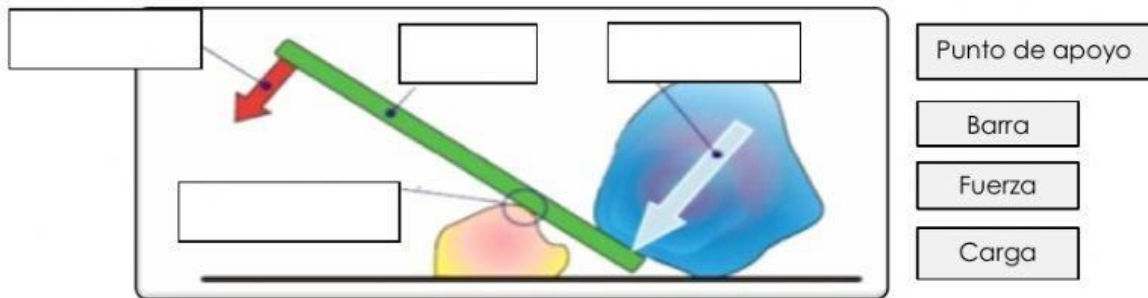



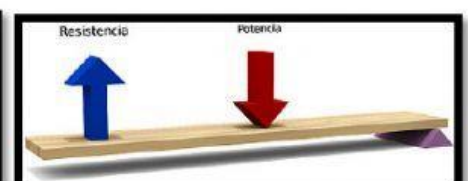

1. Arrastra los elementos de la palanca hasta su lugar correcto



2. Arrastra los elementos de la patea hasta su lugar correcto



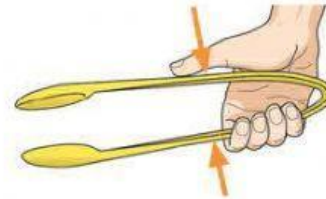
3. Indica que tipo de palanca corresponde a cada imagen



4. Indica de qué grado de palanca son los siguientes elementos














5. Identifica en cada uno de los objetos la resistencia a vencer (R), punto de apoyo o fulcro (PA) y la fuerza (F) e indica el tipo de palanca que corresponde.



