MATEMÁTICAS 5º PRIMARIA

TEMA 14

ALUMNO:

COMPLETA LA SIGUIENTE INFOGRAFÍA SELECCIONANDO LA RESPUESTA CORRECTA, UNIENDO LOS NOMBRES O PONIENDO SU NOMBRE DONDE CORRESPONDA

Vértice

Arista

Cara lateral

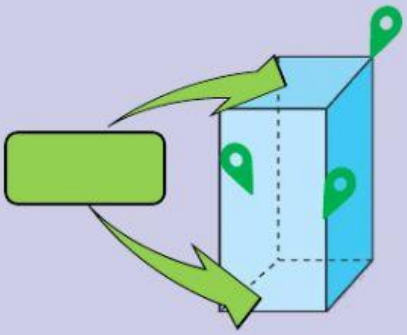

Los prismas son _____ que tienen _____ bases iguales y _____. Las caras laterales son _____

Arista

Cara lateral

Cúspide

Base

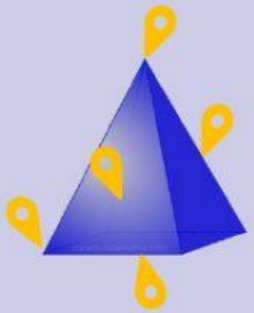

Las pirámides son _____ que tienen _____ base. Las caras laterales son _____

Vértice

COMPLETA LA SIGUIENTE INFOGRAFÍA ESCRIBIENDO EL NOMBRE DE LAS FIGURAS Y COMPLETANDO LOS TEXTOS

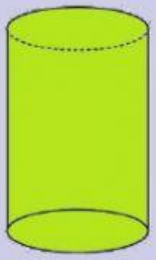

Tienen _____ superficie _____ y _____ superficies _____

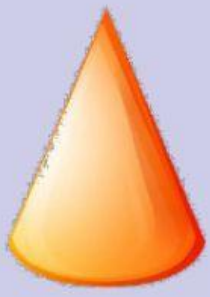

Tienen _____ superficie _____ y _____ superficie _____

FERNANDO JOSÉ PRADOS GARRIDO

LIVEWORKSHEETS