ELEMENTOS DEL PENTAGRAMA

1) ¿Como se llaman los elementos del pentagrama?
2)

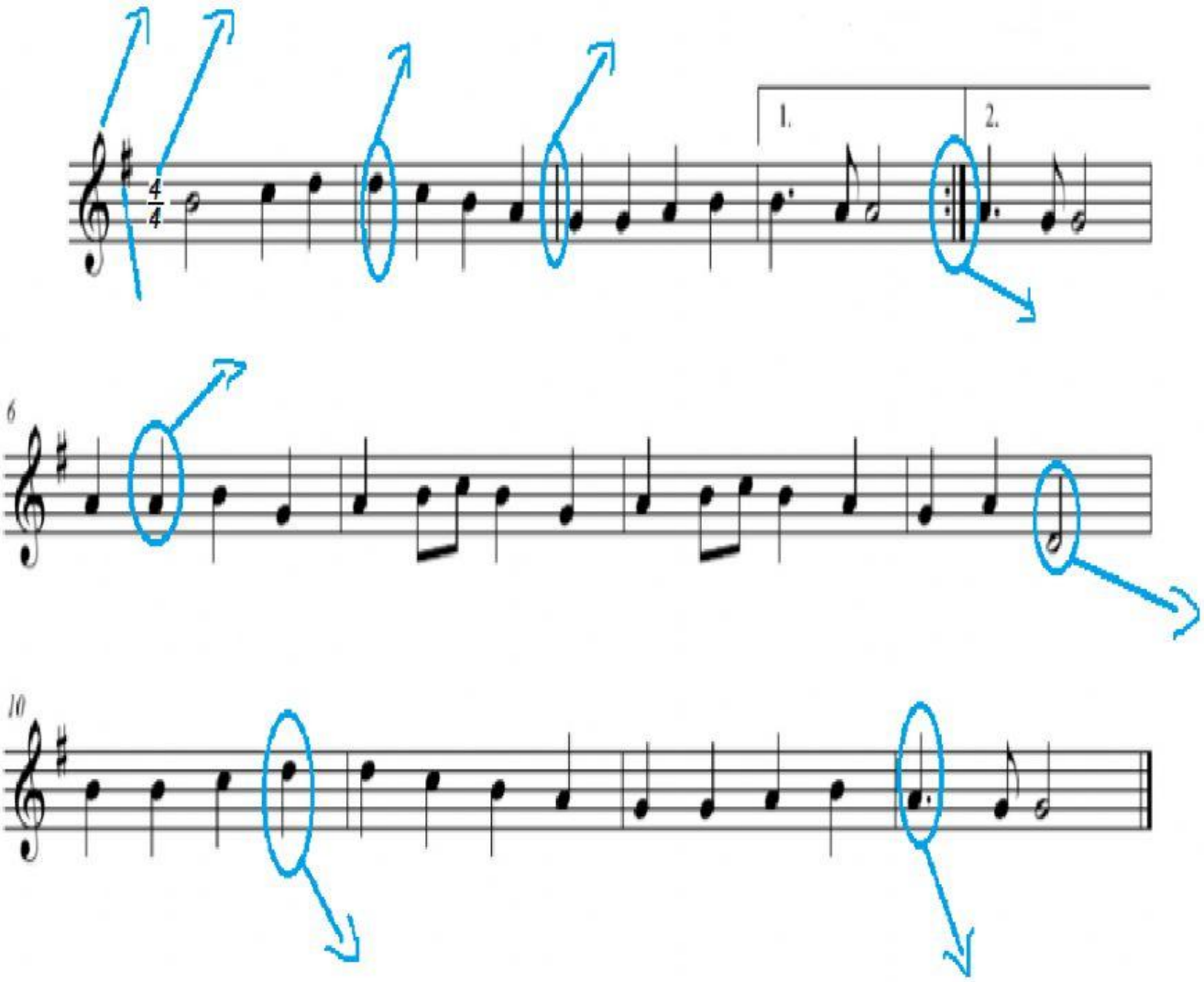

Identifique las figuras musicales

Mariolys pedroza

LIVEWORKSHEETS

3)

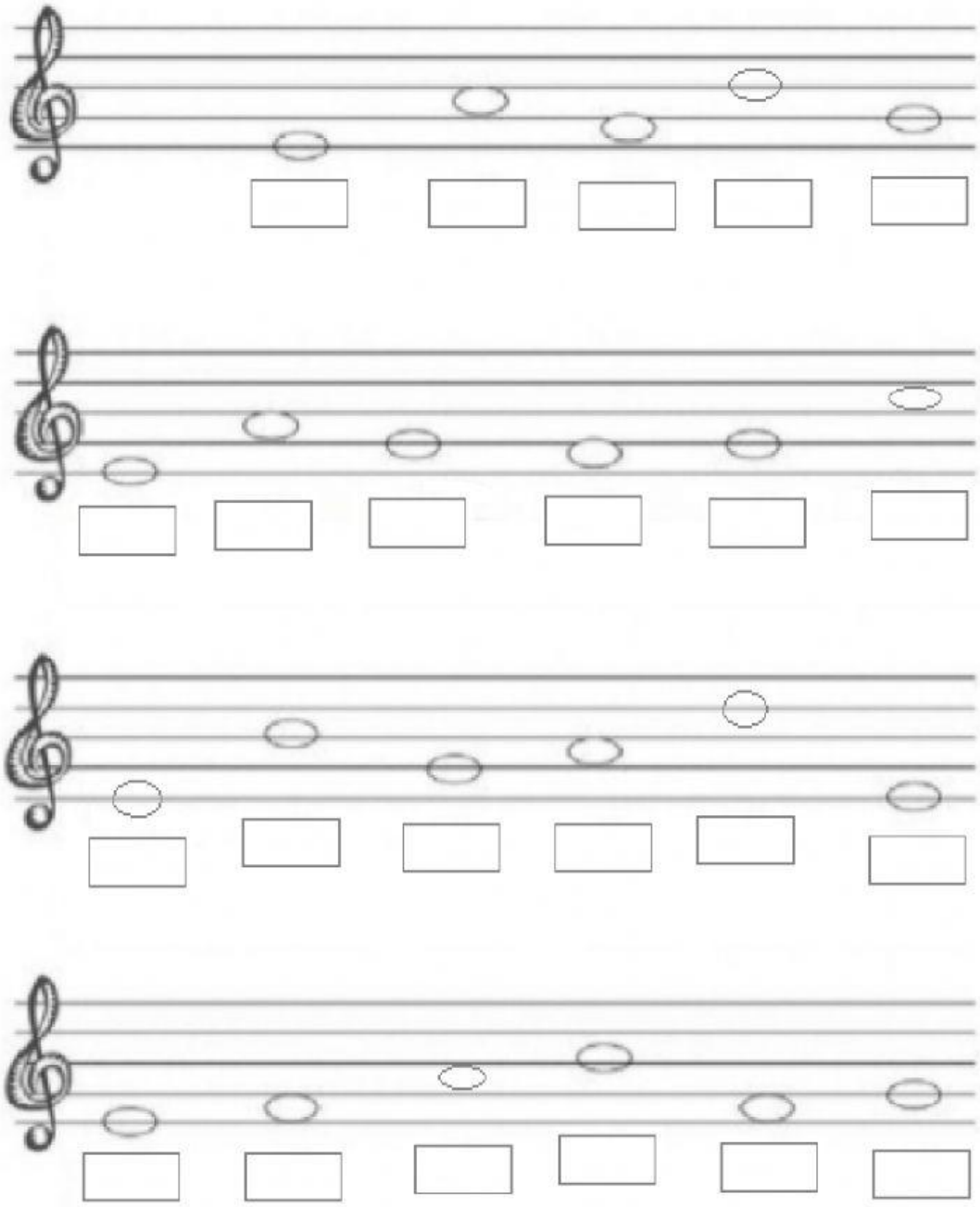

Coloca el nombre de cada una de estas notas en el pentagrama.

Mariolys pedroza

LIVEWORKSHEETS

LLAVES MUSICALES

1)

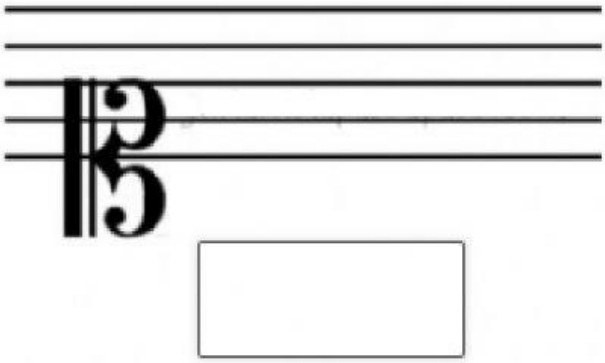

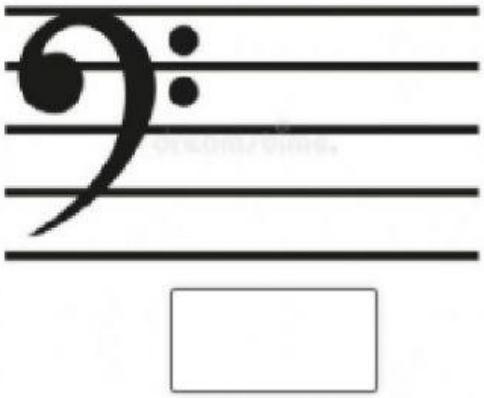

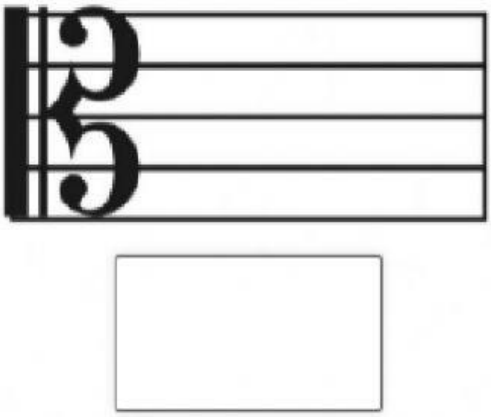

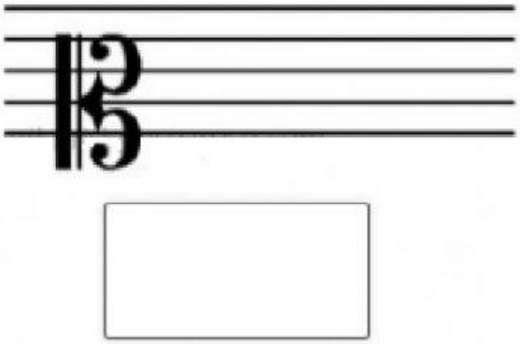

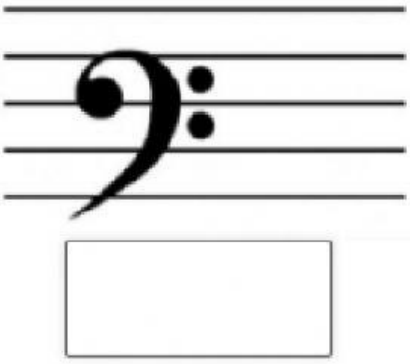

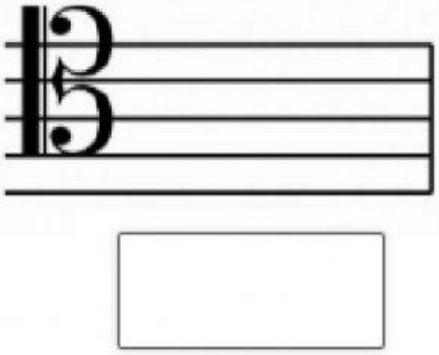

¿Qué llaves son estas?

Mariolys pedroza

LIVEWORKSHEETS

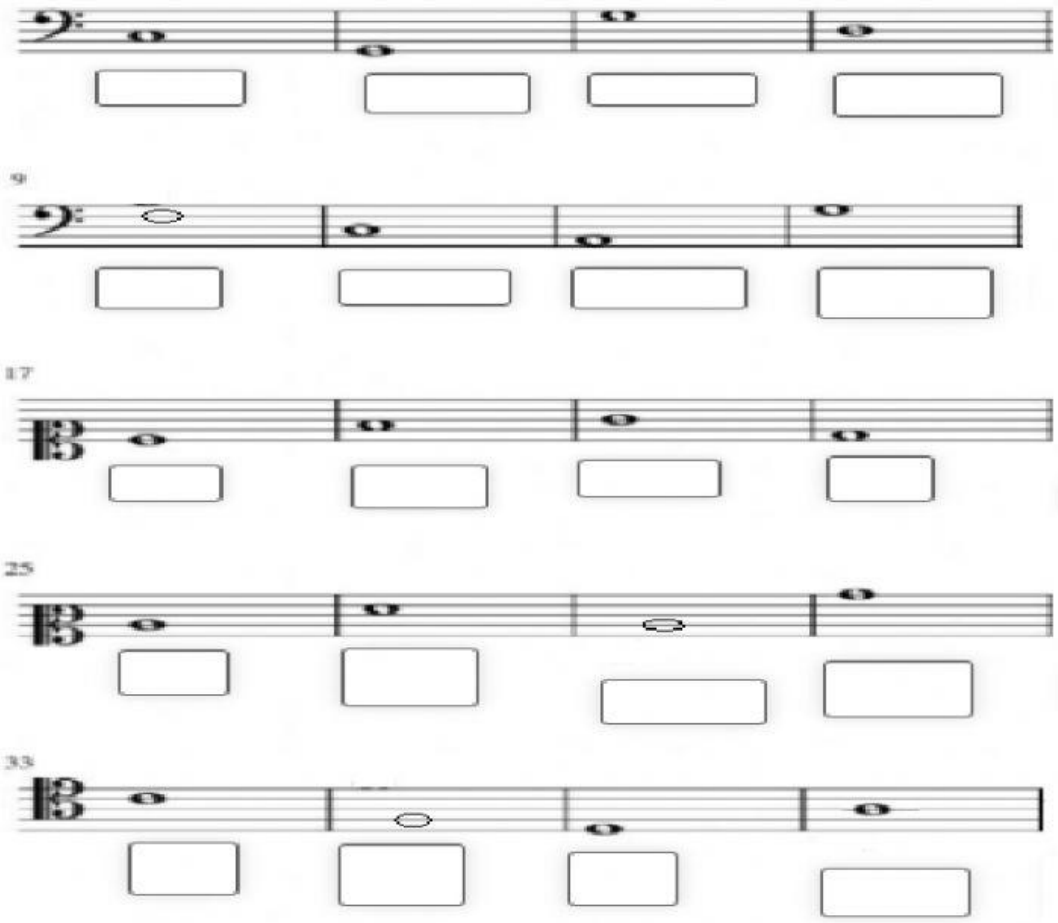

2) Para que sirven las llaves y cuales son las posiciones de las llaves.?

3) ¿Para qué sirve la armadura? Da un ejemplo

4) ¿Qué nos indica el indicador de compas? Da un ejemplo en un compás de ¾

Mariolys pedroza

LIVEWORKSHEETS

Notas musicales

1)

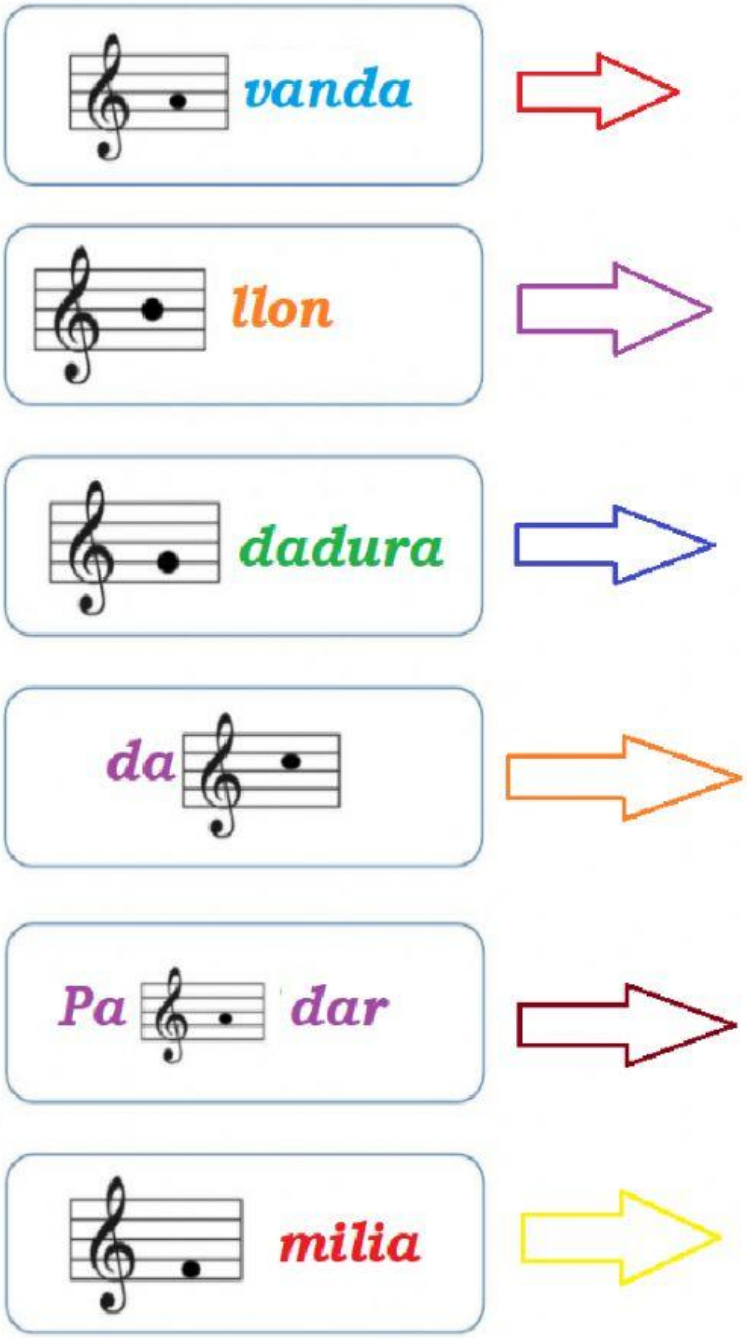

Completa las palabras a partir de la nota en el pentagrama

Mariolys pedroza

LIVEWORKSHEETS