Colegio Cristóbal Colón
Sección Primaria
Ciclo Escolar 2020-2021

Ejercicio de reforzamiento Matemáticas 6° Grado 5o. Bloque.

Escribe el nombre del poliedro, número de vértices, aristas o caras que corresponda a cada figura.

Nombre	Imagen	Vértices (V)	Aristas (A)	Caras (C)
	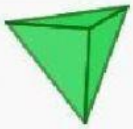			4
	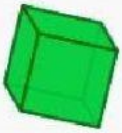		12	
Octaedro	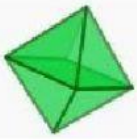		12	
	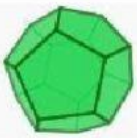	20		
Icosaedro	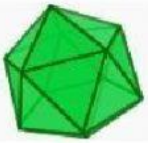		30	
	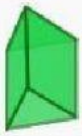			5
Prisma rectangular	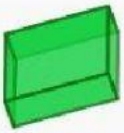		12	
	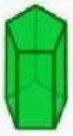	10		
	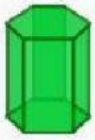	12		
Pirámide cuadrangular	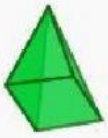		8	

LIVEWORKSHEETS