I. E. P.
DIVINO MAESTRO
LOS CEDROS CHORRILLOS

Ficha interactiva:

Jugamos con los números

GRADO: 1er grado de primaria **ÁREA:** Matemática

1.

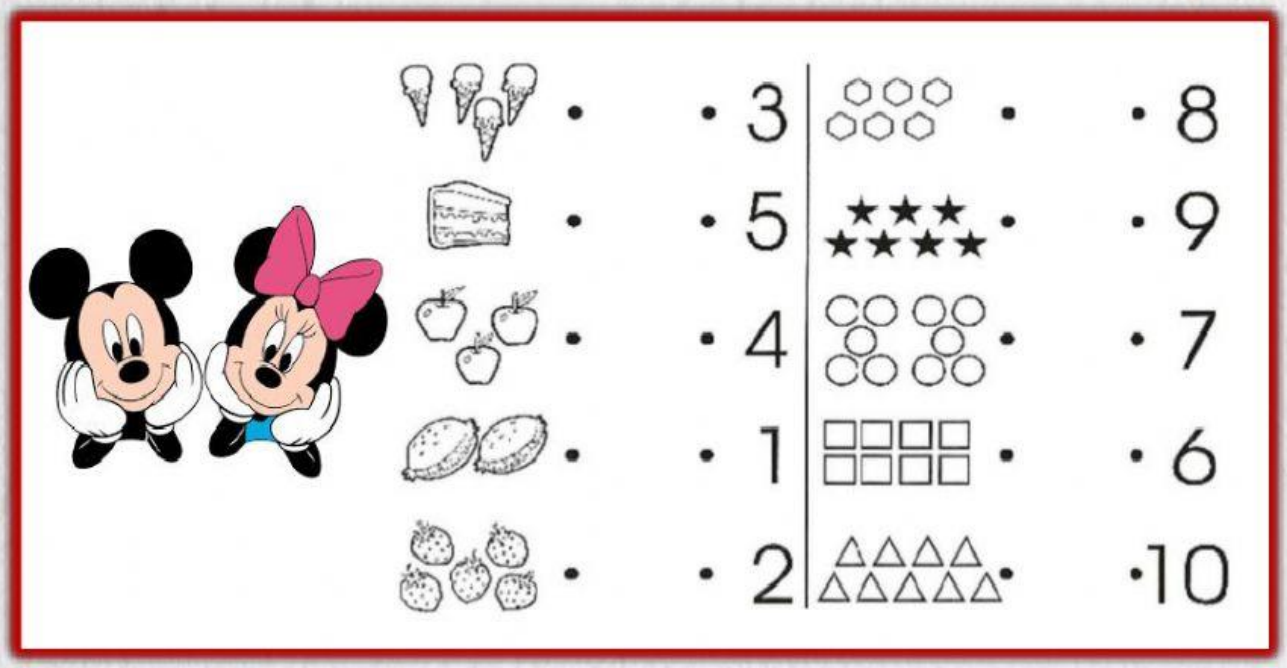

Ayuda a Mickey y Minie a relacionar cada grupo con el número que corresponde:

2.

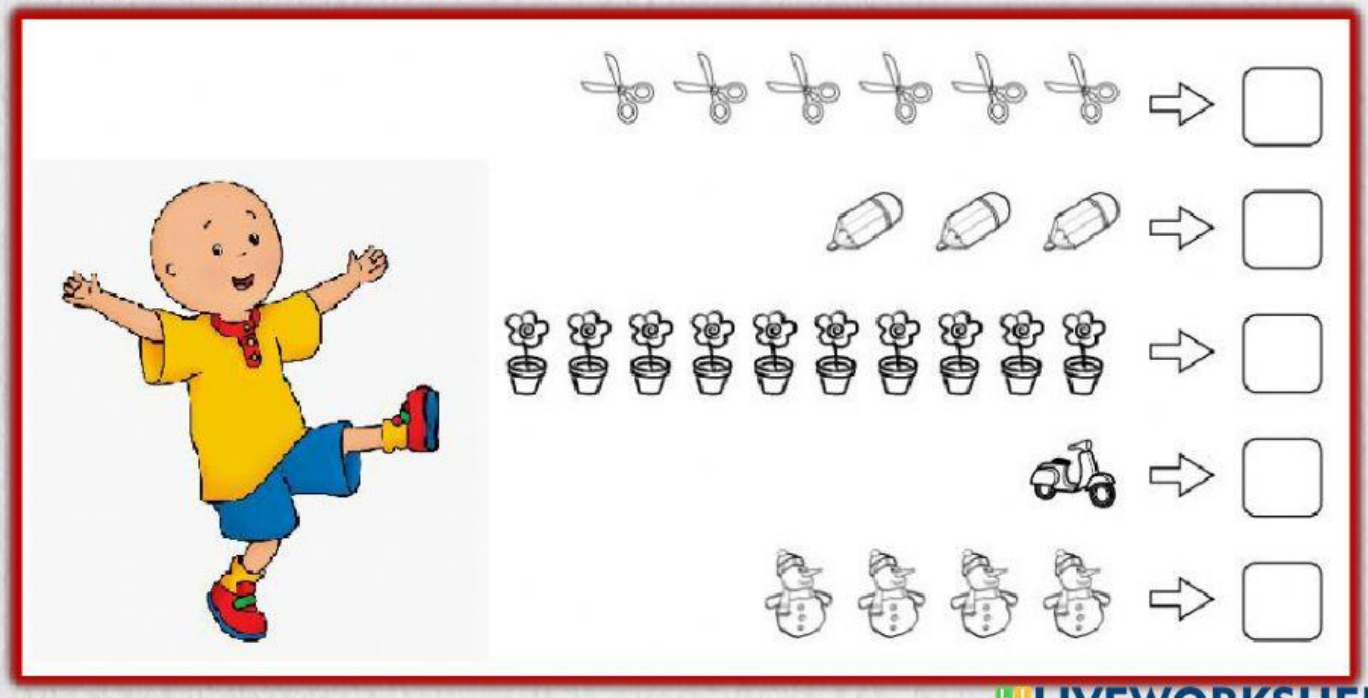

Caillou debe contar y seleccionar el número que corresponde a cada grupo. ¿Podemos ayudarlo?

LIVEWORKSHEETS