RECOLECCIÓN DE DATOS Y ENERGÍA RENOVABLE

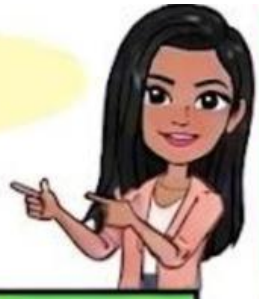

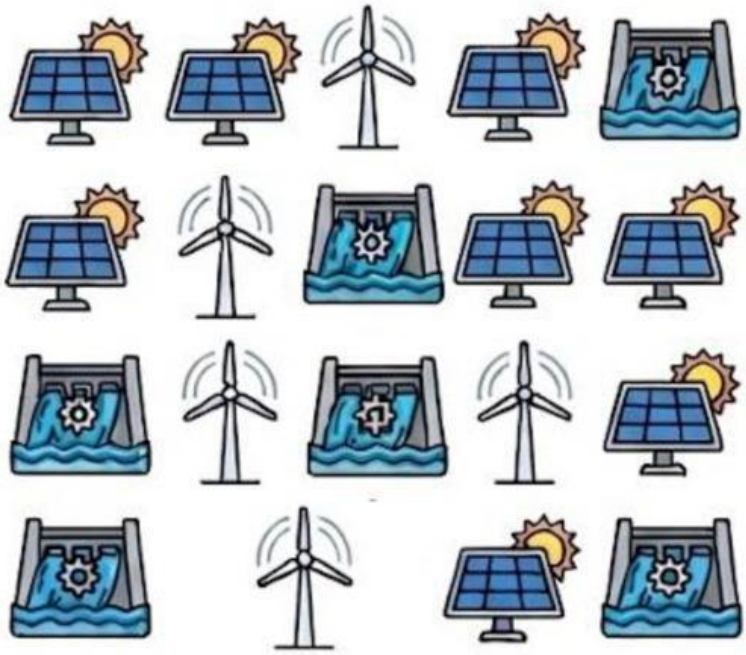

ELEMENTOS	TOTAL
TOTAL	

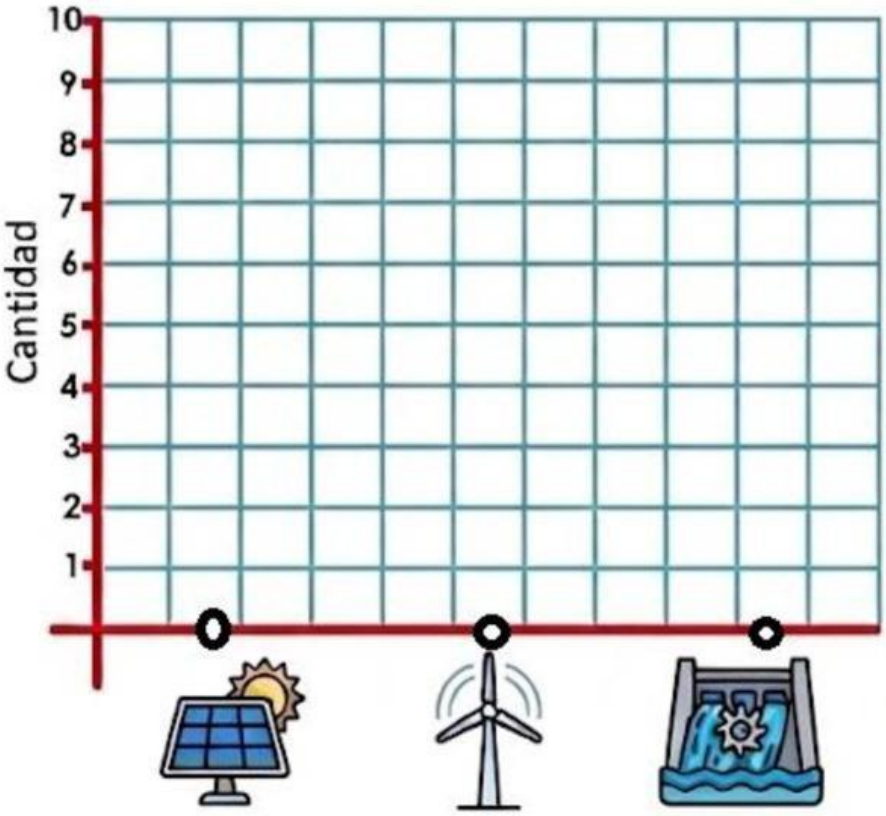

-Representa en el gráfico de barras y responde las preguntas.

Título: .....

1. ¿Qué elemento de energía se repite más?

2. ¿Qué elemento de energía se repite menos?

3. ¿Cuántas turbinas eólicas más que paneles solares hay?

4. ¿Cuántos elementos hidroeléctricos hay en total?

LIVEWORKSHEETS