Fracciones

Une con flechas siguiendo el ejemplo

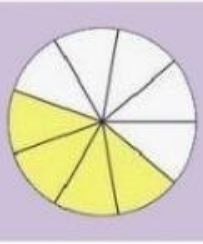	$\frac{3}{5}$	Dos tercios
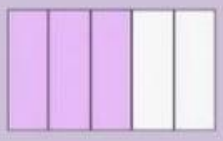	$\frac{4}{12}$	Un medio
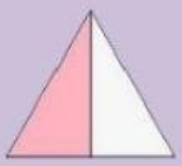	$\frac{2}{3}$	Tres quintos
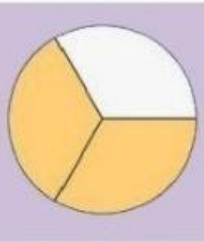	$\frac{4}{9}$	Cuatro doceavos
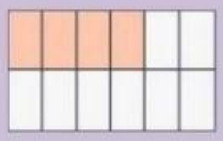	$\frac{1}{2}$	Cuatro Sextos
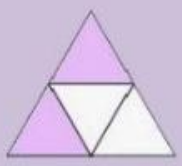	$\frac{2}{4}$	Cuatro novenos
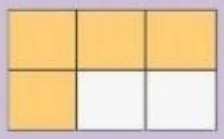	$\frac{4}{6}$	Dos cuartos

LIVEWORKSHEETS

LIVEWORKSHEETS