2. Padankan objek yang sepadan dengan bentuk 3D.

a. 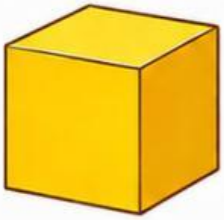 • • 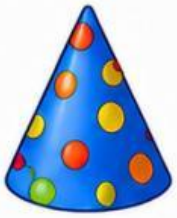

b. 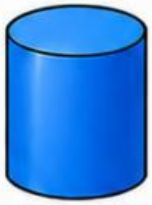 • • 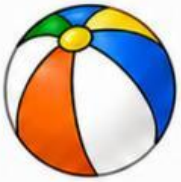

c. 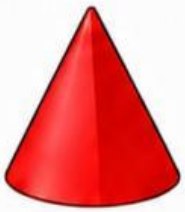 • • 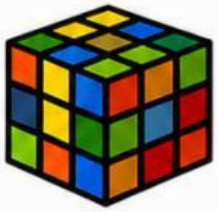

d. 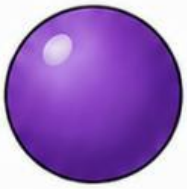 • • 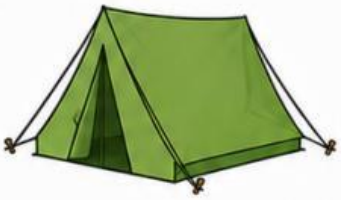

e. 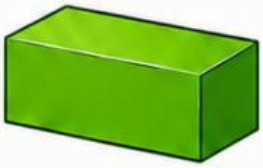 • • 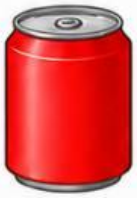

f. 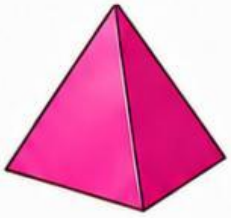 • • 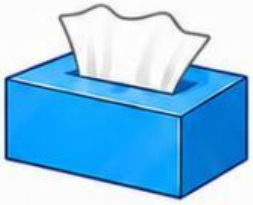

LIVEWORKSHEETS