¿Qué tipo de rectas son las marcadas en verde? Escribe perpendiculares, secantes o paralelas, según corresponda.

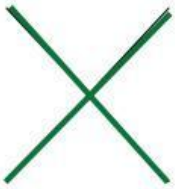

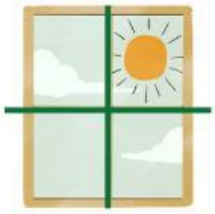

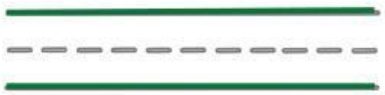

Coloca cada parte del ángulo en su lugar.

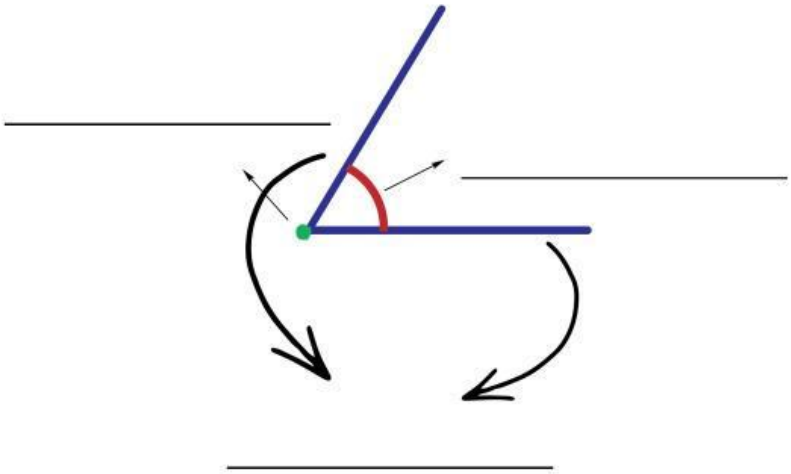

Lados

Vértice

Ángulo

Observa cuánto mide cada ángulo e indica si es recto, agudo u obtuso.

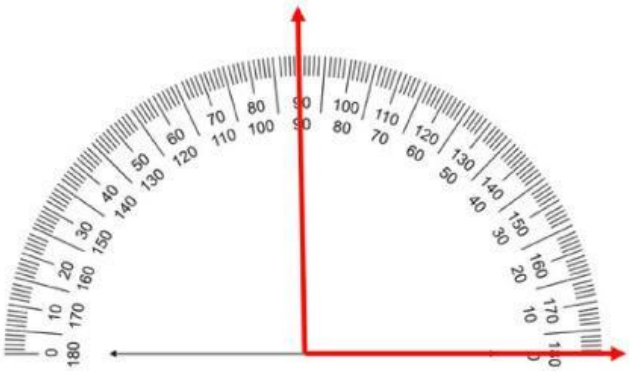

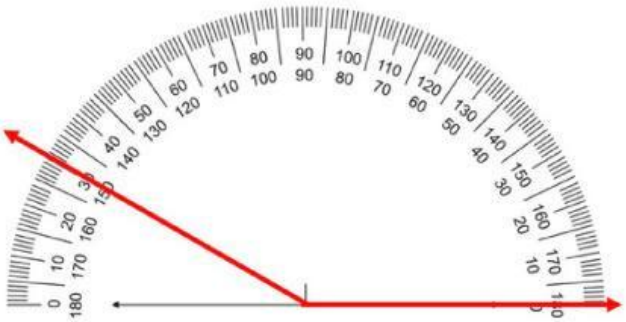

LIVEWORKSHEETS

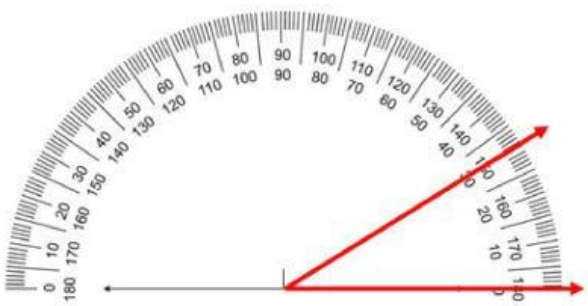

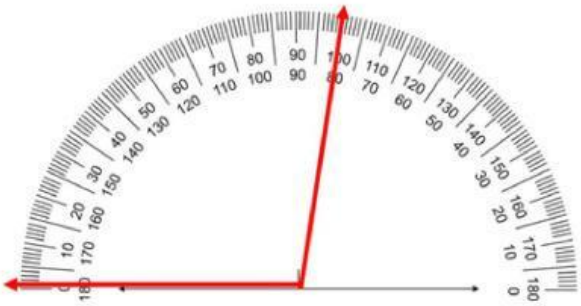

Señala las figuras que son simétricas.

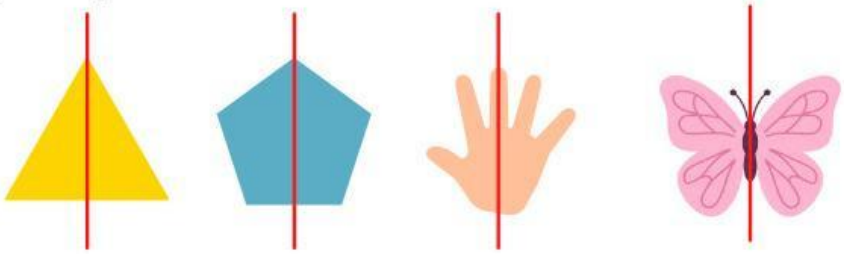

Marca los polígonos

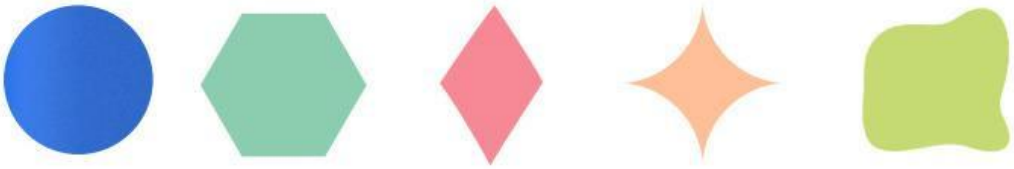

¿Cómo se llama cada polígono?

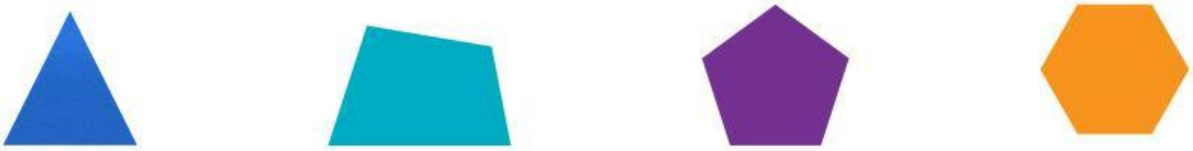

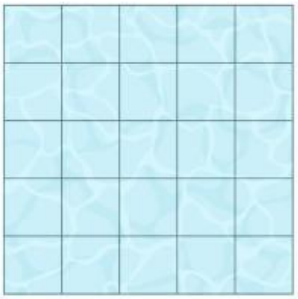

Vamos a poner una valla alrededor de la piscina. Calcula el perímetro y el área de la piscina. Ten en cuenta que cada lado de la piscina mide 5 metros.

- **Perímetro:** _____ **metros.**
- **Área:** _____ **metros cuadrados.**

LIVEWORKSHEETS