REPASANDO EL CUERPO

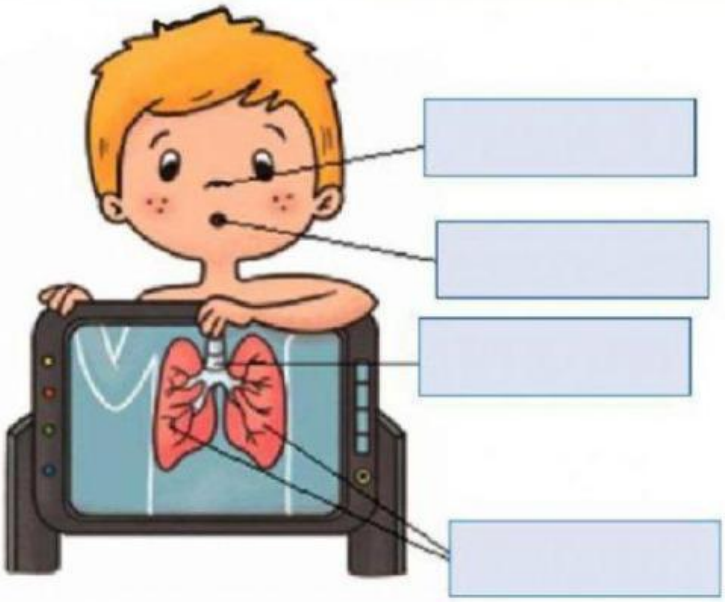

Arrastra las partes del aparato respiratorio a su lugar correspondiente:

Tráquea	Boca	Pulmones	Nariz

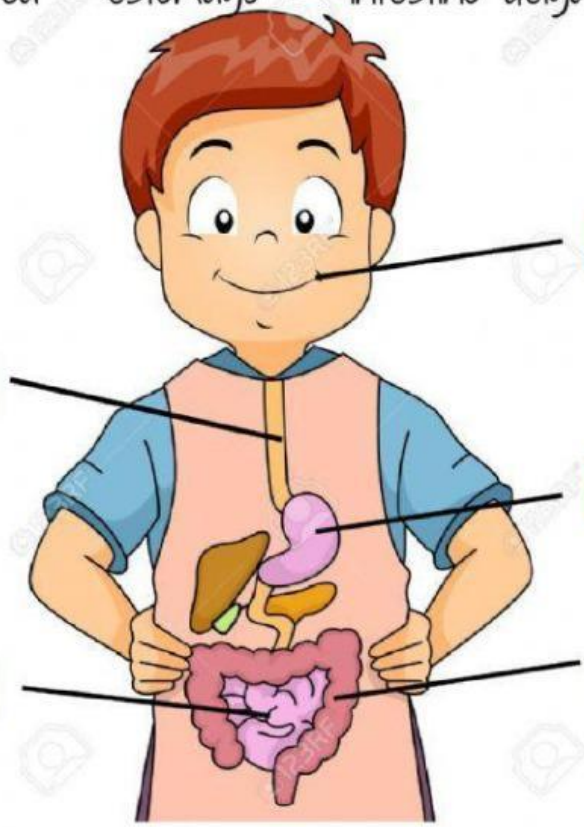

Escribe las siguientes partes del aparato digestivo donde corresponda

:

intestino grueso - boca - estómago - intestino delgado - esófago :

LIVEWORKSHEETS

Une con flechas los nombres de los siguientes órganos:

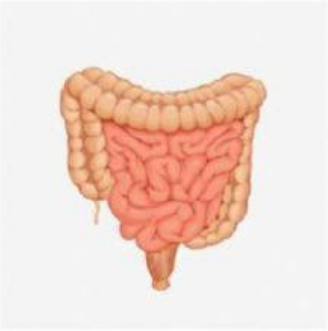

cerebro

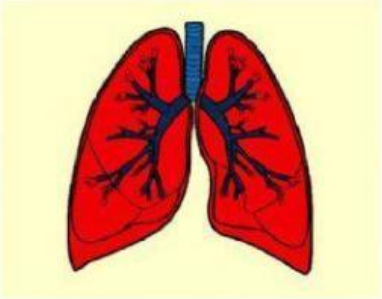

estómago

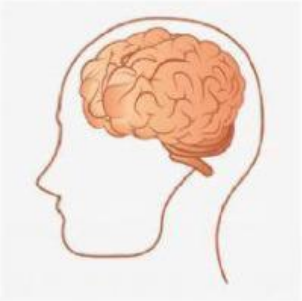

pulmones

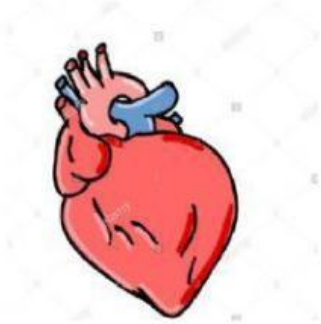

intestinos

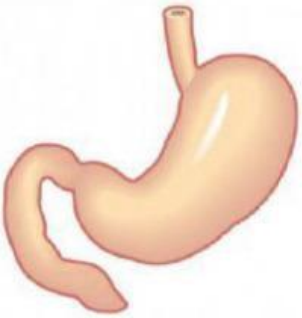

corazón

LIVEWORKSHEETS