LKPD

Lembar Kerja Peserta Didik

Materi Mengenal Unsur Bangun Datar

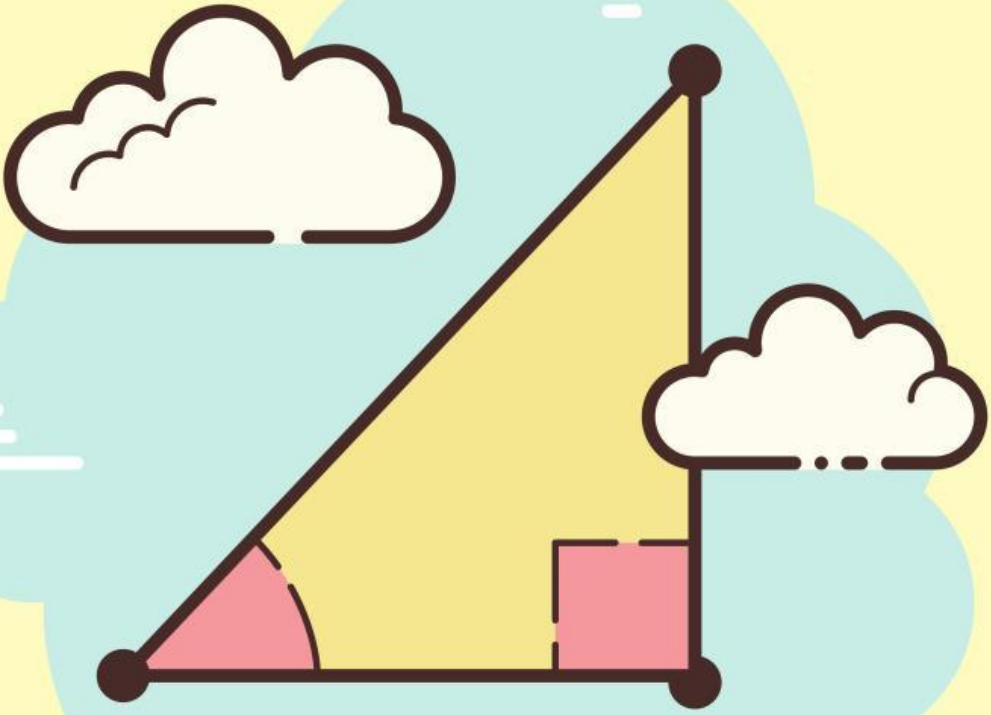

Kelas	Nama

LIVEWORKSHEETS

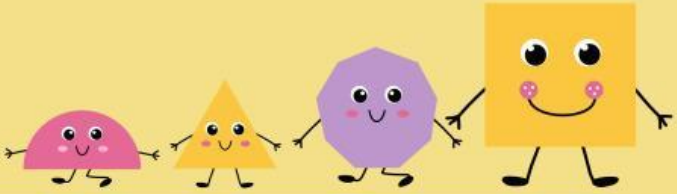

Mengenal Bangun Datar

Tulislah nama bangun datar sesuai gambar di bawa ini!

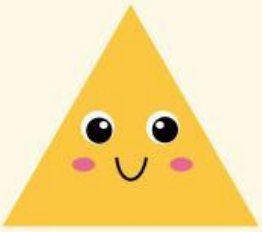

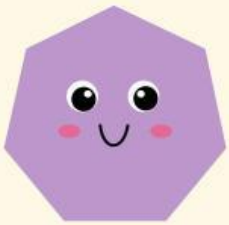

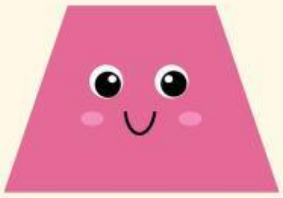

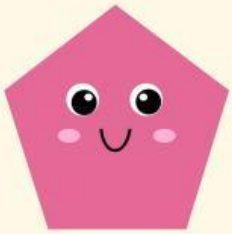

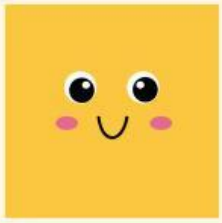

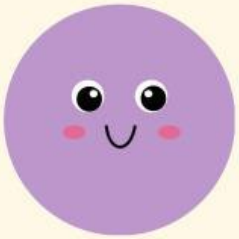

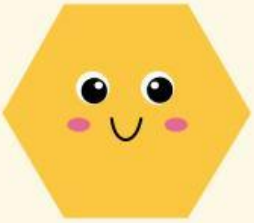

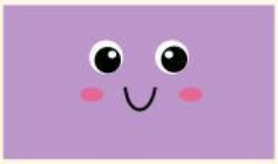

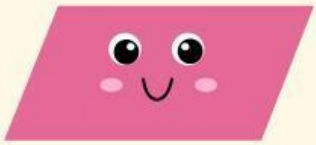

LIVEWORKSHEETS

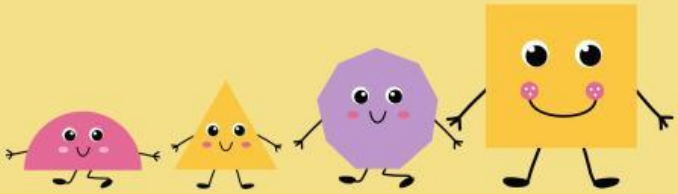

Mencocokkan Bentuk

Tariklah garis gambar bangun datar yang memilik bentuk sama

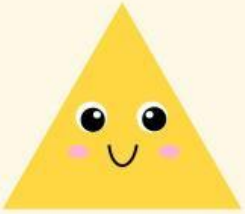

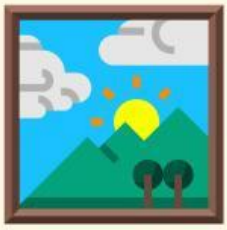

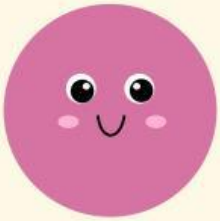

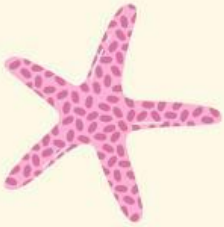

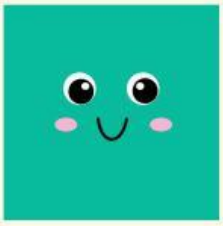

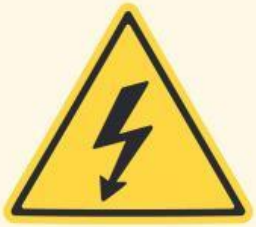

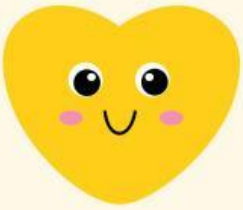

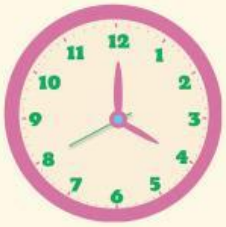

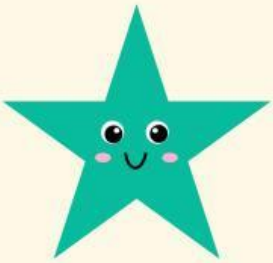

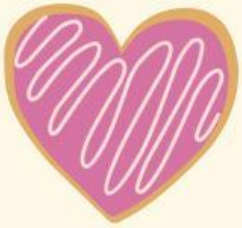

LIVEWORKSHEETS

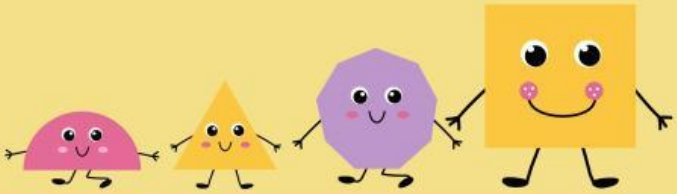

Menghitung Bangun Datar

Hitungnlah jumlah bangun datar sesuai bentuknya!

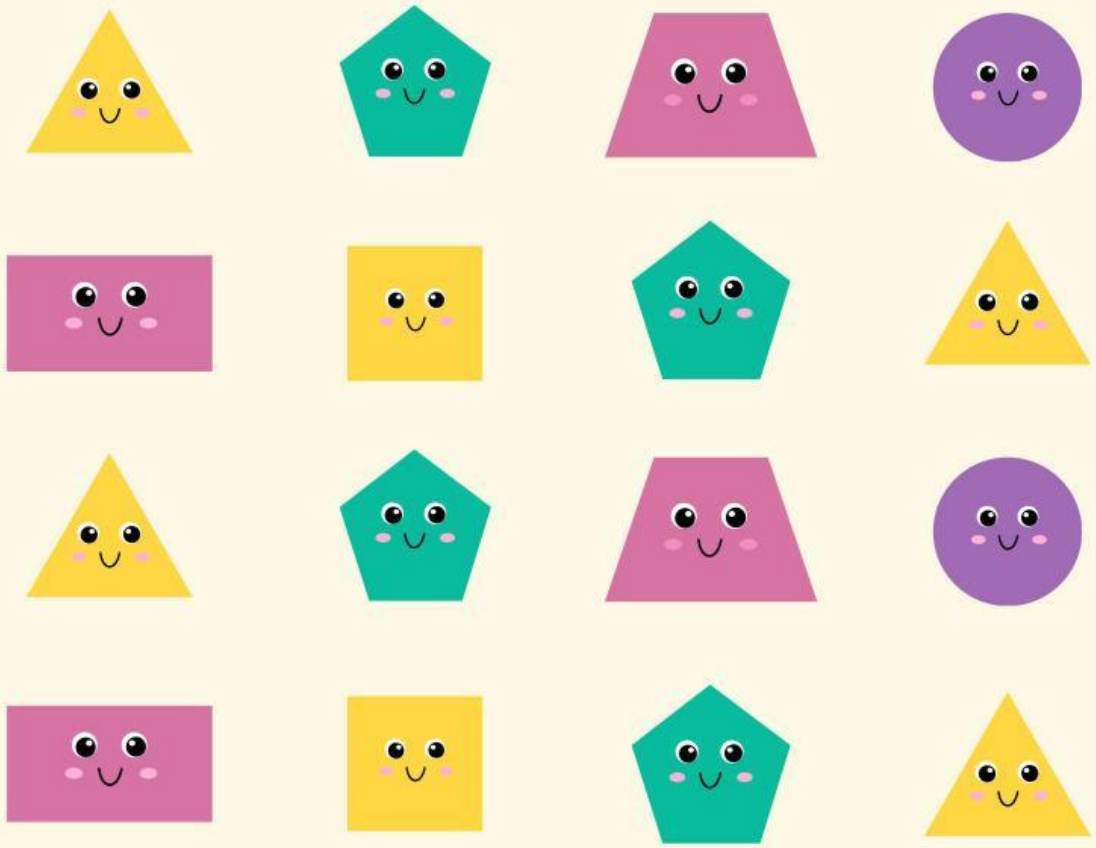

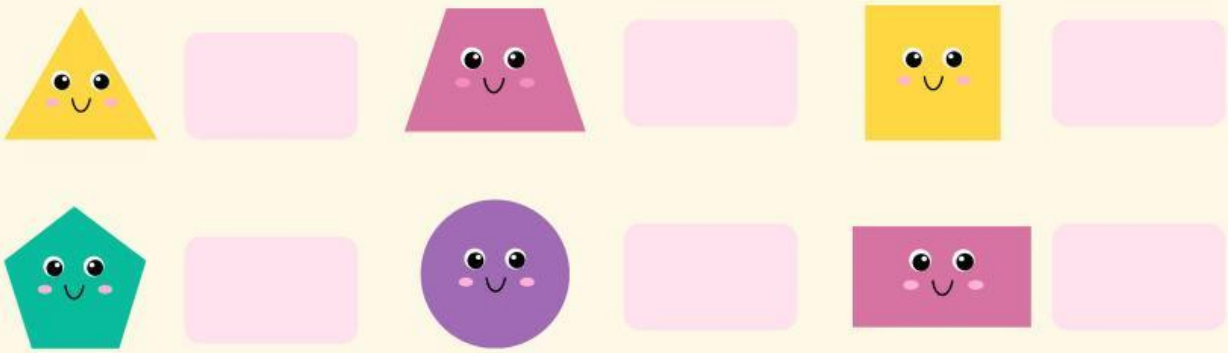

LIVEWORKSHEETS

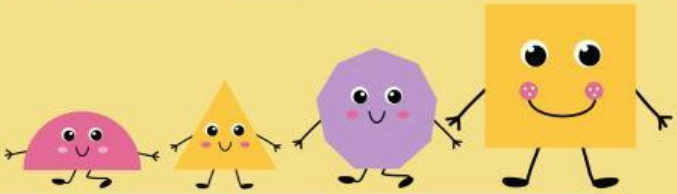

Menempel gambar

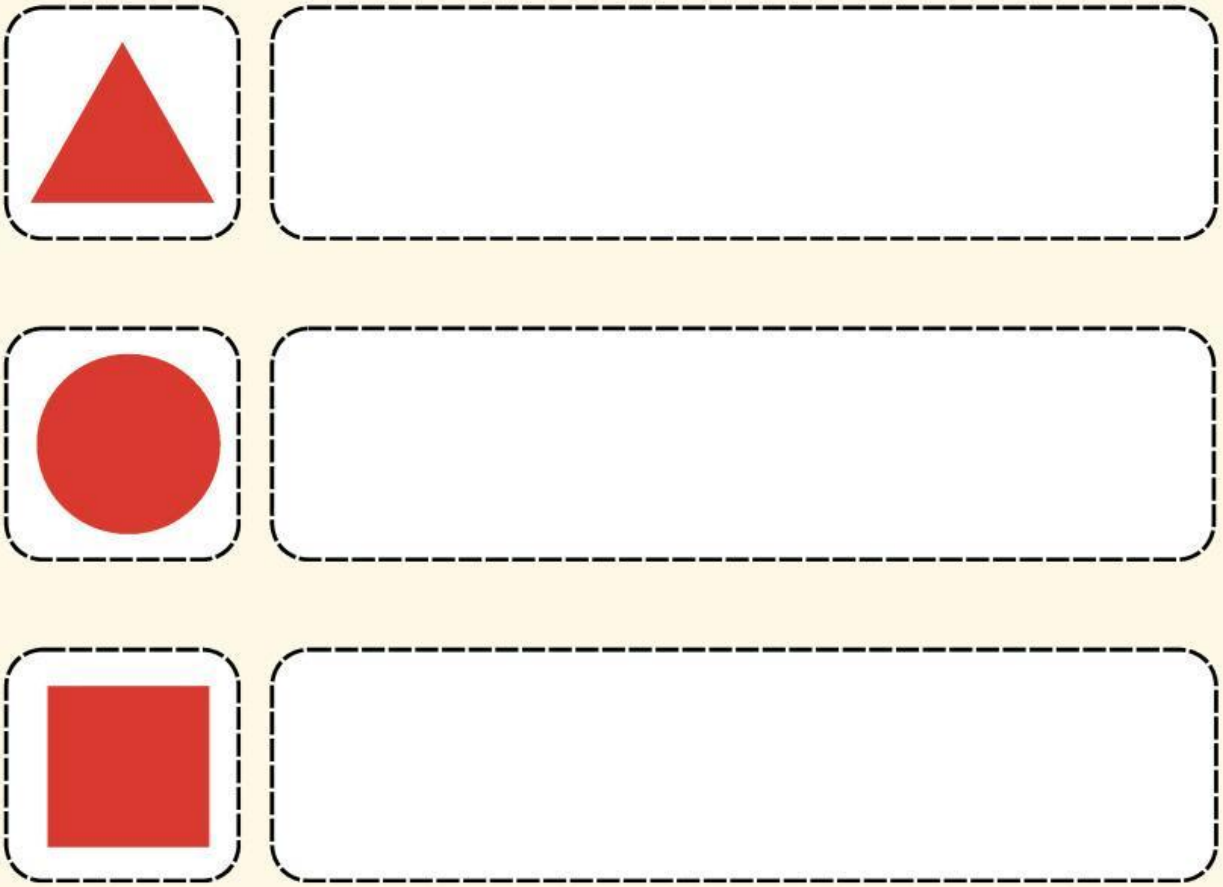

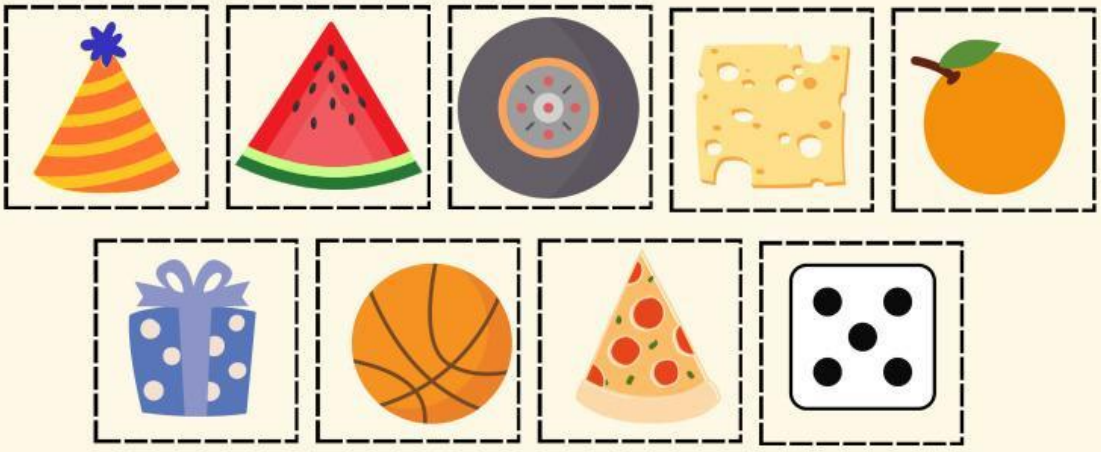

Tempel gambar di kotak yang sesuai dengan bentuknya!

LIVEWORKSHEETS