LKPD

Ilmu Pengetahuan Alam

Tema: Sistem Pencernaan Manusia

Nama: _____

Kelas: _____

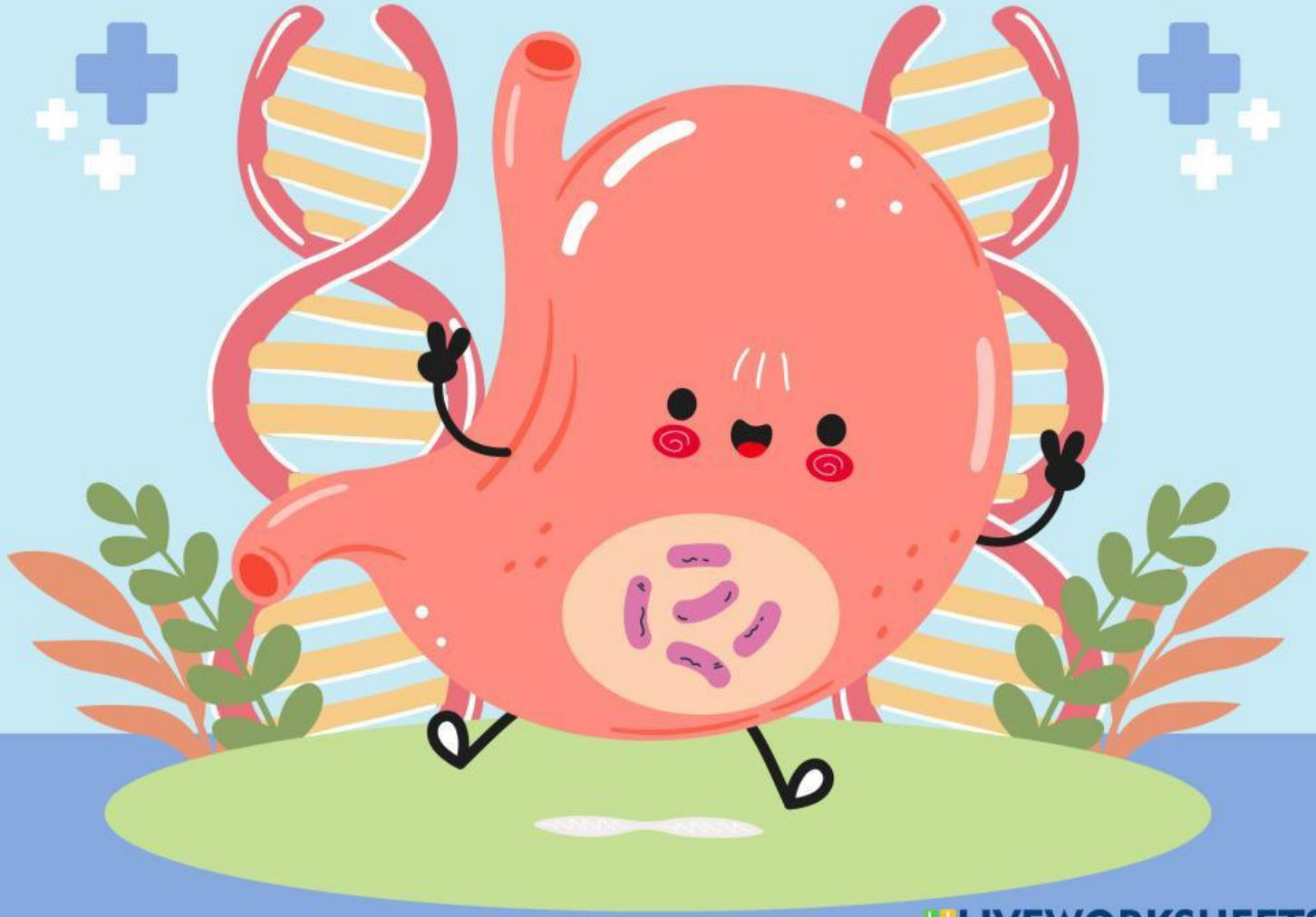

LIVEWORKSHEETS

Organ Pencernaan Manusia

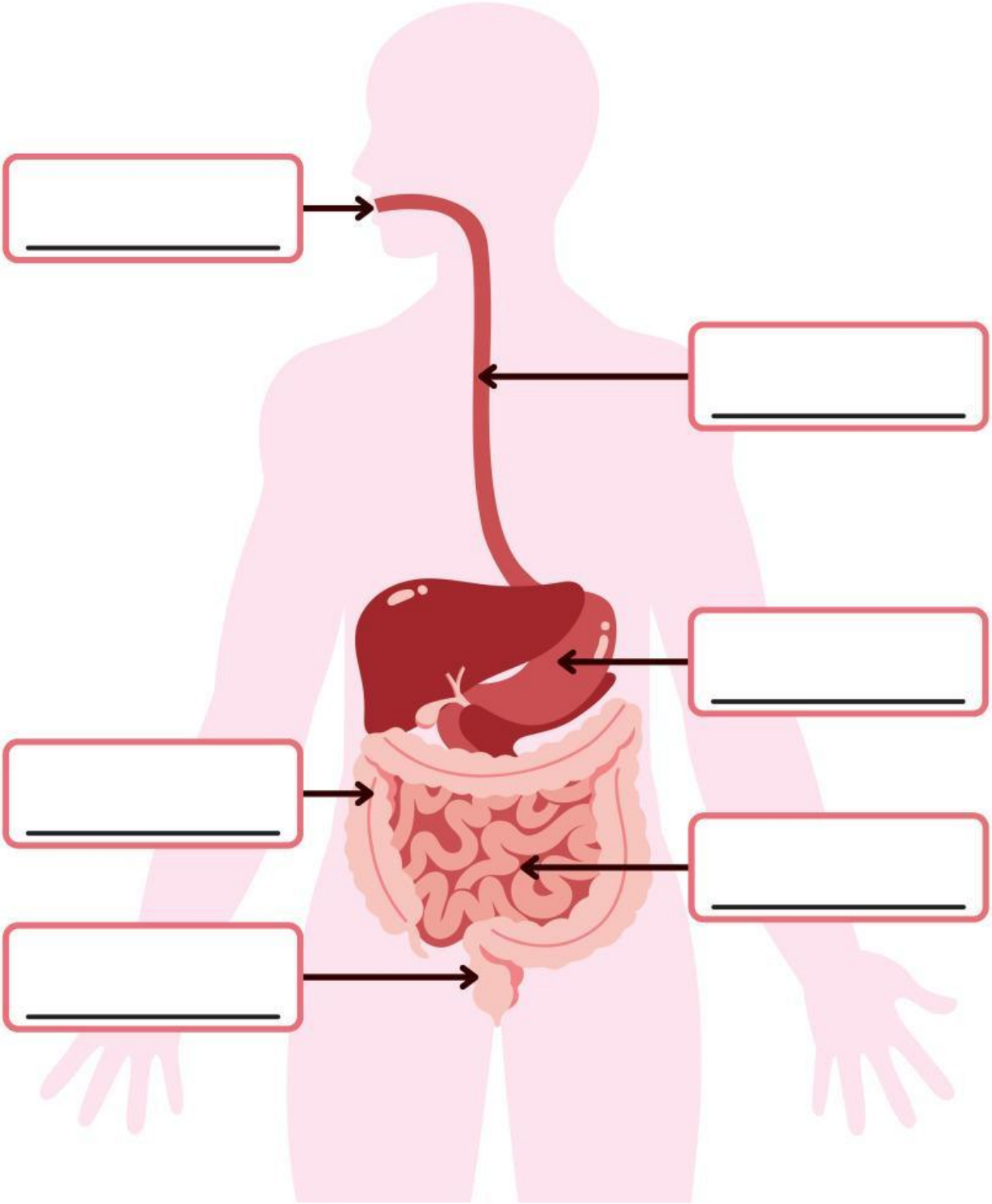

Hubungkan gambar dengan nama organ pencernaan yang sesuai.

LIVEWORKSHEETS

Proses Pencernaan

Perhatikan gambar, Tulislah nama organ pada tabel di bawah ini.

No.	Gambar	Nama Organ
1.	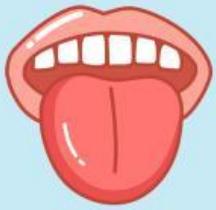	_____ _____
2.	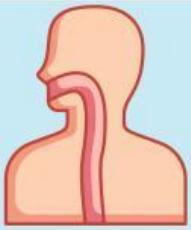	_____ _____ _____
3.	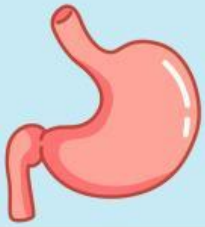	_____ _____ _____
4.	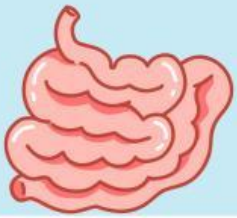	_____ _____ _____
5.	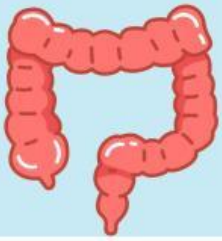	_____ _____ _____

LIVEWORKSHEETS

Proses Pencernaan

Perhatikan gambar, Tulislah fungsi pencernaan yang terjadi pada tabel di bawah ini.

No.	Gambar	Fungsi
1.	**Mulut**	_____ _____
2.	**Kerongkongan**	_____ _____ _____
3.	**Lambung**	_____ _____ _____
4.	**Usus Besar**	_____ _____ _____
5.	**Usus Halus**	_____ _____ _____

LIVEWORKSHEETS

Gangguan Organ Pencernaan

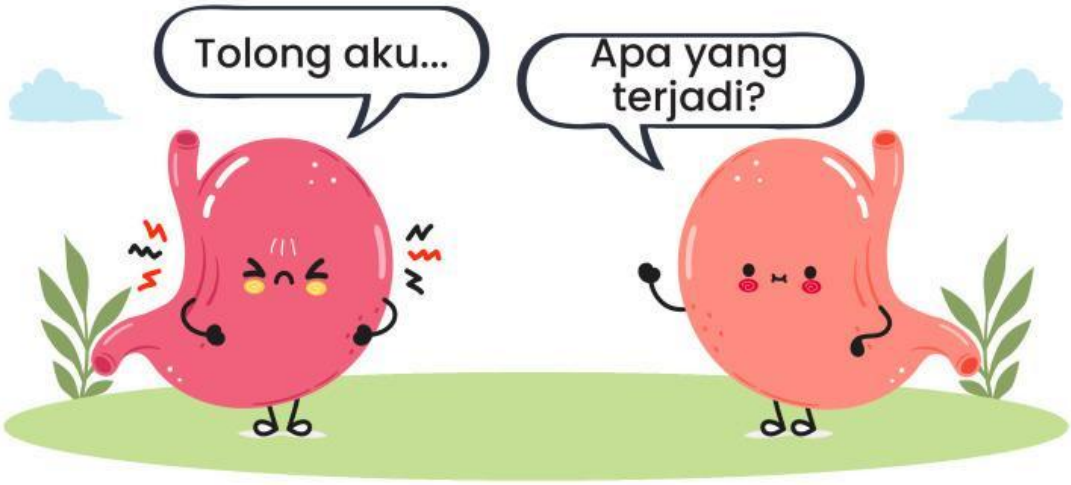

Jawablah pertanyaan di bawah ini.

Pertanyaan:

- Apa saja gangguan yang dapat terjadi pada sistem pencernaan manusia?

  Jawab: _____

- Apa penyebab terjadinya gangguan pada sistem pencernaan?

  Jawab: _____

- Bagaimana cara mencegah terjadinya gangguan pada sistem pencernaan?

  Jawab: _____

LIVEWORKSHEETS