Ácidos carboxílicos y
Grupos funcionales

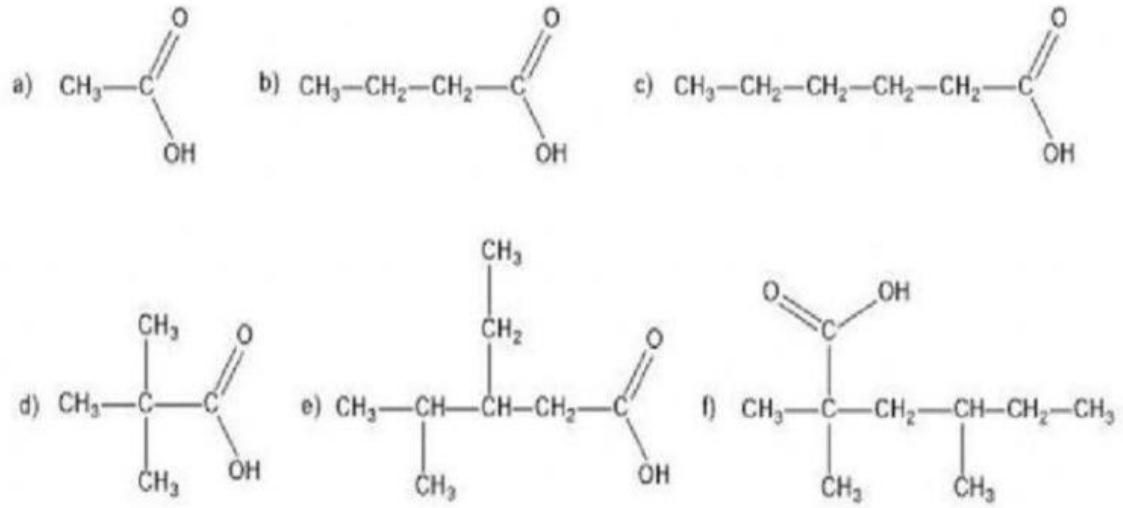

Escribe el nombre de los siguientes compuestos:

(recuerda escribir la palabra ácido, respeta la tilde y escribe bien las palabras)

Identifica a qué familia de compuestos pertenece cada una de las siguientes moléculas:

A	B	C	D
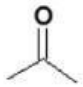	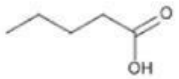	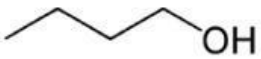	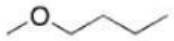
E	**F**	**G**	
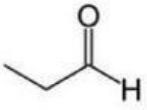	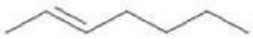	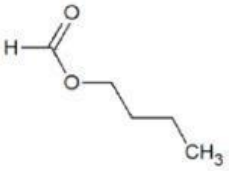	

A- **B-** **C-** **D-**

F- **G-**

LIVEWORKSHEETS