1.

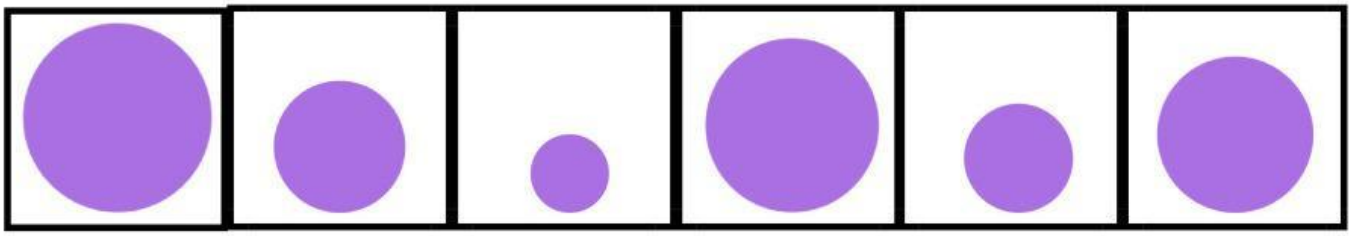

Ordena los círculos del más grande al más pequeño.

| | | | | | |
|---|---|---|---|---|---|
| | | | | | |
| 1 | 2 | 3 | 4 | 5 | 6 |

2.

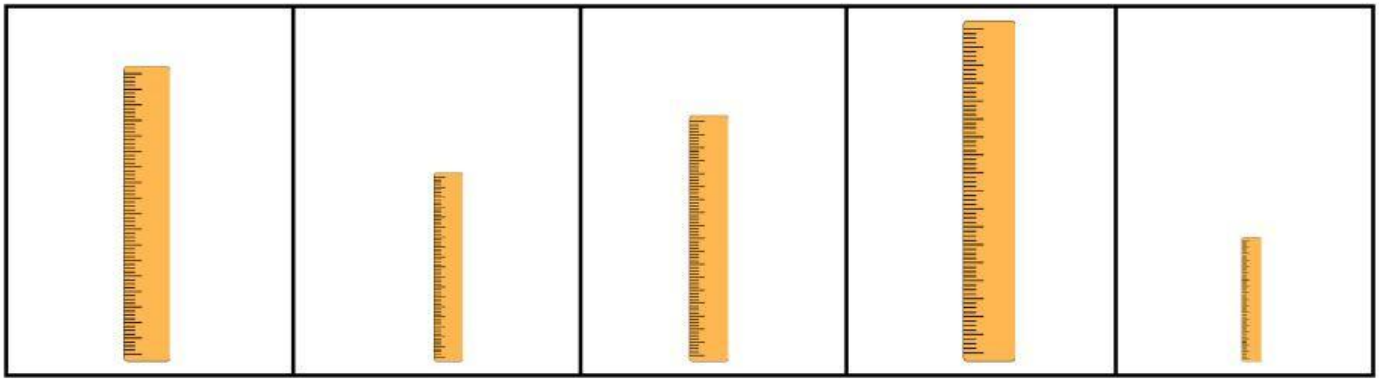

Ordena las reglas de la más larga a la más delgada.

| | | | | |
|---|---|---|---|---|
| | | | | |
| 1 | 2 | 3 | 4 | 5 |

LIVEWORKSHEETS

3.

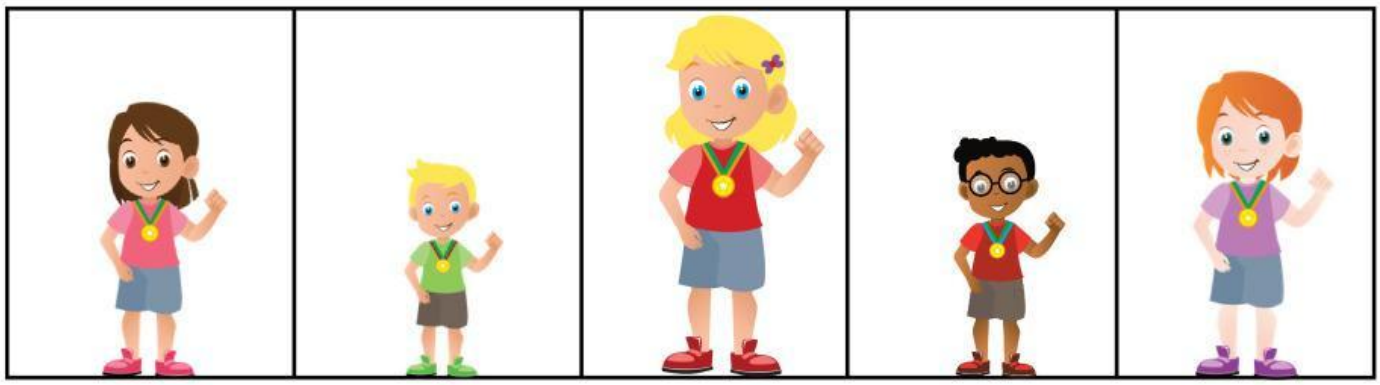

Ordena del más bajo al más alto.

| | | | | |
|---|---|---|---|---|
| | | | | |
| 1 | 2 | 3 | 4 | 5 |

4. Ordena los números de menor a mayor.

| | | | | | |
|---|---|---|---|---|---|
| 3 | 5 | 1 | 4 | 6 | 2 |
| | | | | | |
| 1 | 2 | 3 | 4 | 5 | 6 |

LIVEWORKSHEETS