Kelompok : _____ Kelas : _____

SIMBIOSIS

identifikasi dan uraikanlah jenis interaksi makhluk hidup dalam tabel berikut ini!

MAKHLUK HIDUP	JENIS INTERAKSI	DESKRIPSI
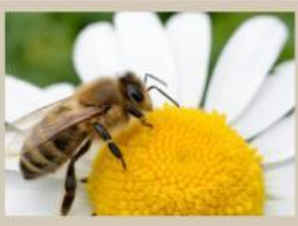		
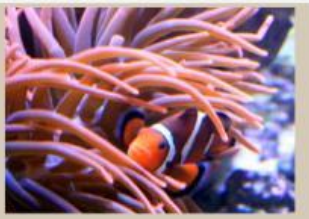		
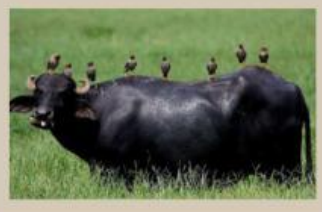		
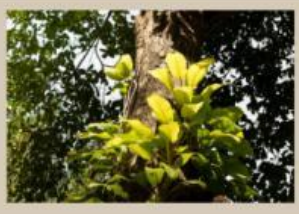		
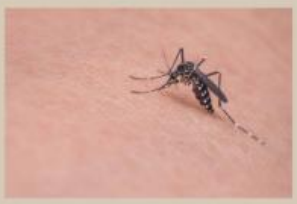		
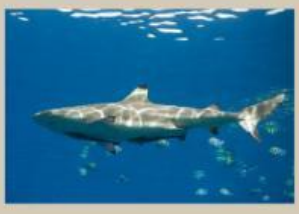		

LIVEWORKSHEETS