Las Máquinas

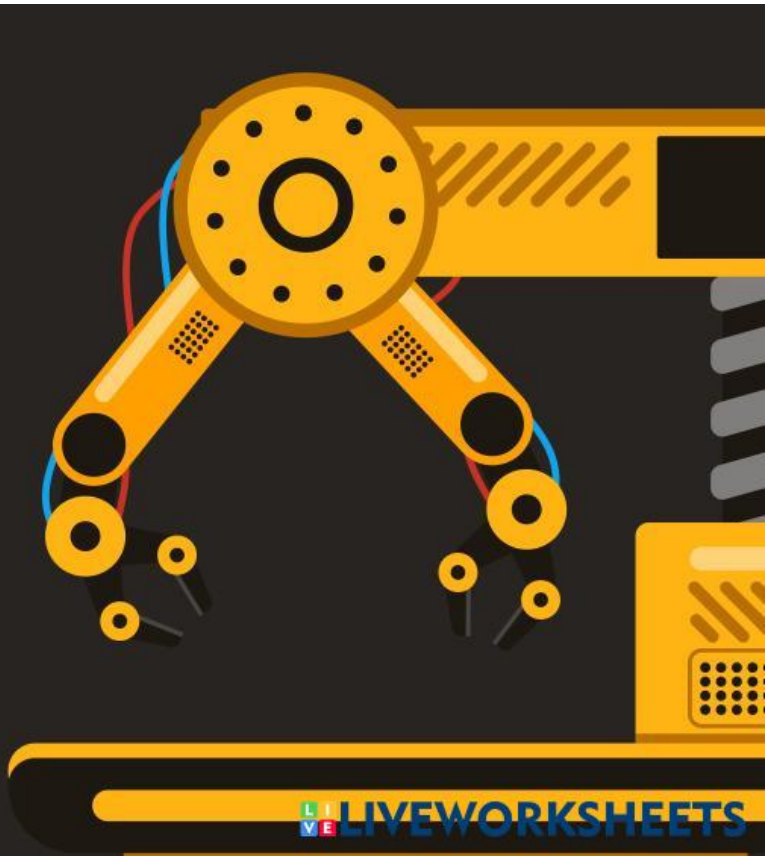

LIVEWORKSHEETS

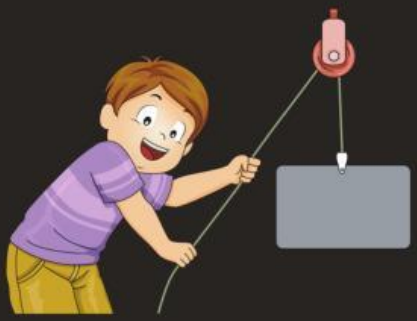

¿Cómo se llama esta máquina?

LIVEWORKSHEETS

¿Qué tipo de plano es este?

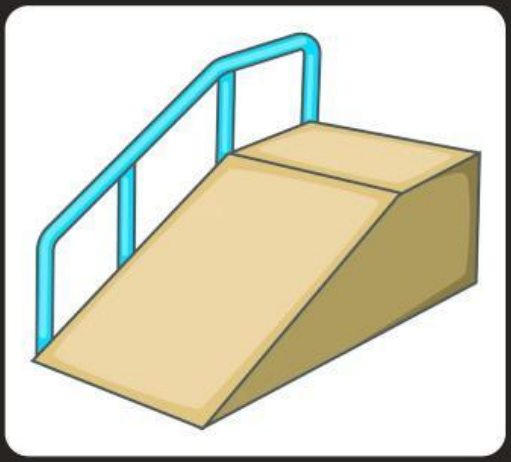

LIVEWORKSHEETS

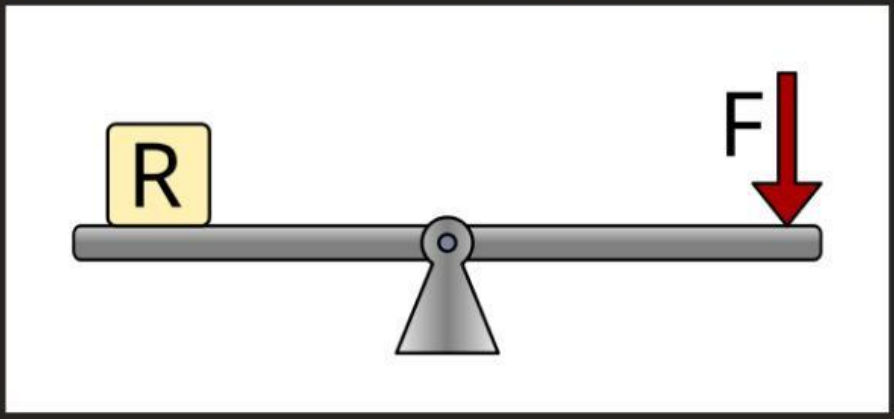

¿Qué nombre reciben la R y la F del dibujo?

LIVEWORKSHEETS

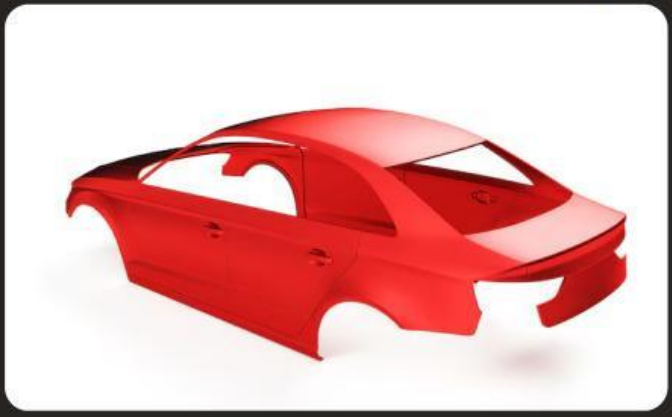

¿Cómo se llama esta de la máquina?

LIVEWORKSHEETS

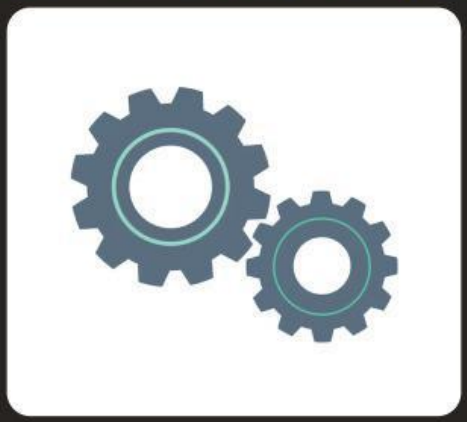

¿Cómo se llama este componente?

LIVEWORKSHEETS