Ruedas de locomotoras y de vagones

Vamos a arrastrar el número que está debajo del cuadro que indique la cantidad de ruedas:

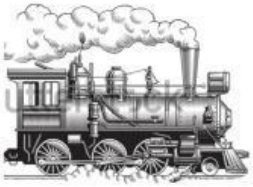	
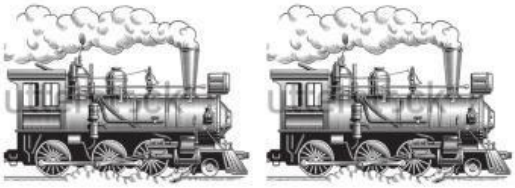	
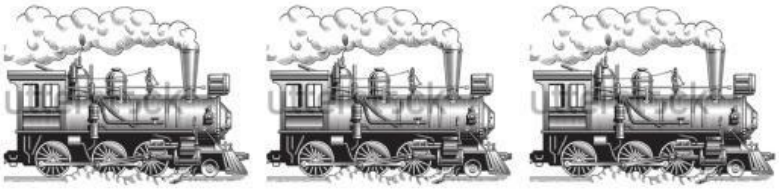	
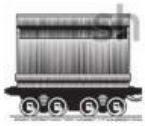	
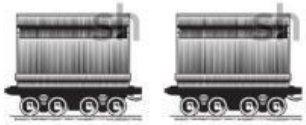	
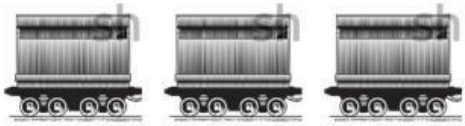	

9	3	8	12	6	4

LIVEWORKSHEETS